بسم الله الرحمن الرحیم

اَللّٰهُمَّ صَلِّ عَلىٰ مُحَمَّدٍ وَ آلِ مُحَمَّدٍ وَ عَجِّلْ فَرَجَهُمْ

دانش فنی پایه

رشتهٔ شبکه و نرم‌افزار رایانه

گروه برق و رایانه

شاخهٔ فنی و حرفه‌ای

پایهٔ دهم دورهٔ دوم متوسطه

وزارت آموزش و پرورش
سازمان پژوهش و برنامه‌ریزی آموزشی

نام کتاب: دانش فنی پایه (رشتهٔ شبکه و نرم‌افزار رایانه) ـ ۲۱۰۲۸۷

پدیدآورنده: سازمان پژوهش و برنامه‌ریزی آموزشی

مدیریت برنامه‌ریزی درسی و تألیف: دفتر تألیف کتاب‌های درسی فنی و حرفه‌ای وکاردانش

شناسه افزوده برنامه‌ریزی وتألیف: بتول حجتی، نگین رادمنش، صدیقه رسولی، شیرین شعبانی، زهرا عسگری رکن‌آبادی، حسین غفاریان، محمدرضا قشونی ، مهناز کارکن، محمدرضا یمقانی (اعضای شورای برنامه‌ریزی) پردیس پیرایش، شیوا داودزاده، حبیب رسا، سید رضا صادقی، عبدالله صارمی نائینی، محسن عبدالهی (اعضای گروه تألیف)

مدیریت آماده‌سازی هنری: ادارهٔ کلّ نظارت بر نشر و توزیع مواد آموزشی

شناسه افزوده آماده‌سازی: جواد صفری (مدیر هنری) ـ افسانه ابراهیمی(صفحه‌آرا) ـ فاطمه کارکن (طراح جلد) ـ فاطمه کارکن و محمدرضا محمدی (تصویرگران)ـ سید نیما پورحسینی (عکاس)

نشانی سازمان: تهران: خیابان ایرانشهر شمالی ـ ساختمان شمارهٔ ۴ آموزش و پرورش (شهیدموسوی)
تلفن: ۹ـ۸۸۸۳۱۱۶۱، دورنگار: ۸۸۳۰۹۲۶۶ ، کدپستی: ۱۵۸۴۷۴۷۳۵۹
وبگاه: www.chap.sch.ir و www.irtextbook.ir

ناشر : شرکت‌چاپ‌ونشرکتاب‌های‌درسی ایران: تهران‌ـکیلومتر ۱۷ جادهٔ مخصوص کرج‌ـ خیابان ۶۱ (داروپخش) تلفن :۵ ـ ۴۴۹۸۵۱۶۱، دورنگار: ۴۴۹۸۵۱۶۰، صندوق پستی: ۱۳۹ـ ۳۷۵۱۵

چاپخانه: شرکت چاپ و نشر کتاب های درسی ایران «سهامی خاص»

سال انتشار و نوبت چاپ: چاپ چهارم ۱۴۰۰

کلیه حقوق مادی و معنوی این کتاب متعلق به سازمان پژوهش و برنامه‌ریزی آموزشی وزارت آموزش و پرورش است و هرگونه استفاده از کتاب و اجزای آن به‌صورت چاپی و الکترونیکی و ارائه در پایگاه‌های مجازی، نمایش، اقتباس، تلخیص، تبدیل، ترجمه، عکس‌برداری، نقاشی، تهیه فیلم و تکثیر به هر شکل و نوع بدون کسب مجوز از این سازمان ممنوع است و متخلفان تحت پیگرد قانونی قرار می‌گیرند.

شابک ۰ـ ۳۰۶۱ـ ۰۵ ـ ۹۶۴ ـ ۹۷۸ **ISBN 978 – 964 – 05 – 3061–0**

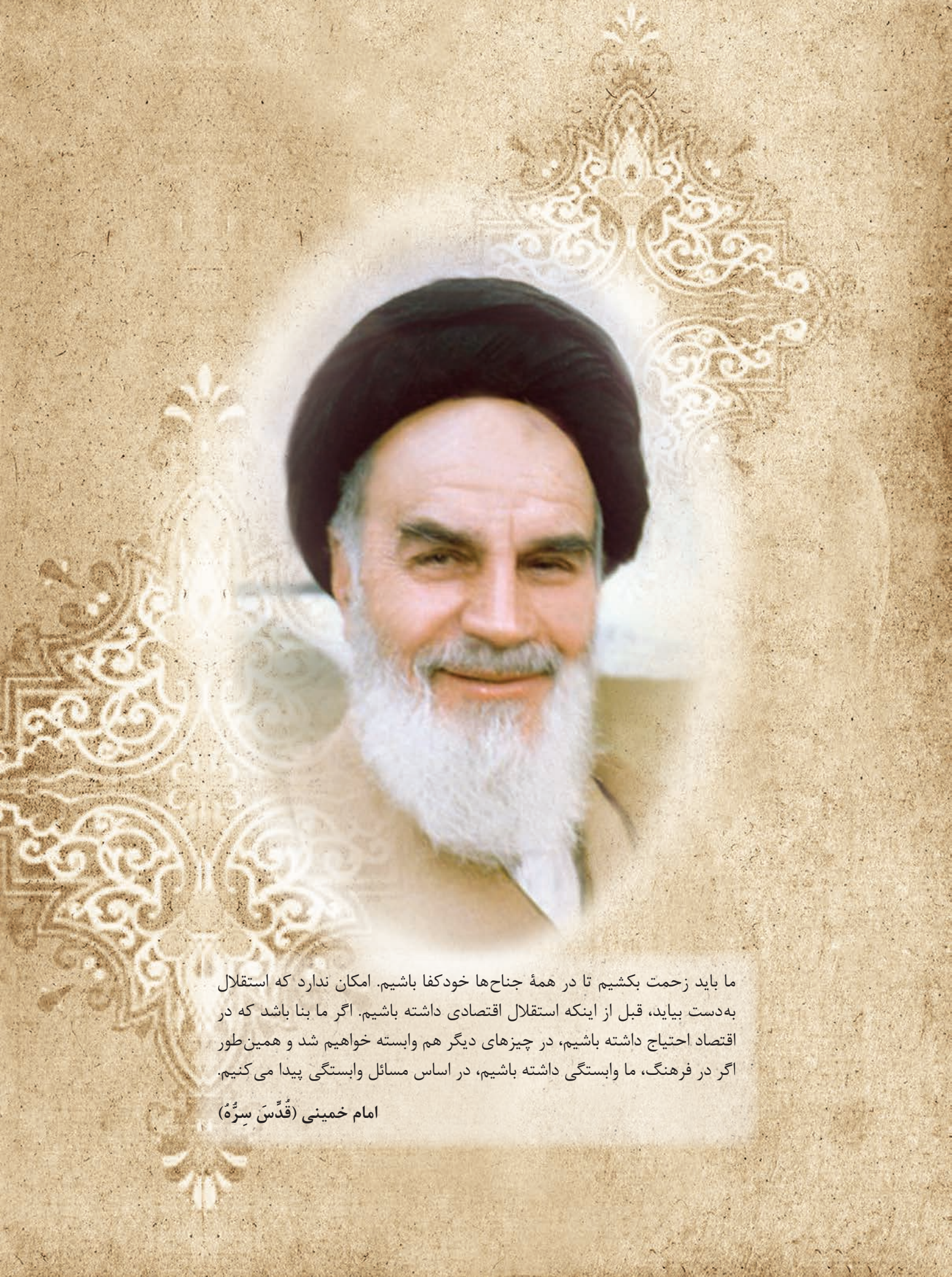

ما باید زحمت بکشیم تا در همهٔ جناح‌ها خودکفا باشیم. امکان ندارد که استقلال به‌دست بیاید، قبل از اینکه استقلال اقتصادی داشته باشیم. اگر ما بنا باشد که در اقتصاد احتیاج داشته باشیم، در چیزهای دیگر هم وابسته خواهیم شد و همین‌طور اگر در فرهنگ، ما وابستگی داشته باشیم، در اساس مسائل وابستگی پیدا می‌کنیم.

امام خمینی (قُدِّسَ سِرُّهُ)

فهرست

پودمان اول
کلیات ۱

پودمان دوم
حل مسئله (الگوریتم و فلوچارت) ۳۳

پودمان سوم
حل مسئله (تبدیل مبناها) ۶۱

پودمان چهارم
تجزیه و تحلیل سیستم‌های اطلاعاتی ۷۹

پودمان پنجم
فناوری‌های نوین ۱۰۱

منابع ۱۲۳

فهرست فیلم‌ها

پودمان اول
فیلم تاریخچه رایانه
پویانمایی دولت الکترونیک
فیلم فناوری‌های ابزار سیار

پودمان سوم
پویانمایی شمارش

پودمان چهارم
پویانمایی شیوه مصاحبه

پودمان پنجم
فیلم ربات نارگیل چین
فیلم الهام از آناتومی بدن کانگورو
فیلم ربات امدادگر
پویانمایی رایانش ابری
پویانمایی ارگونومی

سخنی با هنرآموزان گرامی

با توجه به آموزه‌های اسلامی، کار و اشتغال از ارزش تربیتی برخوردار است و انسان از طریق کار، نفس‌سرکش را رام کرده و شخصیت وجودی خویش را صیقل داده، هویت خویش را تثبیت کرده و زمینهٔ ارتقای وجودی خویش را مهیا و امکان کسب روزی حلال و پاسخگویی به نیازهای جامعه را فراهم می‌آورد. آموزش فناوری، کار و مهارت‌آموزی، باعث پیشرفت فردی، افزایش بهره‌وری، مشارکت در زندگی اجتماعی و اقتصادی، کاهش فقر، افزایش درآمد و توسعه‌یافتگی خواهد شد. برای رسیدن به این مهم، برنامه‌ریزی درسی حوزهٔ دنیای کار و دنیای آموزش بر مبنای نیازسنجی شغلی صورت گرفته است. درس‌های رشته‌های تحصیلی شاخهٔ فنی و حرفه‌ای شامل دروس آموزش عمومی، دروس شایستگی‌های غیرفنی و شایستگی‌های فنی مورد نیاز بازار کار است. دروس دانش فنی از دروس شایستگی‌های فنی است که برای هر رشته در دو مرحله طراحی شده است. درس دانش فنی‌پایه با هدف شناخت مفاهیم و کسب دانش فنی پایه در گروه و رشتهٔ تحصیلی است که هنرجویان در پایهٔ دهم و در آغاز ورود به رشتهٔ تحصیلی خود می‌بایست آن را آموزش ببینند و شایستگی‌های لازم را در ارتباط با دروس عملی و ادامهٔ تحصیل در رشتهٔ خود کسب نمایند. درس دانش‌فنی تخصصی که در پایهٔ دوازدهم طراحی شده است، شایستگی‌هایی را شامل می‌شود که موجب ارتقای دانش تخصصیِ حرفه‌ای شده و زمینه را برای ادامهٔ تحصیل و توسعهٔ حرفه‌ای هنرجویان در مقطع کاردانی پیوسته نیز فراهم می‌کند.

لازم به یادآوری است که کتاب دانش فنی‌پایه تئوری تفکیک شده دروس عملی کارگاه‌های ۸ ساعته نیست بلکه در راستای شایستگی‌ها و مشاغل تعریف شده برای هر رشته تدوین شده است. در ضمن، آموزش این کتاب نیاز به پیش‌نیاز خاصی ندارد و براساس آموزش‌های قبلی تا پایهٔ نهم به رشته تحریر درآمده است. محتوای آموزشی کتاب دانش‌فنی‌پایه، آموزش‌های کارگاهی را عمق می‌بخشد و نیازهای هنرجویان را در راستای محتوای دانش‌نظری تأمین می‌کند.

تدریس کتاب در کلاس درس به‌صورت تعاملی و با محوریت هنرآموز و هنرجوی فعال صورت می‌گیرد.

دفتر تألیف کتاب‌های درسی فنی و حرفه‌ای و کاردانش

سخنی با هنرجویان عزیز

درس دانش‌فنی‌پایه با هدف شناخت مفاهیم، کسب دانشِ‌فنی‌پایه در گروه برق و رایانه و رشتهٔ تحصیلی شبکه و نرم‌افزار رایانه برای شما هنرجویان عزیز طراحی و کتاب آن تألیف شده است.
در تدوین درس دانش‌فنی‌پایه، موضوعاتی مانند تاریخچهٔ رشته، محتوا جهت ایجادانگیزش، مشاغل و هدف رشتهٔ تحصیلی، نقش رشتهٔ شما در توسعهٔ کشور، مثال‌هایی از نوآوری، خلاقیت و الهام از طبیعت، اصول، مفاهیم، قوانین، نظریه، فناوری، علائم، تعاریف کمیت‌ها، واحدها و یکاها، فرمول‌های فنی، تعریف دستگاه‌ها و وسایل کار، مصادیقی از ارتباط مؤثر فنی و مستندسازی، زبان‌فنی، ایمنی و بهداشت فردی و جمعی، پیشگیری از حوادث احتمالی شغلی و نمونه‌هایی از مهارت حل مسئله در بستر گروه تحصیلی و برای رشتهٔ تحصیلی در نظر گرفته شده است.
می‌توانید در هنگام ارزشیابی این درس، از کتاب همراه هنرجوی خود استفاده نمایید.
توصیه می‌شود در یادگیری این درس به دلیل کاربرد زیاد آن در درس‌های دیگر رشته، کوشش لازم را داشته باشید.

دفتر تألیف کتاب‌های درسی فنی وحرفه‌ای و کاردانش

پودمان اول

کلیات

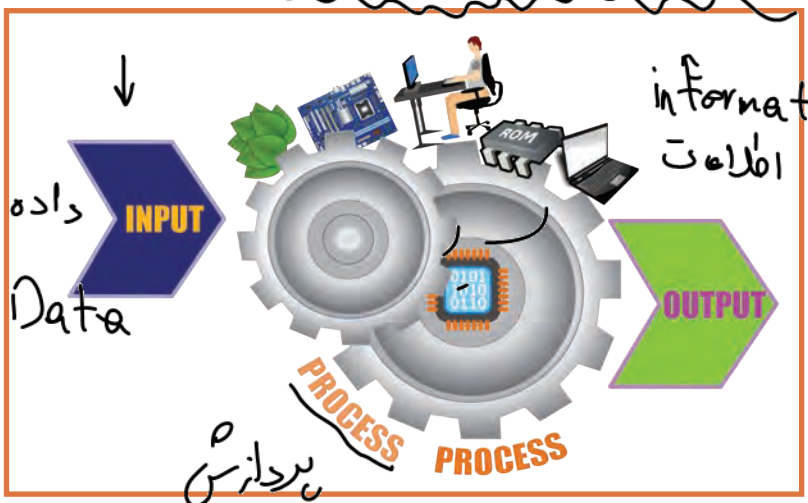

۱- ورودی
۲- پردازش
۳- خروجی - هدف

محاسبات

۲+۲=۴

ورودی
هدف

۱- داده: ورودی‌های خام اولیه
۲- اطلاعات: داده پردازش شده

قرن حاضر به شدت زیرسایهٔ فناوری اطلاعات و ارتباطات و یافته‌های نوظهور آن است. افزایش روزافزون اطلاعات، نیاز به دسته‌بندی مناسب و بازیابی سریع و دقیق آن را اجتناب‌ناپذیر کرده است. مشاغل و کسب و کارهای مختلفی در حوزهٔ فناوری اطلاعات و ارتباطات پدید آمده و اقتصاد جهانی را تحت تأثیر قرار داده است. در این پودمان به برخی از وجوه این حوزه خواهیم پرداخت.

شایستگی‌هایی که در این پودمان کسب می‌کنید:

- تحلیل ضرورت وجود رایانه
- تحلیل مقدماتی اجزای یک رایانه

کلیات

امروزه رایانه در بیشتر جنبه‌های زندگی مانند آموزش، کاروکسب، سرگرمی، سفر و... نقش بسزایی دارد.امروزه برای انسان‌ها سرعت و کیفیت انجام کارها اولویت دارد و سبب شده است که استفاده از رایانه‌ها اجتناب‌ناپذیر باشد.

فعالیت کلاسی

در جدول زیر بنویسید که در طول روز از رایانه چه استفاده‌هایی می‌کنید.

ردیف	شرح استفاده از رایانه
۱	
۲	
۳	

تعریف رایانه

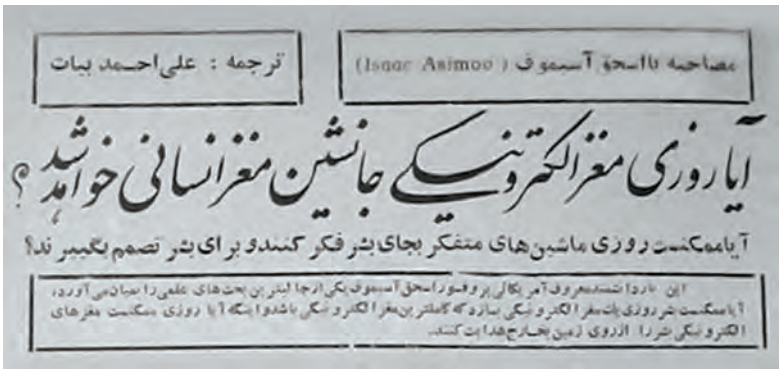

دانا یک مجله قدیمی را ورق می‌زد. نوشته‌های زیر توجهش را جلب کرد. او کنجکاو شد و متن زیر را به پدرش که مهندس الکترونیک است نشان داد. پدرش توضیح داد که قبل از ورود رایانه به ایران آن را به‌عنوان مغز الکترونیکی می‌شناختند.

مصاحبه با اسحق آسیموف (Isaac Asimov)

ترجمه : علی‌احمد بیات

آیا روزی مغز الکترونیکی جانشین مغز انسانی خواهد شد؟

آیا ممکنست روزی ماشین‌های متفکر بجای بشر فکر کنند و برای بشر تصمیم بگیرند؟

این بار دانشمند معروف آمریکائی پروفسور اسحق آسیموف یکی از جالبترین بحث‌های علمی را بمیان می‌آورد، آیا ممکنست بشر روزی یک مغز الکترونیکی بسازد که کاملترین مغز الکترونیکی باشد و اینکه آیا روزی ممکنست مغزهای الکترونیکی بشر را از روی زمین بخارج هدایت کنند.

نام کامپیوتر در ایران از سال ۱۳۴۱ استفاده می‌شد که از واژه لاتین Compute به معنی محاسبه‌کردن گرفته شده است. در دو دهه اخیر واژه رایانه جایگزین واژه کامپیوتر شده است.

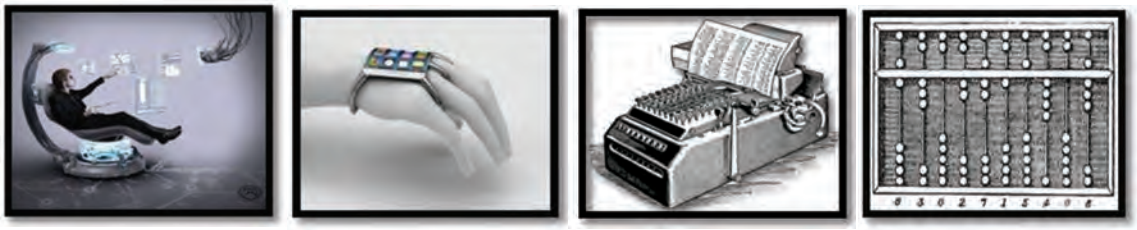

رایانه دستگاهی است که بر اساس مجموعه دستوراتی به نام برنامه کار می‌کند. برنامه داده‌ها را دریافت، ذخیره و دست‌کاری کرده، به اطلاعات قابل بهره‌برداری شامل اعداد، متن، تصویر، صدا، فیلم یا سیگنال‌های الکترونیکی تبدیل می‌کند.

شکل ۱ــ رایانه‌های قدیم و جدید

به‌طور کلی به هر نوع وسیله محاسباتی رایانه گفته می‌شود. چرتکه یکی از ساده‌ترین و اولین رایانه‌هاست.

تاریخچه رایانه

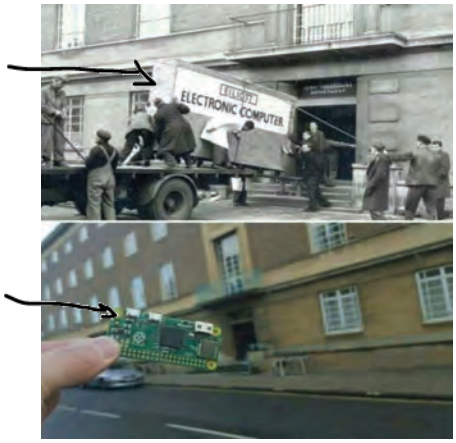

انسان‌های اولیه از انگشتان خود برای شمارش استفاده می‌کردند؛ نیاز انسان به شمارش، موجب شکل‌گیری محاسبه شد و به تدریج نقش آن اهمیت پیدا کرد. اولین وسیله‌ای که بشر در این زمینه از آن کمک گرفت چوب‌خط بود. در گذر زمان ابزارهای مشابهی از جمله چرتکه برای انجام محاسبات به‌کار گرفته شد. فقط ۶۰ سال فاصله زمانی بین دو تصویر شکل ۲ وجود دارد، ۶۰ سال بعد صنعت رایانه چگونه خواهد بود؟

شکل ۲ــ رایانه در گذر زمان

فیلم

فیلم «تاریخچه رایانه»

فعالیت کلاسی

پس از مشاهده فیلم، مزیت رایانه‌های امروزی نسبت به رایانه‌های نسل قبلی را بنویسید.

کاربردهای رایانه

دانا عضو انجمن تحقیق و پژوهش مدرسه است. گروه آنها می‌خواهد ایده‌ای برای ارائه در استارت آپ دانش‌آموزی طرح کند. با توجه به اینکه رشته آنها شبکه و نرم‌افزار رایانه است، مسئول پژوهش مدرسه از آنها خواست در رابطه با فناوری‌های نوین و کاربردهای رایانه تحقیق کنند.

کاربرد رایانه در حمل و نقل

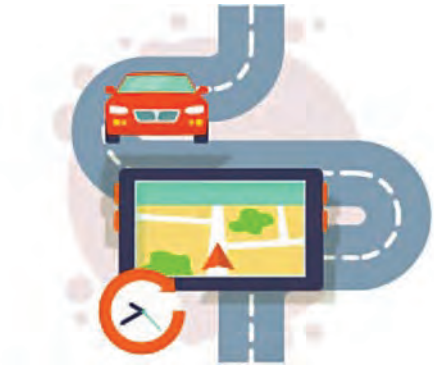

امروزه ارتباط با فواصل دور از طریق وسایلی مانند تلفن و اینترنت و به‌کارگیری سیستم‌های ماهواره‌ای بسیار آسان شده است ولی لزوم ارتباط‌های مستقیم از بین نرفته است. پیشرفت در تمامی سیستم‌های حمل‌ونقل اعم از جاده‌ای، راه‌آهن، دریایی، هوایی و دیگر وسایل حمل و نقل بر پایه استفاده مناسب از رایانه بوده است (شکل ۳).

شکل ۳ـ کاربرد رایانه در حمل و نقل جاده‌ای

فعالیت کلاسی

دانا و اعضای تیم تحقیقاتی می‌خواهند برای کسب اطلاعات تخصصی با یکی از اساتید دانشگاه جلسه‌ای داشته باشند. یکی از اعضای تیم پیشنهاد می‌دهد که با استفاده از یک نرم‌افزار تلفن همراه، تاکسی بگیرند. به نظر شما این پیشنهاد چه فایده‌ای دارد؟ آیا در شهر شما تاکسی اینترنتی فعال است؟

کاربرد رایانه در آموزش

استاد دانشگاه چند لوح فشرده و نشانی چند تارنمای آموزشی را به این تیم پژوهشی داد تا مطالب آن را ببینند. دانا پیشنهاد داد که با توجه به هزینه‌های زمانی و مالی ملاقات حضوری برای جلسات بعدی از طریق ویدیو کنفرانس و یا شبکه‌های اجتماعی با استاد در تماس باشند.

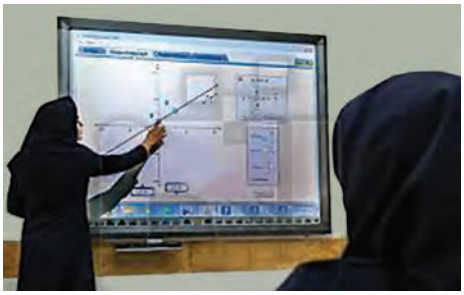

یکی از کاربردهای مهم رایانه به‌کارگیری آن در آموزش است. در کشور ما نیز از روش‌های مختلف آموزش الکترونیکی (E-Learning)، در مدارس، دانشگاه‌ها، مراکز علمی و... استفاده می‌شود (شکل ۴). در تولید برنامه‌های آموزشی استفاده از محتواهای چندرسانه‌ای (Multi Media) شامل متن، صدا، تصویر، فیلم و پویانمایی امر آموزش را بهبود می‌بخشد.

شکل ۴ـ به‌کارگیری رایانه در آموزش

فعالیت کلاسی

در مدرسه یا منزل از رایانه جهت آموزش الکترونیکی چه استفاده‌هایی می‌کنید؟

کاربرد رایانه در شهر الکترونیک

کارت ملی هوشمند از جمله مدارک لازم برای ثبت‌نام در استارت‌آپ است. در نتیجه دانا برای دریافت آن به سامانه ثبت نام کارت ملی هوشمند مراجعه و مراحل ثبت نام را به‌صورت الکترونیکی دنبال کرد. این کار چه مزایایی نسبت به ثبت نام حضوری دارد؟

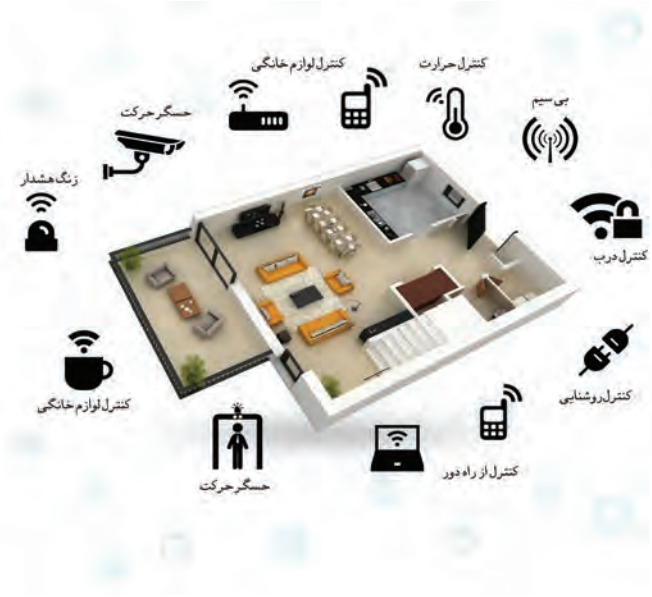

شهر الکترونیک شهری است که شهروندان می‌توانند خدمات شهری مورد نیاز خود را به‌صورت برخط (online) از سرویس‌های دولتی و سازمان‌های بخش خصوصی دریافت کنند. به این ترتیب دیگر نیازی به حرکت فیزیکی شهروندان برای دسترسی به خدمات دولت و نهادهای خصوصی نیست.

شکل ۵ــ خانه هوشمند

پژوهش

در مورد خانه‌های هوشمند (شکل ۵) و ارتباط آن با شهر الکترونیک تحقیق کنید و نتیجه را در کلاس ارائه دهید.

کاربرد رایانه در پزشکی

در یکی از لوح‌های فشرده، تصاویر زیر برای دانا جالب بود. تصاویر را برای دوستانش نیز فرستاد.

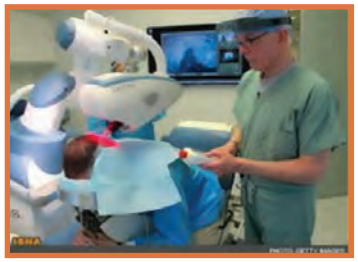

الف) جراحی از راه دور به کمک رایانه

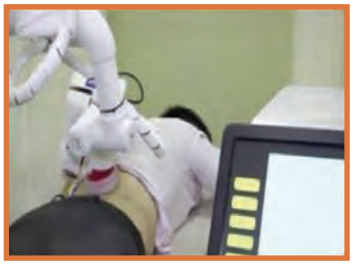

ب) استفاده از رایانه در مواقعی که تشعشعات برای انسان ضرر دارد.

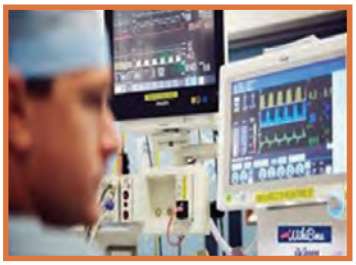

ج) نمایش علائم حیاتی بیمار به وسیلهٔ رایانه

شکل ۶ــ کاربرد رایانه در پزشکی

فعالیت کلاسی

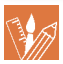

در زندگی روزمره از رایانه چه استفاده‌هایی می‌شود؟ جدول را تکمیل کنید.

حوزه کاربرد	عنوان کاربرد
	آزمون آنلاین ـ تارنمای مدرسه
	تاکسی اینترنتی
رسانه‌های جمعی	
	نرم‌افزار پردازش‌های آماری مسابقات مانند میزان دویدن ورزشکاران ـ تعیین فاصله نرم‌افزار تشخیص انگشت با توپ در مسابقات والیبال و نقطه فرود توپ در زمین
	نرم‌افزارهای گردشگری
تجارت	
	نسخه الکترونیک پزشک (e-prescribing)
	نسخه الکترونیکی
دولت	
پزشکی	

اثرات رایانه بر محیط زیست

«حرکت به سمت صنعتی شدن باید هوشمندانه باشد و گرنه ممکن است به محیط زیست آسیب برساند.»

این جمله‌ای بود که یکی از معلمان به دانا و گروهش گفت و آنها را به فکر فرو برد تا در این باره اطلاعات بیشتری کسب کنند.

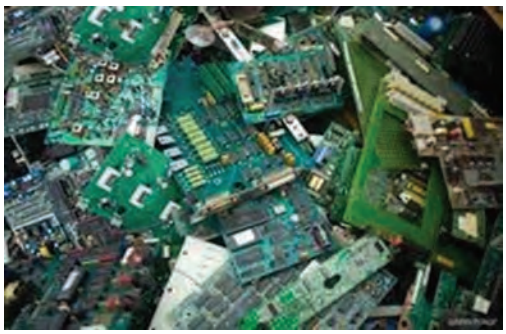

شکل ۷ـ زباله‌های الکترونیکی

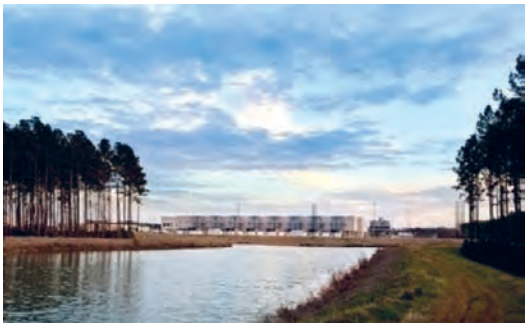

شکل ۸ـ Data centerهای گوگل روی یخ‌های قطبی فنلاند

زباله‌های الکترونیکی (E_Waste)، به دستگاه‌ها یا قطعات الکترونیکی غیرقابل استفاده، اطلاق می‌شود. برخی از آنها شامل مواد خطرناک مانند سرب و جیوه هستند (شکل ۷) و برای سلامت انسان و محیط زیست مضرند. این زباله‌ها بیشتر غیرقابل تجزیه بوده و در محیط‌زیست باقی می‌مانند. امروزه با گسترش استفاده از گوشی‌های هوشمند، رایانه و تبلت‌ها توجه به این آلاینده‌های زیست‌محیطی افزایش یافته است.

فیلم

پویانمایی «دولت الکترونیک»

کنجکاوی

استفاده از رایانه چه اثرات مثبتی بر محیط‌زیست دارد؟

در محیط‌های اداری و سازمان‌ها، استفاده از سیستم‌های نامه‌نگاری بدون کاغذ (Paperless) به عنوان روشی نوین، به جریان کار سرعت می‌بخشد و می‌توان یک نامه را حتی از یک شهر به شهر دیگر به سرعت ارسال کرد و علاوه بر کاهش هزینه‌ها و افزایش سرعت، از آلوده شدن محیط‌زیست نیز جلوگیری کرد.

رایانش سبز (Green Computing)

رایانش سبز یکی از راه‌های کاهش خطرات آلودگی زیستی صنایع است. رایانش سبز یعنی استفاده از رایانه و منابع آن به‌صورت سازگار با محیط‌زیست. به این معنی که هم در چرخه تولید، هم‌زمان استفاده و هم در برخورد با زباله‌های الکترونیکی تولید شده کمترین آلودگی زیست‌محیطی ایجاد شود. برای مثال دانشمندان قادر به ساخت ترانزیستوری از نانو الیاف سلولز شده‌اند که علاوه بر قیمت ارزان و قابل حمل بودن، به راحتی در طبیعت تجزیه شده و با محیط‌زیست سازگار است. نکته جالب اینکه با رها کردن ترانزیستور در محیط طبیعی، قارچ‌ها آن را تجزیه کرده و به کودهای امن و قابل استفاده تبدیل می‌کنند.

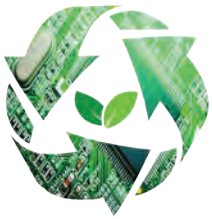

شکل ۹ـ رایانش سبز

در کشور ما نیز چند شرکت در زمینه بازیافت زباله‌های الکترونیکی فعالیت می‌کنند. نخستین کارخانه بازیافت الکترونیک کشور در مشهد زباله‌های الکترونیکی مانند تلفن همراه و رایانه‌های مستعمل را به پسماندی شامل طلا، مس، قلع و سرب تبدیل می‌کند و برای مصارف صنعتی به چرخه تولید باز می‌گرداند.

پژوهش

در رابطه با چند شرکت که محصولات قابل بازیافت تولید و عرضه می‌کنند، تحقیق کنید.

اجزای رایانه

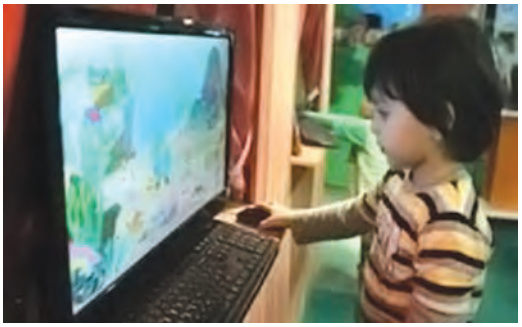

هر رایانه از دو جزء اصلی سخت‌افزار و نرم‌افزار تشکیل شده است و متناسب با کاربرد آن، از سخت‌افزارها و نرم‌افزارهای متفاوتی استفاده می‌کند.

سخت‌افزار: به مجموعه‌ای از اجزای فیزیکی شامل قطعات الکترونیکی و الکترومکانیکی گفته می‌شود که یک رایانه را می‌سازد.

نرم‌افزار: به مجموعه‌ای از برنامه‌ها و داده‌ها می‌گویند که تعیین می‌کنند رایانه چه عملی را انجام دهد.

hard ware

soft ware

سخت‌افزار

به هر قسمت رایانه که فیزیکی و قابل لمس باشد، سخت‌افزار گفته می‌شود.

الگوی ساخت تمام رایانه‌های امروزی معماری فون نویمان است[1].

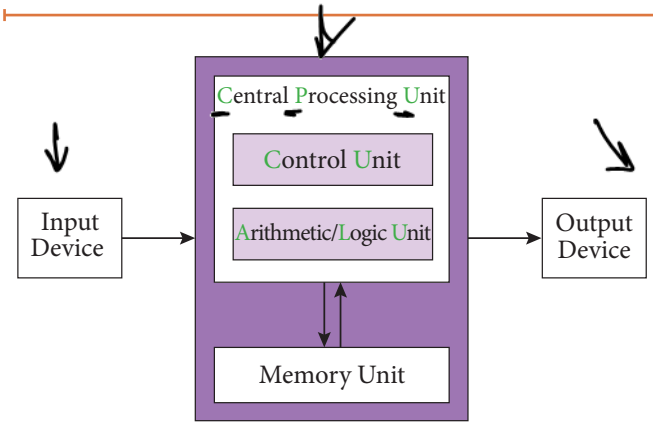

شکل ۱۰ـ معماری فون نویمان برای سخت‌افزار رایانه

سخت‌افزار رایانه شامل چهار واحد اصلی است: پردازش مرکزی ـ ورودی ـ خروجی ـ حافظه

۱ـ واحد پردازش مرکزی (Central Processing Unit)

ما انسان‌ها تقریباً همیشه در ذهن خود در حال پردازش هستیم. عمل پردازش به‌وسیله مغز انجام می‌شود. رایانه روی داده‌های ورودی پردازش انجام می‌دهد و آنها را به واحد خروجی ارسال کرده و واحد خروجی، آن را نمایش می‌دهد. مغز رایانه واحد پردازشگر مرکزی (CPU) نام دارد.

۱ـ این معماری برای اولین بار در سال ۱۹۴۵ در گزارشی به قلم ریاضی‌دان مجارستانی، جان فون نویمان توضیح داده شد.

فعالیت گروهی

هر یک از دستگاه‌های زیر یک نوع رایانه هستند. به کمک هم‌گروهی خود جدول را کامل کنید.

نام دستگاه	شرح پردازش (فعالیت)
ساعت مچی هوشمند	
تلفن همراه	
عینک گوگل	
شرکت سازنده	

سرعت

اندازه

هارد > Ram > Register

حافظه اصلی:
۲ Ram
Rom
۱ Register

حافظه جانبی:
هارد
فلش
CD

بخش‌های اصلی واحد پردازش مرکزی عبارت اند از:

- **واحد محاسبه و منطق (ALU)**: وظیفه تجزیه و تحلیل و اجرای دستورات را در CPU بر عهده دارد و عملیات ریاضی مانند جمع، تفریق و عملیات منطقی مانند اعمال مقایسه‌ای را انجام می‌دهد.
- **واحد کنترل**: بر عملکرد واحدهای رایانه نظارت می‌کند و عمل هماهنگی و هدایت واحدهای رایانه و کنترل جریان انتقال داده‌ها بین واحدهای رایانه را بر عهده دارد.
- **ثبات (Register)**: حافظه موقتی که داده‌های در حال پردازش (CPU) در آن قرار می‌گیرد. واحد محاسبه و منطق و کنترل با آن در ارتباط هستند.

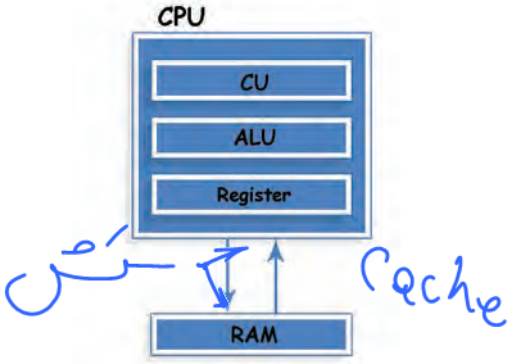

شکل ۱۱ــ بخش‌های اصلی واحد پردازش مرکزی

یادداشت

یکی از شاخص‌های تعیین سرعت رایانه، سرعت CPU است.

در معماری فون نویمان، CPU به‌صورت هم‌زمان یک کار را پردازش می‌کند (پردازش تک هسته‌ای). این معماری به‌تدریج گسترش پیدا کرد و تولیدکنندگان پردازنده به فکر ساخت CPUهایی افتادند که دارای چند قسمت پردازشی باشند تا هر کدام بتوانند نقش یک CPU مستقل را ایفا کرده و یک کار را پردازش کنند (پردازش چند هسته‌ای).

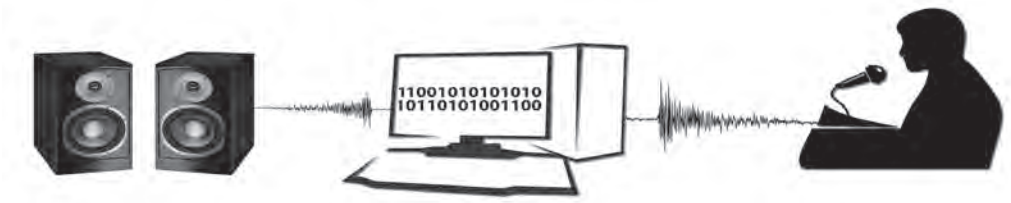

دانا قصد دارد گزارشی صوتی از تحقیقاتشان را ضبط کرده و برای استاد راهنما بفرستد. او با چه دستگاه‌هایی می‌تواند این کار را انجام دهد؟ اگر بخواهد پرونده صوتی را گوش کند، به چه امکاناتی نیاز دارد؟

۲ـ واحد ورودی

واحد ورودی به آن دسته از سخت‌افزار رایانه گفته می‌شود که وظیفهٔ انتقال داده را از سوی کاربر یا حسگر به رایانه دارند.

فعالیت گروهی

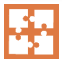

با هم‌گروهی خود نوع داده‌هایی را که هر یک از دستگاه‌های شکل ۱۲ دریافت می‌کنند مشخص کنید.

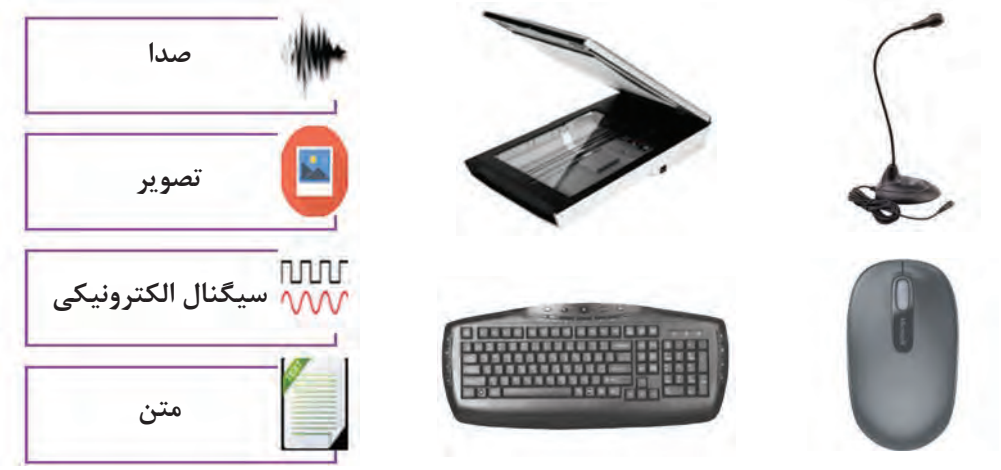

شکل ۱۲ـ دستگاه‌های ورودی

یادداشت

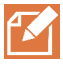

رایانه برای دریافت داده‌ها از واحد ورودی استفاده می‌کند. داده‌ها می‌توانند از نوع صدا، متن، تصویر و... باشند.

۳ـ واحد خروجی

واحد خروجی به آن دسته از سخت‌افزار رایانه گفته می‌شود که وظیفهٔ انتقال اطلاعات را از رایانه به کاربر یا هر دستگاه دیگری دارند.

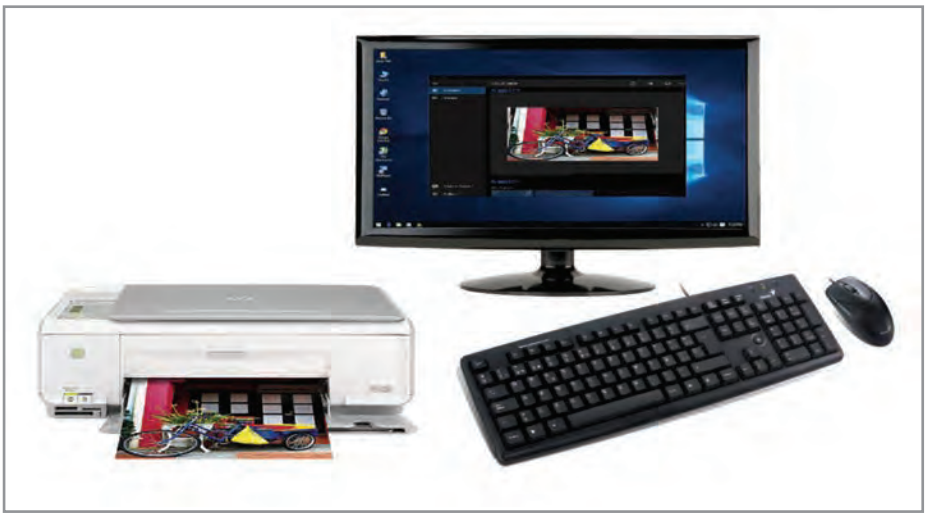

شکل ۱۳ـ چاپ خروجی رایانه روی کاغذ

فعالیت کلاسی

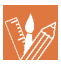

۱ در شکل ۱۳ چه دستگاه خروجی دیده می‌شود؟

۲ خروجی صفحه نمایش و خروجی چاپگر چه تفاوتی باهم دارند؟ منظور از soft copy و hard copy چیست؟

۳ چه دستگاه‌های ورودی یا خروجی دیگری می‌شناسید. کاربرد آنها را بنویسید.

۴ آیا دستگاهی را می‌شناسید که هم ورودی و هم خروجی باشد؟

نام دستگاه	ورودی/خروجی	کاربرد
رسام		
وب‌کم		
هدست		

درگاه (port)

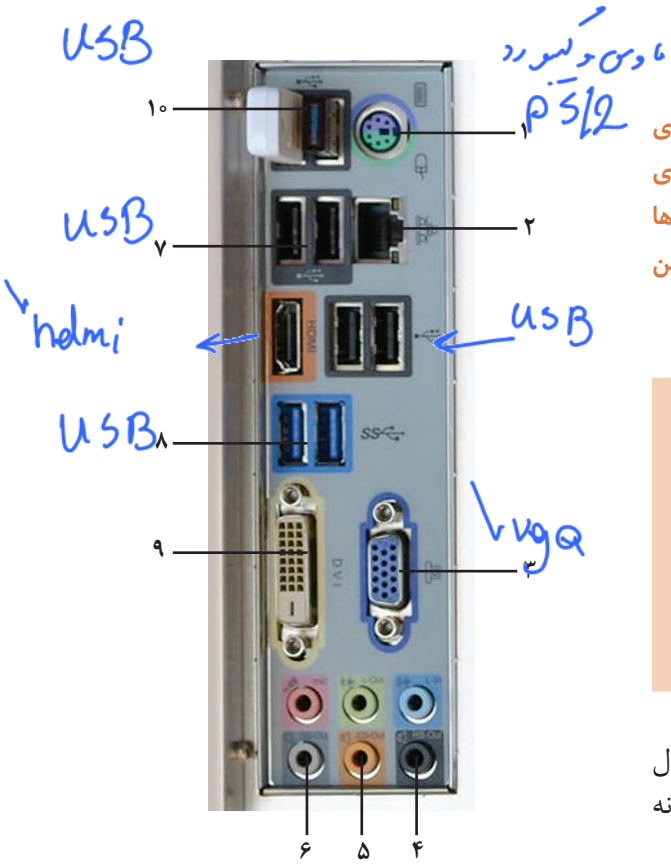

دانا برای راه‌اندازی رایانه جدیدی که دوستش خریداری کرده بود به منزل او رفت. کوشا تعدادی کابل و سیم‌های مختلف روی میز قرار داده بود. دانا برای اتصال کابل‌ها کوشا را این‌طور راهنمایی کرد: «به شکل کابل‌ها نگاه کن و آنها را پشت کیس و به درگاه متناظرش متصل کن.»

شکل ۱۴ــ درگاه‌های کیس

کنجکاوی

۱ کابل‌های متصل به کیس رایانه خود را بررسی کرده و انواع درگاه‌ها را شناسایی کنید و نام دستگاه‌هایی که به درگاه‌های شکل ۱۴ متصل می‌شوند را بنویسید.

۲ درگاه‌های یک رایانه قابل حمل را با یک رایانه رومیزی مقایسه کنید.

رایانه دارای مجموعه‌ای از درگاه‌ها (ports) برای اتصال رسانه‌های جداشدنی و دستگاه‌های خارجی به رایانه است.

فعالیت گروهی

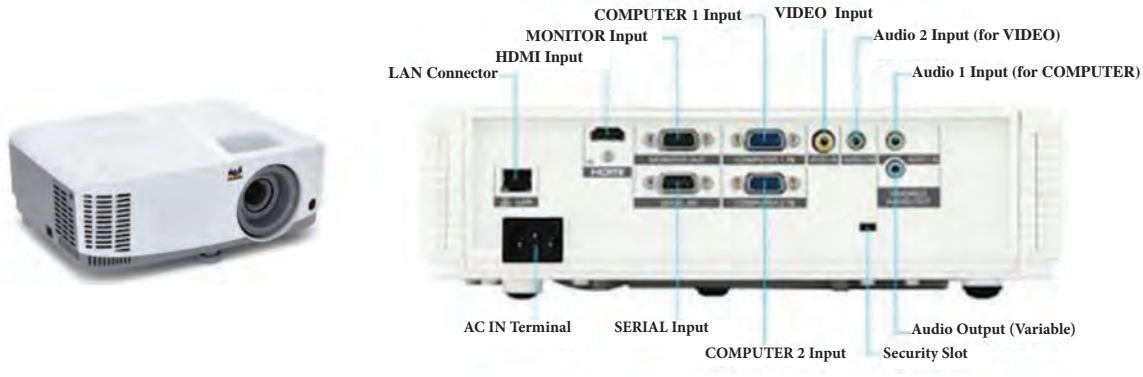

۱ انواع درگاه‌های ویدئو پروژکتور کلاس خود را به کمک هم‌گروهی خود شناسایی کرده و با تکمیل جدول کاربرد آنها را با هم مقایسه کنید.

۲ کدام درگاه برای اتصال رایانه کارگاه به ویدئو پروژکتور مناسب‌تر است؟ چرا؟

شکل ۱۵ــ درگاه‌های ویدئو پروژکتور

نام درگاه	ورودی/خروجی ـ نوع داده	ویژگی
HDMI	ورودی تصویر و صدا	اتصال به رایانه
DVI	ورودی تصویر	
VGA	ورودی تصویر	
MONITOR		
COMPUTER		
AUDIO		
LAN		

به همراه ماوس کوشا، یک قطعه کوچک است که او از دانا در مورد آن سؤال می‌کند.

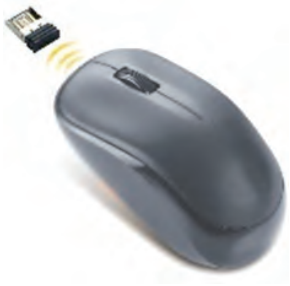

دانگل (Dongle) یک قطعه سخت‌افزاری است که به رایانه متصل می‌شود تا بعضی نرم‌افزارهای خاص بتوانند با ضریب امنیت بالاتر اجرا شوند(شکل۱۶). نوعی از آنها با اتصال به درگاه USB می‌توانند دستگاه‌های مختلف مانند ماوس و صفحه‌کلید و... را به‌صورت بی‌سیم به رایانه متصل کنند.

شکل ۱۶ـ دانگل ماوس

کنجکاوی

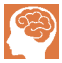

کاربردهای دیگر دانگل را در جدول زیر بنویسید.

نوع دانگل	کاربرد	توضیحات
دانگل‌های HDMI		
قفل‌های سخت‌افزاری		
مودم		

دانا و کوشا پس از راه‌اندازی رایانه متوجه شدند که ماوس و صفحه‌کلید کار می‌کند ولی نمی‌توانند از چاپگر استفاده کنند. چرا؟

برخی از دستگاه‌های جانبی رایانه، قابلیت اتصال و اجرا (plug & play) دارند؛ بدین معنی که سخت‌افزار پس از اولین اتصال به رایانه به‌صورت خودکار و بدون انجام تنظیمات توسط کاربر شناسایی می‌شود. بیشتر سیستم عامل‌های جدید با فناوری plug & play سازگاری دارند و می‌توانند سخت‌افزار جدید را شناسایی و در صورت نیاز به‌صورت خودکار نصب کنند. سخت‌افزارهایی از جمله ماوس، صفحه‌کلید و دیسک‌های سخت SATA این قابلیت را دارند.

برخی سخت‌افزارها برای اینکه بتوانند وظایف خود را درست انجام دهند نیاز به یکسری دستورات و استانداردهای قابل فهم برای رایانه دارند که به‌صورت یک پرونده نصبی روی سیستم نصب می‌شوند و به آن راه‌انداز (driver) می‌گویند.

کنجکاوی

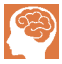

وقتی حافظه فلش خود را به رایانه متصل می‌کنید، آیا می‌توانید بلافاصله از آن استفاده کنید؟ چرا؟

تقریباً تمامی وسایلی که دارای حافظه فلش هستند، برای ارتباط با رایانه از رابط اتصال گرم (Hot plugging) استفاده می‌کنند. اتصال گرم به این معناست که کاربر می‌تواند وسیله دارای حافظه فلش را هنگام روشن بودن رایانه به آن متصل کند و نیاز نیست رایانه را خاموش کرده یا راه‌اندازی مجدد کند. یکی از معمول‌ترین درگاه‌های اتصال گرم، درگاه USB است.

فعالیت گروهی

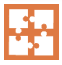

وضعیت شناسایی سخت‌افزارهای زیر را به کمک هم‌گروهی خود مشخص کنید و دلیل آن را بنویسید.

نوع سخت‌افزار	وضعیت شناسایی		توضیحات
	Hot plug	Not PnP	
ماوس			
صفحه کلید با دکمه‌های مالتی‌مدیا			
صفحه نمایش			
دیسک سخت خارجی			
مودم	✓	✓	
کارت صدای داخلی		✓	
کارت صدای خارجی	✓		
تلفن همراه			

Not PnP مخفف Not Plug and Play است.

فعالیت کلاسی

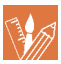

برای انجام هر یک از عملیات زیر از کدام سخت‌افزار ورودی یا خروجی کمک می‌گیرید؟

عملیات	سخت‌افزار
یک فیلم ببینید.	
صدای دوست خود را ضبط کنید.	
یک نقاشی بکشید.	
یک موسیقی را به‌وسیلهٔ رایانه پخش کنید.	
قبض تلفن همراه را چاپ کنید.	
یک نامه برای دوست خود تایپ کنید.	
عکس خود را برای شرکت در یک مسابقه ارسال کنید.	

۴ــ واحد حافظه

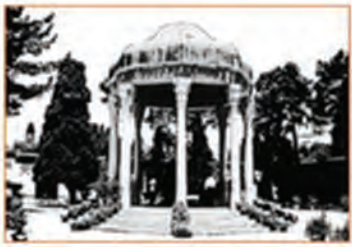

به این تصویر نگاه کنید. اولین نکته‌ای که به ذهن شما می‌رسد چیست؟ جریانی که اتفاق می‌افتد مربوط به مرور حافظه است. در حافظه ما این تصویر به نام حافظ نقش بسته است. در واقع تصویر آرامگاه، به‌وسیله چشم دریافت و به مغز ارسال می‌شود. مغز شما این جریان دریافت داده را پردازش می‌کند و برای بیان واژه آرامگاه حافظ شیرین سخن، از حافظه کمک می‌گیرد و آن را بیان می‌کند.

رایانه هم مانند انسان حافظه دارد. همان‌طور که ما به حافظه اکتفا نمی‌کنیم و اطلاعات ضروری مثل شماره تلفن، نشانی و موارد مشابه را با کمک ابزارهای گوناگون مانند کاغذ، نوار ضبط‌صوت و... به‌صورت دائمی نگهداری می‌کنیم؛ رایانه هم می‌تواند برای ثبت و نگهداری اطلاعات از انواع حافظه استفاده کند.

شکل ۱۷ــ داده ورودی از چشم دریافت می‌شود. بعد از پردازش انجام شده توسط مغز، خروجی چه خواهد بود؟

دانا در حال استفاده از تبلت است که شارژ آن تمام می‌شود. هنگامی که مجدد تبلت را شارژ و روشن می‌کند متوجه می‌شود برنامه‌ای که در حال استفاده از آن بوده، بسته شده است. علت را از پدر خود می‌پرسد پدر پاسخ می‌دهد که:

رایانه دو نوع حافظه دارد: حافظه اصلی و حافظه کمکی

حافظه اصلی: حافظه‌ای است که در صورت عدم وجود آن به هیچ عنوان نمی‌توان از رایانه استفاده کرد. اگر رایانه حافظه اصلی نداشته باشد شما هیچ تصویری را پس از روشن کردن رایانه، روی صفحهٔ نمایش نخواهید دید.

انواع حافظه اصلی

RAM (رَم)

Random Access Memory

این حافظه تا زمانی که رایانه روشن است حاوی اطلاعات بوده و به محض خاموش شدن رایانه اطلاعات آن از بین می‌رود؛ به آن حافظه **موقت**، **نامانا** یا **فرّار** نیز می‌گویند.

برنامه‌ها، دستورالعمل‌ها و داده‌هایی در این حافظه قرار می‌گیرند که پردازشگر بخواهد بر روی آنها کاری انجام دهد.

Laptop

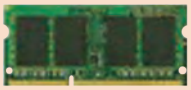

Desktop

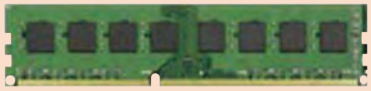

پردازنده می‌تواند هم در این حافظه بنویسد و هم از آن بخواند به همین دلیل حافظه خواندنی ـ نوشتنی یا RWM (Read-WriteMemory) نیز نامیده می‌شود.

ROM (رام)

Read Only Memory

هنگام خاموش شدن رایانه اطلاعات این نوع حافظه از بین نمی‌رود و اطلاعات آن **مانا** است.

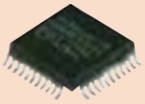

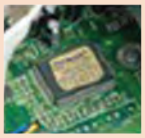

اطلاعات داخل این حافظه به‌وسیله کارخانه سازنده برد اصلی (Mainboard)[1] نوشته می‌شود و برنامه‌های داخل آن به محض روشن شدن رایانه اجرا می‌شوند. در این حافظه‌ها، تنظیمات ساختاری سخت‌افزار رایانه و همچنین چگونگی آزمایش و راه‌اندازی قسمت‌های گوناگون قرار داده می‌شود.

اطلاعات این حافظه فقط خواندنی است و پردازنده قادر به تغییر اطلاعات این نوع حافظه نیست؛ و فقط می‌تواند اطلاعات آن را بخواند.

حافظه نهان

حافظه‌ای میان RAM و پردازنده است و اطلاعات مورد نیاز پردازنده را به‌صورت موقت در خود جای می‌دهد تا پردازنده بتواند به سرعت به آنها دسترسی داشته باشد.

ثبات

حافظه‌ای سریع درون پردازنده است که برای سرعت بخشیدن به اجرای برنامه‌ها به‌کار می‌رود.

۱ـ Motherboard

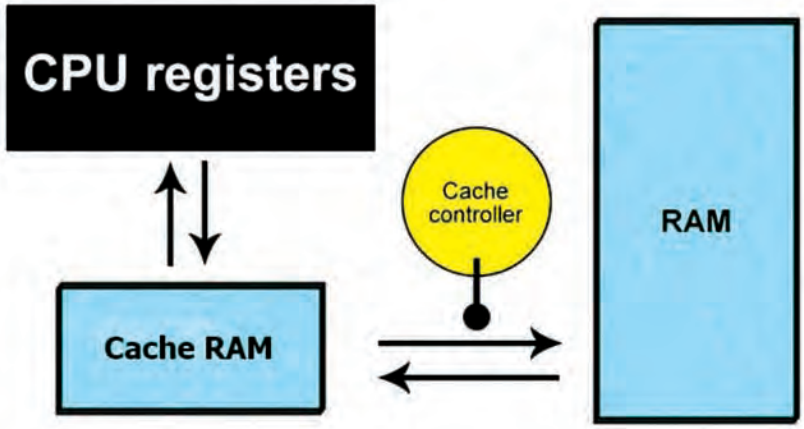

شکل ۱۸ـ ارتباط حافظه نهان و ثبات با RAM

حافظه جانبی

در انواع مختلف حافظه اصلی جایی برای ذخیره دائمی اطلاعات کاربر وجود ندارد؛ بنابراین به حافظه دیگری برای نگهداری اطلاعات کاربر یا ذخیره دائمی اطلاعات و همچنین نصب نرم‌افزارهای دلخواه، نیاز است که به آن حافظه جانبی می‌گویند.

امروزه از انواع حافظه‌های جانبی مانند Flash Disk,SD Card, SSD, CD, DVD , Blu-Ray و... استفاده می‌شود.

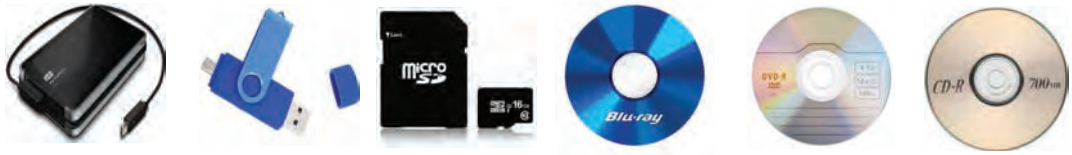

فعالیت کلاسی

نام هر حافظه را مشخص کنید.

....

کنجکاوی

دانا از طریق شبکه اجتماعی، فیلمی در رابطه با طرحشان برای کوشا می‌فرستد. کوشا به دلیل نداشتن حافظه کافی در تلفن همراهش، نمی‌تواند فیلم را ببیند و پیام زیر را برای دانا می‌فرستد.

اشکال جمله زیر را پیدا کرده و آن را تصحیح کنید.

«حافظه رم تلفن همراه من کم است و نمی‌توانم اطلاعات زیادی در آن ذخیره کنم و باید یک رم خارجی تهیه کنم».

.....

اندازه‌گیری حافظه

دانا می‌خواهد محتوای لوح فشرده را در فلش خود کپی کند. در حین انجام این عمل با خطای شکل ۱۹ روبه‌رو می‌شود و آن را به پدرش نشان می‌دهد. دانا متوجه می‌شود که حافظه فلش، گنجایش مورد نیاز این عمل را ندارد ولی نمی‌داند چقدر از اطلاعات موجود در فلش خود را باید پاک کند تا عمل انجام شود.

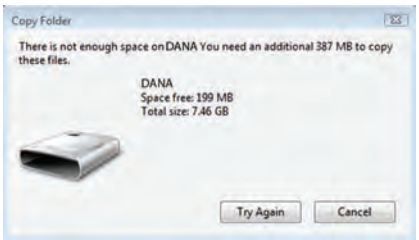

شکل ۱۹ــ پیام عدم وجود فضای کافی در حافظه

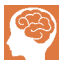

کنجکاوی

چگونه می‌توانید در یافتن مقدار مورد نیاز حافظه برای کپی کردن به دانا کمک کنید؟

حافظه‌های الکترونیکی از سلول‌هایی تشکیل شده است که محتوای آنها معادل صفر یا یک است. اصطلاحاً به هر سلول حافظه **بیت** می‌گویند. بیت کوچک‌ترین جزء حافظه است. برای ذخیره کردن حروف و اعداد از واحدی به نام **بایت** استفاده می‌شود که هر بایت از ۸ بیت مجاور هم به‌دست می‌آید.

مثلاً حرف A در حافظه رایانه در ۸ بیت کنار هم و به‌صورت زیر ذخیره می‌شود:

۰	۱	۰	۰	۰	۰	۰	۱

جدول زیر واحدهای بزرگ‌تر از بایت را نشان می‌دهد.

واحد	نماد	پیشوند	معادل	بایت به توان ۲	اندازه به بایت
کیلوبایت	KB	Kilo	۱۰۲۴B	$۲^{۱۰}$	۱۰۲۴
مگابایت	MB	Mega	۱۰۲۴KB	$۲^{۲۰}$	۱۰۲۴*۱۰۲۴
گیگابایت	GB	Giga	۱۰۲۴MB	$۲^{۳۰}$	۱۰۲۴*۱۰۲۴*۱۰۲۴
ترابایت	TB	Terra	۱۰۲۴GB	$۲^{۴۰}$	۱۰۲۴*۱۰۲۴*۱۰۲۴*۱۰۲۴

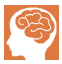

کنجکاوی

واحدهای بزرگ‌تر حافظه را از کتاب همراه هنرجو استخراج کنید و در جدول بنویسید.

برای تبدیل هر واحد به واحد بزرگ‌تر، آن عدد را بر ۱۰۲۴ یا $۲^{۱۰}$ تقسیم می‌کنیم و برای تبدیل هر واحد به واحد کوچک‌تر آن عدد را در ۱۰۲۴ یا $۲^{۱۰}$ ضرب می‌کنیم.

برای مثال در تبدیل ۴ ترابایت به کیلوبایت، عدد ۴ را سه بار در ۱۰۲۴ ضرب می‌کنیم. چون کیلوبایت سه واحد کوچک‌تر از ترابایت است؛ بنابراین

$$۴\ TB = ۴\times۱۰۲۴\times۱۰۲۴\times۱۰۲۴ = ۴\times۲^{۳۰}$$

فعالیت‌منزل

مشخصات حافظه‌های هر کدام از دستگاه‌های زیر را که در اختیار دارید در جدول زیر وارد کنید.

نام دستگاه	نوع حافظه	مقدار حافظه
تبلت		
تلفن همراه	اصلی	
	جانبی داخلی	
	جانبی خارجی	
لپ تاپ		
رایانه شخصی		

مقایسه انواع حافظه

زمانی که دانا فیلم‌های لوح فشرده را می‌دید به این نکته پی برد که اگر فیلم را روی دیسک سخت رایانه کپی کند سریع‌تر اجرا می‌شود. این اتفاق را با پدرش در میان گذاشت. پدر دانا توضیح داد که سرعت و ویژگی‌های حافظه‌های مختلف با هم متفاوت هستند.

حافظه اصلی رایانه از جنس نیمه‌رسانا (الکترونیکی) است و در نتیجه، سرعت دسترسی به اطلاعات موجود در آنها در مقایسه با انواع حافظه جانبی مانند دیسک سخت، لوح فشرده و فلش بالاتر است، اما حافظه‌هایی مانند ثبات و حافظه نهان که به پردازنده نزدیک‌تر هستند، گران‌تر بوده و از ظرفیت کمتری برخوردارند و از سرعت دسترسی بالاتری بهره می‌برند.

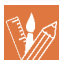

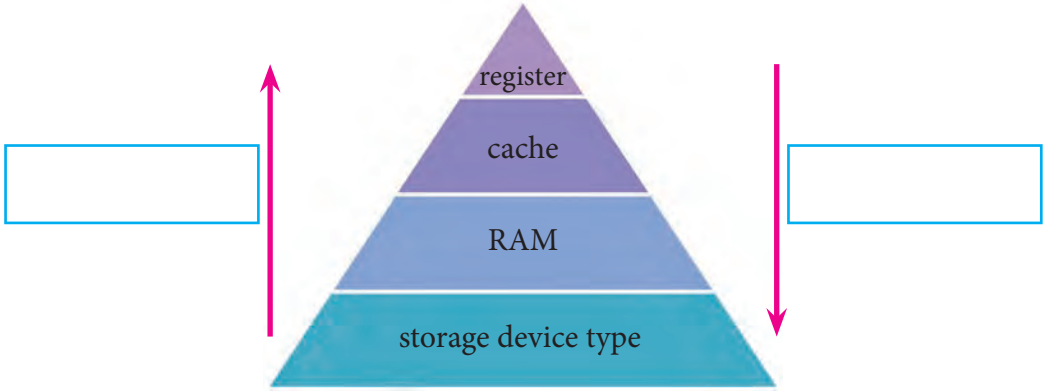

فعالیت کلاسی

در شکل ۲۰ با توجه به جهت فلش‌ها که کم به زیاد را نمایش می‌دهد، فلش سرعت و ظرفیت را مشخص کنید.

شکل ۲۰ـ هرم حافظه

دسته‌بندی رایانه‌ها

از لحاظ قدرت پردازش، بزرگی و سرعت، رایانه‌ها به چهار دسته تقسیم می‌شوند؛ که به ترتیب، اندازه، سرعت، قیمت و تعداد پردازنده‌ها و تعداد کاربرانی که می‌توانند هم زمان از رایانه استفاده کنند کاهش می‌یابد.

■ **ابر رایانه (Super computer)**: ابر رایانه‌ها، رایانه‌های بسیار بزرگی هستند که حافظه و قدرت پردازش فوق‌العاده زیادی دارند و در امور فضایی، دفاعی، هواشناسی و پروژه‌های بسیار بزرگ علمی و تحقیقاتی استفاده می‌شوند. اولین ابر رایانه ایران در سال ۱۳۸۰ به‌وسیلهٔ محققان مرکز تحقیقات پردازش‌های فوق سریع دانشگاه صنعتی امیرکبیر به بهره‌برداری رسید.

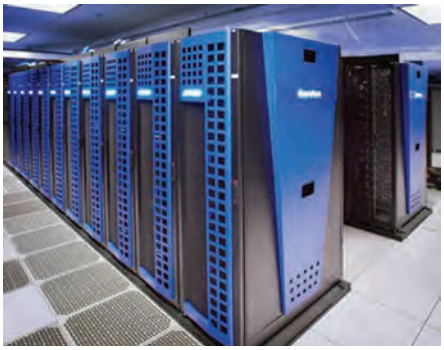

شکل ۲۱ـ یک ابر رایانه سریع

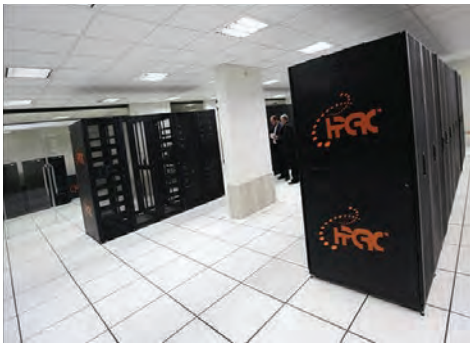

شکل ۲۲ـ آخرین ابررایانه ساخت ایران که جزء ۵۰۰ ابررایانه برتر دنیا قرار گرفته است.

■ **رایانه‌های بزرگ (Mainframe computer)**: در مراکز تجاری بزرگ، دانشگاه‌ها و برخی مراکز دولتی که حجم محاسباتی بسیار زیادی دارند استفاده می‌شوند. این رایانه‌ها مانند ابر رایانه‌ها می‌توانند به رایانه‌های دیگر سرویس دهند.

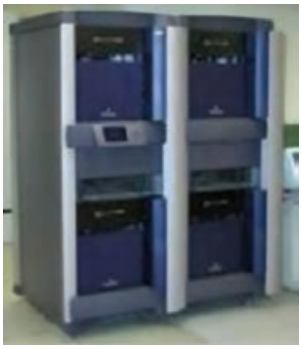

شکل ۲۳ـ رایانه بزرگ جدید

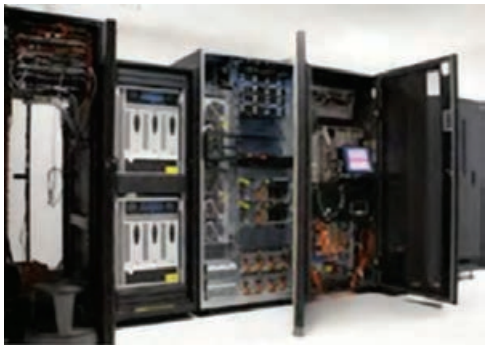

شکل ۲۴ـ رایانه بزرگ قدیمی

■ **رایانه کوچک (Minicomputer)**: در مراکز تجاری، دانشگاهی و برخی مراکز دولتی که حجم محاسباتی متوسط دارند استفاده می‌شوند. نام جدید این دسته از رایانه‌ها، رایانه‌های میانه (Midrange) است.

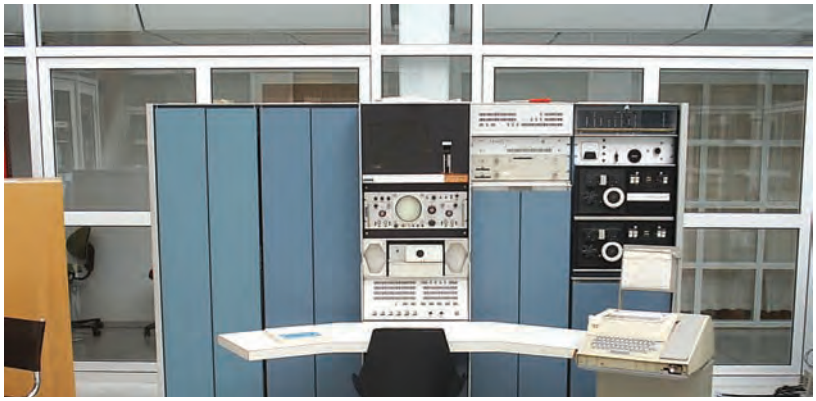

شکل ۲۵ـ رایانه کوچک

■ **ریز رایانه (Microcomputer)**: رایانه‌هایی که فقط یک یا دو پردازنده دارند و به دو صورت قابل‌حمل (portable) و غیرقابل‌حمل هستند.

انواع ریز رایانه

ریز رایانه‌ها از لحاظ ظاهر، اندازه و قدرت پردازشی به چند دسته تقسیم می‌شوند. بعضی از انواع آن را در ادامه بررسی می‌کنیم:

■ **رایانه‌های رومیزی (Desktop)**: برای کار در یک محل ثابت و بر روی میز طراحی‌شده و از برق شهری استفاده می‌کنند. به آنها PC (Personal Computer) هم گفته می‌شود.

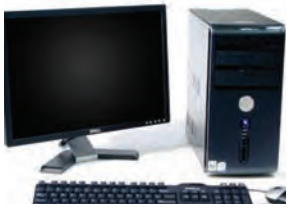

شکل ۲۶ـ رایانه رومیزی

■ **تین کلاینت (Thin client)**: تولیدکنندگان برای اینکه بتوانند محصولات کوچک‌تری عرضه کنند، برخی از سخت‌افزارهای یک رایانهٔ معمولی مانند خنک‌کننده پردازنده، دیسک گردان لوح فشرده و... را تغییر داده یا حذف کردند. مصرف برق پایین، اندازه کوچک، قیمت ارزان‌تر از جمله مزایای تین کلاینت است.

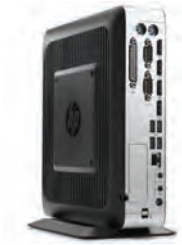

شکل ۲۷ـ Thin client

■ **رایانه‌های کیفی (Laptop)**: از لحاظ امکانات و نوع کار مثل رایانه‌های رومیزی هستند؛ ولی با باطری هم کار می‌کنند. این رایانه‌ها قابل‌حمل هستند. رایانه‌های کیفی به‌طور کلی دارای همان اجزایی هستند که در یک رایانه رومیزی وجود دارد با این تفاوت که تا حد ممکن از وزن و اندازه آنها کاسته شده است. رایانه‌های کیفی دارای یک صفحه‌کلید سرخود هستند و به جای ماوس از یک صفحه لمسی استفاده می‌کنند اما می‌توان صفحه‌کلید و ماوس جداگانه نیز به آنها وصل کرد.

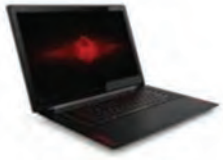

شکل ۲۸ـ رایانه کیفی

■ **تلفن‌های هوشمند (Smartphone)**: با استفاده از گوشی‌های هوشمند علاوه بر برقراری تماس تلفنی امکان دسترسی به اینترنت، سازمان‌دهی اطلاعات تماس، ارسال نامه‌های الکترونیکی و پیام‌های متنی و بازی، و گرفتن عکس نیز وجود دارد.

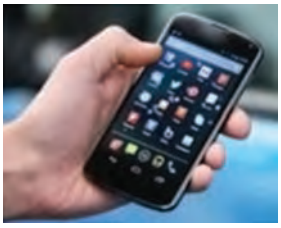

شکل ۲۹ـ تلفن هوشمند

■ **تبلت یا لوح رایانه (Tablet PC)**: لوح رایانه ترکیبی از یک لپ‌تاپ و یک تلفن همراه است. تبلت از یک تلفن همراه، بزرگ‌تر است و به جای صفحه‌کلید از یک صفحه نمایش لمسی بهره می‌گیرد.

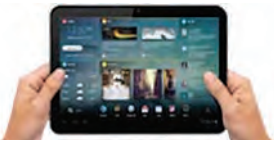

شکل ۳۰ـ تبلت

■ **رایانه‌های پوشیدنی (Wearable computers)**: رایانه‌هایی هستند که افراد آن را می‌پوشند و بدون کمک از دست به راحتی از آن استفاده می‌کنند. این رایانه‌ها کاربردهای مختلفی دارند. ساعت هوشمند، کلاه هوشمند نمونه‌هایی از این رایانه‌ها هستند.

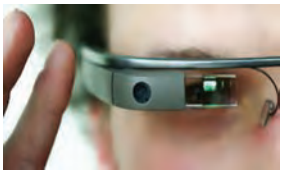

شکل ۳۱ـ عینک گوگل

■ **رایانه‌های نهفته یا توکار (Embedded)**

رایانه‌های نهفته، امروزه برای کنترل بسیاری از دستگاه‌ها به کار می‌روند. مشخصه کلیدی این رایانه‌ها، طراحی اختصاصی برای انجام یک کار مشخص است و مهندسین طراح می‌توانند محصول را برای کاهش اندازه و قیمت، بهینه کنند.

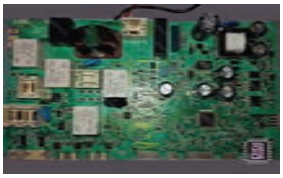

شکل ۳۲ـ برد ماشین لباس‌شویی

پژوهش

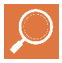

در رابطه با ارزان‌ترین رایانه جهان Raspberry Pi و کاربردهای آن تحقیق کنید.

فعالیت کلاسی

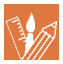

برای هر یک از کاربردهای زیر چه رایانه‌هایی را پیشنهاد می‌دهید.

	Thin client	لپ تاپ	PC	Embedded	تلفن همراه
بازی با گرافیک بالا					
وب‌گردی					
انجام کارهای گرافیکی					
انجام کارهای اداری					
خانهٔ هوشمند					
شبکه‌های اجتماعی					
بازی‌های ساده					

امروزه استفاده همه‌گیر از ابزارهای سیار (Mobile Device) مانند لپ‌تاپ، تبلت، تلفن‌های همراه و... سبب شده که فناوری‌های جدیدتر و همراه با این ابزارها جهت ارتباط با محیط بیرون پدید آیند. استفاده از ارتباطات بی‌سیم و رادیویی، سامانه شناسایی با استفاده از فرکانس رادیویی، بارکد و کدهای دوبعدی و... فناوری‌هایی هستند که طی آن تجهیزات سخت‌افزاری یا نرم‌افزاری قادر به خواندن، دریافت، تشخیص یا نگهداری داده‌ها به‌طور خودکار هستند.

فیلم

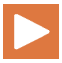

فیلم « فناوری‌های ابزارهای سیار»

فعالیت کلاسی

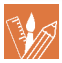

هر یک از تصاویر زیر چه کاربردی را نشان می‌دهند؟

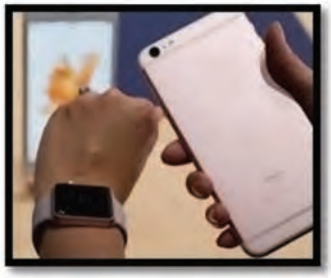

.....

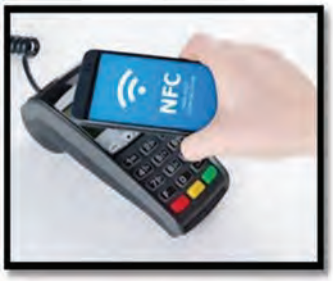

.....

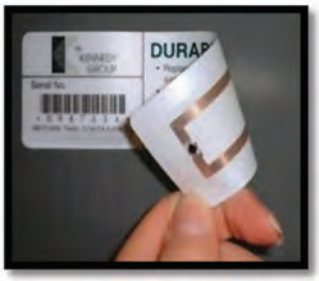

.....

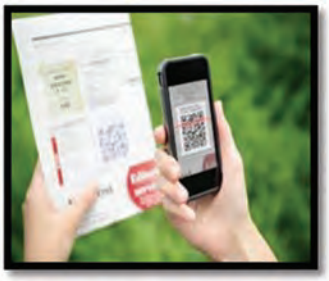

.....

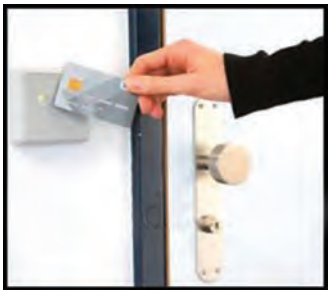

.....

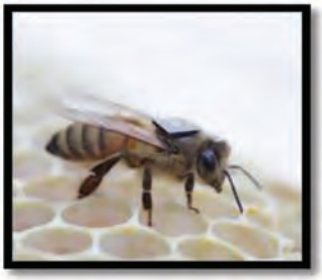

.....

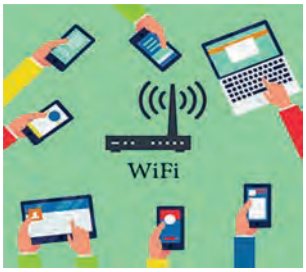

.....

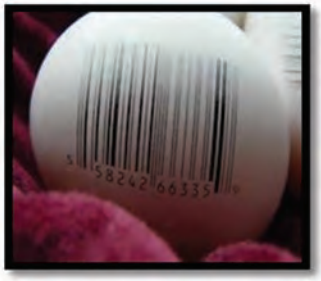

.....

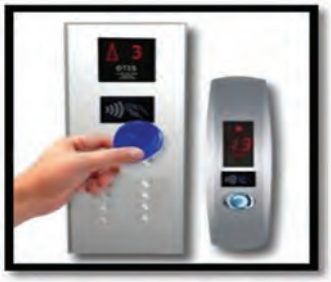

.....

نرم‌افزار

دانا کلیپی از مراحل آماده‌سازی طرحشان تهیه کرد. آن را برای رابط پژوهشی مدرسه فرستاد تا نظرش را جویا شود. ولی رابط پژوهشی پیام داد که نتوانسته است کلیپ را اجرا کند. چرا؟

برای دیدن فیلم علاوه بر تجهیزات سخت‌افزاری مانند صفحه نمایش و بلندگو، به برنامه‌ای نیاز است تا فیلم را پخش کند. به این برنامه نرم‌افزار گفته می‌شود. کاربر از طریق نرم‌افزار با رایانه ارتباط برقرار می‌کند. برای انجام هر کاری در رایانه، برنامه یا نرم‌افزار مخصوص به آن نیاز است.

یادداشت

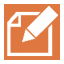

نرم‌افزار مجموعه‌ای از داده‌ها و برنامه‌ها است که کنترل و هماهنگی فعالیت‌های سخت‌افزاری رایانه و پردازش را بر عهده دارد.

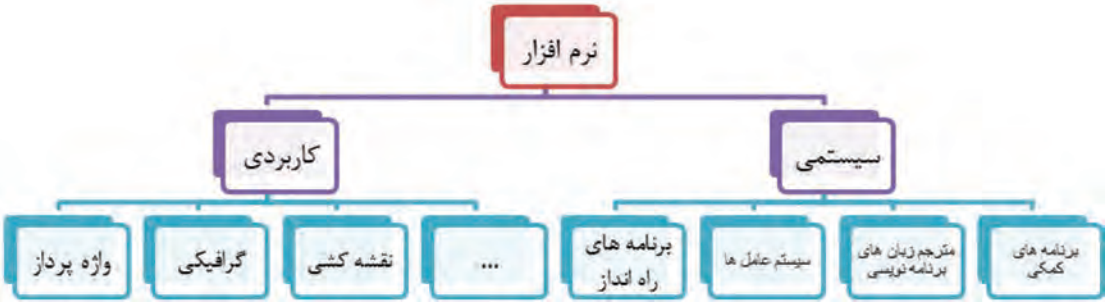

نرم‌افزارها به دو دسته تقسیم می‌شوند:

نرم‌افزار کاربردی

زمان پخش فیلم، کشیدن نقشه و یا رسم یک تصویر از نرم‌افزارهای خاص استفاده می‌کنیم که برای انجام وظایف خاص، بر اساس نیاز کاربران، طراحی و تولید شده‌اند و به آنها نرم‌افزار کاربردی می‌گویند.

فعالیت کلاسی

کاربرد هر یک از نرم‌افزارهای کاربردی زیر را بنویسید.

نماد نرم‌افزار	نام نرم‌افزار	کاربرد

نرم‌افزار QR Reader

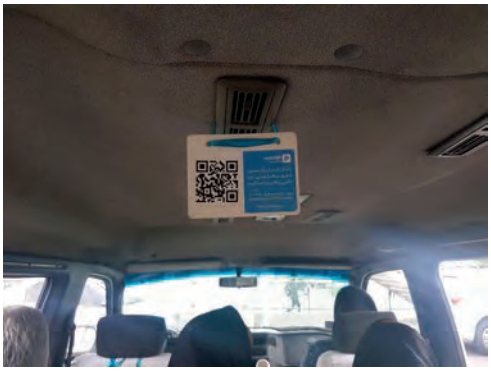

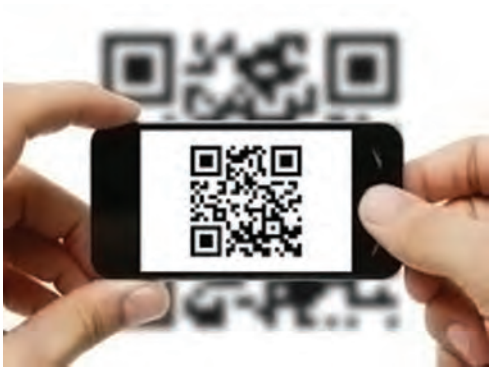

شکل ۳۳ـ کد QR

کدهای QR راهی سریع برای دسترسی به محتوا از طریق گوشی‌های هوشمند است؛ این برنامه‌ها به کاربر اجازه می‌دهد با پویش (Scan) کد مورد نظر و تبدیل آن به اطلاعات معنی‌دار، به تحلیل محتوای رمزنگاری شده بپردازد. برای نمونه می‌توانید کد زیر را پویش کرده و به اطلاعات موجود در آن، که نشانی اینترنتی تارنمای دفتر چاپ است، دسترسی پیدا کنید.

کدهای QR فاقد هرگونه اجزای الکتریکی بوده و نیاز به فناوری سخت‌افزاری خاصی ندارند. کدهای QR تنها نوعی از کدهای سیاه و سفید است که روی کاغذ چاپ‌شده و می‌توان آن را به کمک گوشی‌های هوشمند پویش و رمزگشایی کرد.

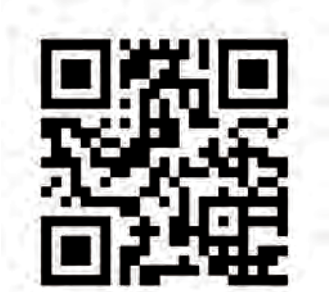

شکل ۳۴ـ کد QR تارنمای اداره کل نظارت بر نشر و توزیع مواد آموزشی

کنجکاوی

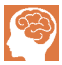

چند نرم‌افزار کاربردی جدید به دوستان خود معرفی کنید.

نرم‌افزار	کاربرد
E - book reader	

پژوهش

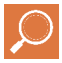

برای تارنمای مدرسه یا وبلاگ خودتان کد QR درست کنید.

نرم‌افزار سیستمی

نرم‌افزارهای سیستمی مدیریت رایانه را بر عهده دارند و واسطی بین کاربر و سخت‌افزار یا ماشین هستند. نرم‌افزار سیستمی خدماتی را فراهم می‌کند که دیگر نرم‌افزارها می‌توانند برای انجام کارهای خود از آن استفاده کنند.

برنامه‌های راه‌انداز سیستم: اولین برنامه‌هایی که با روشن شدن رایانه روی سخت‌افزار اجرا می‌شوند تا رایانه را برای اجرای عملیات آماده کنند و عبارت‌اند از:

- **برنامه عیب‌یاب (post):** قسمت‌های اصلی رایانه شامل حافظه و پردازشگر مرکزی را آزمایش می‌کند و اگر اشکالی در این قسمت‌ها باشد به‌وسیلهٔ این برنامه اطلاع داده می‌شود.

- **برنامه شناسایی دستگاه‌های ورودی و خروجی (BIOS)**: شناسایی و راه‌اندازی دستگاه‌های ورودی و خروجی بر عهده این برنامه است.
- **بارگذاری سیستم‌عامل (loader)**: بخش‌های اصلی سیستم‌عامل به‌وسیلهٔ این برنامه به حافظه اصلی منتقل می‌شود و تا رایانه روشن است در حافظه باقی می‌ماند.

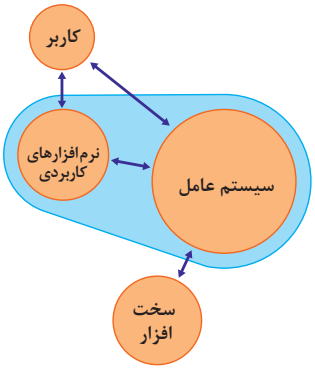

سیستم‌عامل‌ها: مهم‌ترین نرم‌افزار سیستمی که بقیه نرم‌افزارها به‌وسیلهٔ آن مدیریت می‌شوند، سیستم‌عامل نام دارد. سیستم‌عامل مجموعه‌ای از برنامه‌ها است که برای مدیریت و کنترل عملیات رایانه مورد استفاده قرار می‌گیرد و به عنوان واسط بین کاربر و سخت‌افزار عمل می‌کند. دستورهای کاربر برای اجرا در رایانه به سیستم‌عامل اعلام می‌شوند و نتایج حاصل از اجرای دستورها به‌وسیله سیستم‌عامل به اطلاع کاربر می‌رسد(شکل ۳۵).

شکل ۳۵ـ ارتباط سیستم عامل با کاربر، سخت افزار و نرم‌افزارهای کاربردی

انواع مختلفی از سیستم عامل به وسیله شرکت‌های مختلف تولید می‌شوند. Linux، Unix، Windows، Dos و Macintosh نمونه‌ای از سیستم‌عامل‌های رایانه‌های شخصی هستند.

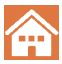

فعالیت منزل

در رابطه با سیستم‌عامل‌های زیر تحقیق کرده و جدول را تکمیل کنید. با کدام سیستم‌عامل کار کرده‌اید؟ اگر سیستم‌عامل دیگری می‌شناسید در جدول اضافه کنید.

نام سیستم‌عامل	کاربرد
Windows 10	
Android	
IOS	
Mac OS	
Unix	
Linux	
MS DOS	
Solaris	
Black berry	

مترجم‌ها: برای اینکه بتوانیم به رایانه دستورات قابل‌فهم بدهیم تا اجرا کند باید از زبان ماشین استفاده کنیم که یادگیری آن برای انسان سخت و پیچیده است. به همین دلیل زبان‌هایی قابل‌فهم برای انسان اختراع شدند که به زبان محاوره‌ای نزدیک هستند. برای تبدیل این زبان‌ها به زبان ماشین مترجم‌ها به‌وجود آمدند.

یادداشت

مترجم نرم‌افزار سیستمی است که برنامه نوشته‌شده با یک زبان برنامه‌نویسی را به زبان قابل‌فهم برای ماشین تبدیل می‌کند.

پژوهش

در رابطه با چند زبان برنامه‌نویسی تحقیق کرده و کاربرد آنها را به‌طور مختصر بنویسید.

نام زبان برنامه‌نویسی	توضیح
C#	
PHP	
Python	

برنامه‌های کمکی: برنامه‌های کمکی برای مدیریت سیستم به کاربر کمک کرده و استفاده از رایانه را ساده‌تر می‌کنند. نرم‌افزارهای امنیتی و مدیریت حافظه نمونه‌هایی از برنامه‌های کمکی هستند.

فعالیت گروهی

برنامه‌های WINDOWS10 در جدول زیر فهرست شده‌اند. با کمک هم‌گروهی خود جدول را کامل کنید.

نام نرم‌افزار جانبی	سیستمی/کاربردی	کاربرد
Cortana		
Microsoft Edge		
OneDrive		
		ضبط صدا
Windows Defender		
		کشیدن نقاشی
Notepad		
		کار با نقشه‌ها
Skype		
Weather		
Movie & TV		
Photos		

انتخاب نرم‌افزار مناسب

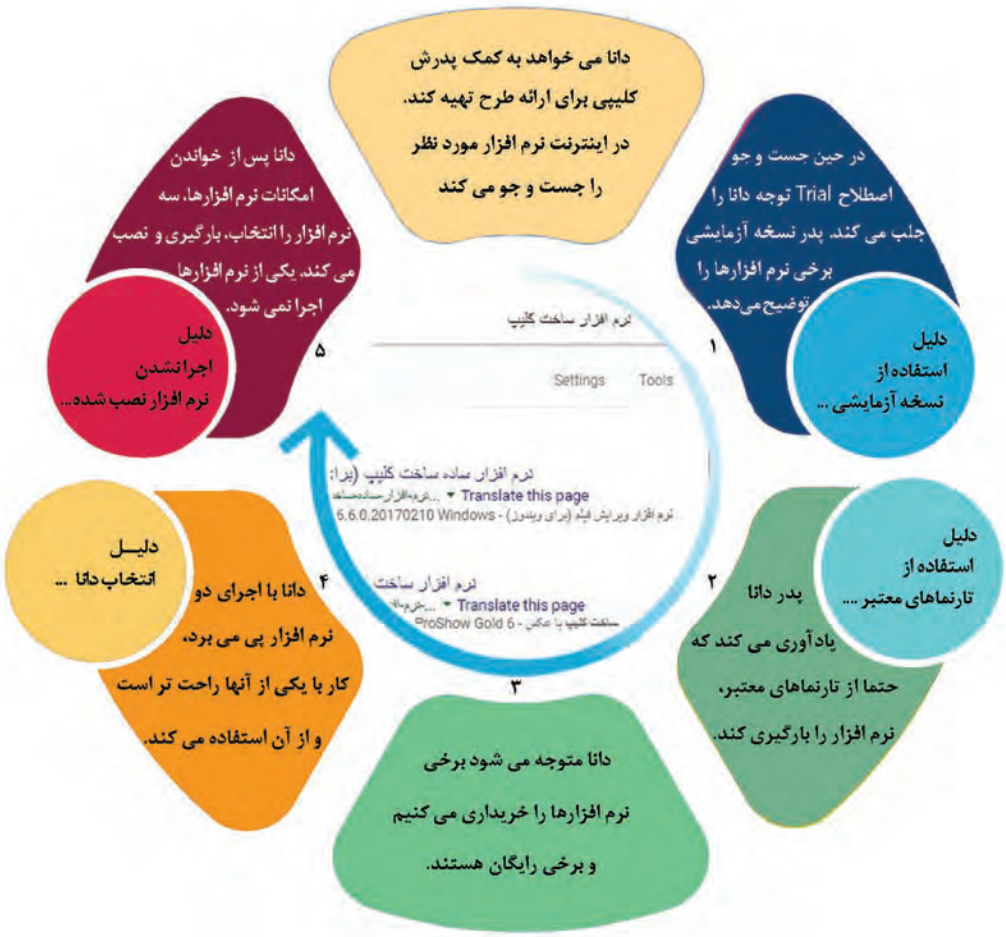

فعالیت کلاسی

شرکت‌های تولیدکننده و ارائه‌دهنده خدمات نرم‌افزاری، برنامه‌ها و نرم‌افزارهای متعددی را با کاربردهای مشابه یا متفاوت عرضه می‌کنند. جهت استفاده یا خریداری این نرم‌افزارها چه نکاتی را باید رعایت کرد؟

۱ .....

۲ .....

پژوهش

در مورد اصطلاحات زیر تحقیق کنید.

واسط کاربری کاربرپسند User friendly interface

نرم‌افزار رایگان free software

نرم‌افزار انحصاری Proprietary software

نرم‌افزارهای مشروط و نرم‌افزارهای جزئی Shareware and Retail Software

جدول ارزشیابی پایانی

عنوان پودمان	تکالیف عملکردی (واحد یادگیری)	استاندارد عملکرد	نتایج مورد انتظار	شاخص تحقیق	نمره
پودمان اول کلیات	۱ـ تحلیل ضرورت وجود رایانه	تحلیل عملکرد رایانه برپایه اجزای سخت‌افزاری و نرم‌افزاری رایانه	بالاتر ازحد انتظار	ـ ارائه کاربردهای خاص و ابتکاری از رایانه در زندگی فردی و اجتماعی و حفظ محیط زیست و توسعه پایدار ـ انتخاب درگاه مناسب برای اتصال یک سخت‌افزار جدید با توجه به شاخص‌های سهولت به‌کارگیری ـ انتخاب رایانه مناسب برای یک کاربرد مشخص	۳
	۲ـ تحلیل مقدماتی اجزای یک رایانه (سخت‌افزار و نرم‌افزار)		درحد انتظار	ـ انتخاب دستگاه ورودی و خروجی در یک کاربرد مشخص ـ تحلیل کاربردهای رایانه و اثرات مثبت و منفی آن در زندگی فردی و اجتماعی ـ رایانش سبز در محیط زیست ـ مقایسه دستگاه‌های ورودی و خروجی از لحاظ کاربرد ـ مقایسه درگاه‌های یک رایانه از لحاظ شکل اتصال‌ها و سهولت استفاده ـ تفکیک سطوح هرم حافظه براساس شاخص‌های سرعت، مانایی اطلاعات و ظرفیت و انتخاب نوع و حجم حافظه مناسب یک کاربرد مشخص ـ تحلیل ابزارهای سیار ـ دسته‌بندی و مقایسه نرم‌افزارها براساس کاربرد	۲
			پایین‌تر از حد انتظار	ـ مقایسه نرم‌افزار و سخت‌افزار از نظر کاربرد در رایانه ـ تشریح اجزای مدل فون نویمان ـ دسته‌بندی و مقایسه رایانه‌ها از نظر قدرت پردازش، سرعت و اندازه ـ تعریف و کاربردهای رایانه در بخش‌های مختلف زندگی	۱
نمره مستمر از ۵					
نمره واحد یادگیری از ۳					
نمره واحد یادگیری از ۲۰					

یادداشت:

پودمان دوم

حل مسئله (الگوریتم و فلوچارت)

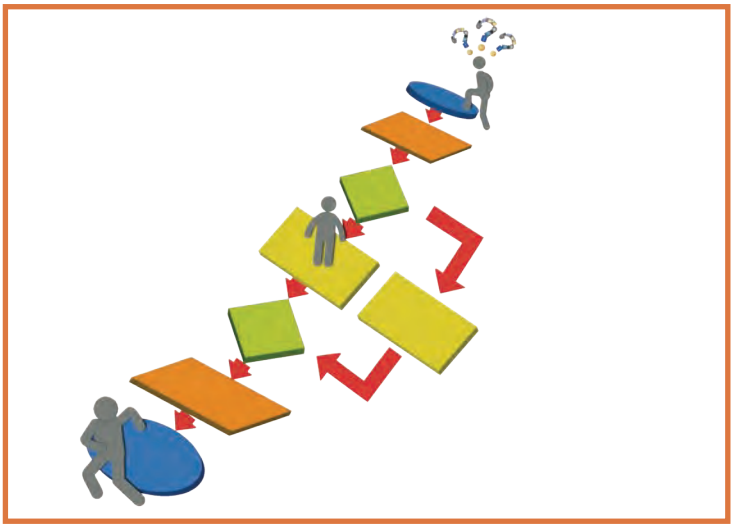

زندگی انسان همواره شامل مسئله‌های مختلف است و آدمی به دنبال کشف بهترین و مناسب‌ترین راه‌حل است. این مسائل دارای سطوح مختلفی است و شاخه‌های مختلف علمی، راه حل‌های متنوعی برای انواع مسائل بیان کرده‌اند. در این پودمان با روش حل مسئله، بارش فکری و چگونگی بیان آن به وسیلهٔ الگوریتم و فلوچارت آشنا خواهید شد.

شایستگی‌هایی که در این پودمان کسب می‌کنید:

- حل مسئله به دو شیوه فردی و گروهی
- ایجاد تفکر الگوریتمی در حل مسائل و رسم روندنما

دانا کنجکاو است که در مورد مریم میرزاخانی[1] بداند. در حین جستجو به توصیف او از دستیابی به حل مسئله برمی‌خورد:

«گاهی مواقع احساس می‌کنم در یک جنگل بزرگ هستم و نمی‌دانم به کجا می‌روم؛ ولی به طریقی به بالای تپه‌ای می‌رسم و می‌توانم همه چیز را واضح‌تر ببینم. آنچه آن گاه رخ می‌دهد، واقعاً هیجان‌انگیز است.»

دانا دوست دارد در مورد این حس خوب و دستیابی به حل مسائل بداند.

حل مسئله

قرن‌ها توانایی حل مسئله را خلاقیت ذاتی افراد می‌دانستند. امروزه با استفاده از روش‌های حل مسئله و دسته‌بندی مسائل و با تکیه بر تمرین و تکرار می‌توان این مهارت را کسب و در حل مسائل روزمره از آن بهره گرفت. البته درحل مسائل تأثیر هوش و خلاقیت ذاتی افراد قابل‌انکار نیست در نظام‌های آموزشی موفق دنیا، حل مسئله به‌عنوان یک مهارت مهم به کودکان آموزش داده می‌شود. این مهارت به کودکان کمک می‌کند تا در رفع مشکلات خود تصمیم درست را اتخاذ کنند.

فیلم

پویانمایی «حل مسئله و مشکلات دستیابی به راه‌حل مطلوب»

اما حل مسئله ابعادی گسترده‌تر از تصمیم‌گیری دارد. دانش حل مسئله با طرح نقشه‌ای، ما را از مبدأ به مقصد هدایت می‌کند. مهم‌ترین سؤالی که در برخورد با هر مسئله در ذهن نقش می‌بندد **شناخت** و **چگونگی حل** آن است.

دانا امروز دیر به هنرستان رسید. تأخیر ورود باعث شد که نتواند در کلاس دانش فنی پایه زنگ اول حاضر شود. این اولین بار نیست که او دیر می‌رسد. او در راهروی جلوی دفتر منتظر است تا خانواده و معاون مدرسه مشکل تأخیر را حل کنند. در زمان انتظار به این فکر کرد که آیا می‌تواند مشکل را خودش حل کند تا دیگر دچار چنین شرایطی نشود.

دانا سؤالات زیر و پاسخ آنها را از ذهن گذراند:

ـ چرا دیر به مدرسه رسیدم؟ چون اتوبوس آهسته حرکت می‌کرد.

ـ چرا اتوبوس آهسته حرکت می‌کرد؟ چون ترافیک بود.

ـ چرا ترافیک بود؟ چون در این ساعت همه به سر کار می‌روند.

ـ چرا این ساعت را برای رفتن به مدرسه انتخاب کردم؟ چون از خانه دیر بیرون آمدم.

ـ چرا از خانه دیر بیرون آمدم؟ چون تا وسایلم را آماده کردم دیر شد.

دانا علت مشکل را پیدا کرد. اکنون مسئله دانا این است که صبح به موقع از خانه بیرون برود. اما راه حل چیست؟ حالا او می‌داند که راه حل این مسئله این است که هر شب پیش از خوابیدن وسایلش را آماده کند.

۱ـ ریاضی‌دان برجسته ایرانی (۱۳۹۶ـ ۱۳۵۶) که در سال ۲۰۱۴ برنده بالاترین نشان علمی‌ریاضیات- جایزه فیلدز - شد.

در اینجا روش حل، چراهایی بود که فرد را به ریشه مشکل هدایت می‌کرد. با دانستن ریشه اصلی مشکل می‌توان راه‌حلی برای مسئله آن به‌دست آورد.

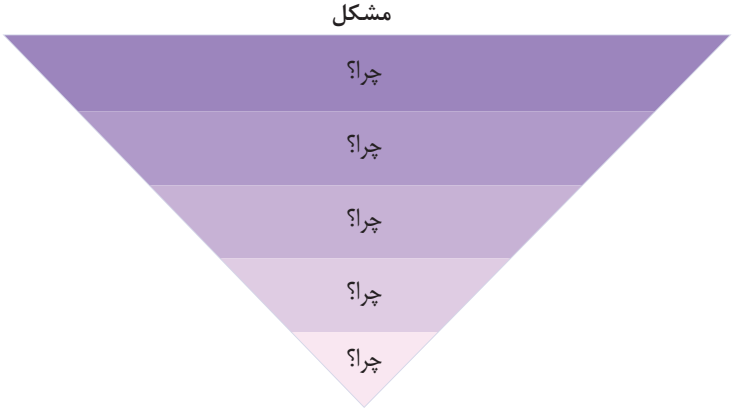

این روش حل مسئله «پنج چرا» نام دارد در این روش با هر «چرا» دامنه دلایلی که باعث مسئله یا مشکل است محدودتر می‌شود تا ریشه اصلی مشکل مشخص شود. تعداد چراها بستگی به پیچیدگی مسئله دارد و همواره ۵ تا نیست.

فیلم

پویانمایی «روش پنج چرا در حل مسئله»

فعالیت‌منزل

یکی از مشکلات روزمره خود را با استفاده از روش بالا ریشه‌یابی کنید و مسئله مربوط به آن را حل کنید.

مسئله سریع‌ترین تایپیست : هنرآموز یک دسته کارت را به کلاس می‌آورد. برروی هر کارت نام یک هنرجو و یک عدد نوشته شده است. روز گذشته در کارگاه نصب و راه اندازی سیستم‌های رایانه‌ای، به هر هنرجو ۵ دقیقه زمان داده شده تا متن مشخصی را تایپ و ذخیره کند. هنرآموز اندازه هر پرونده بر حسب بایت را برروی کاغذی یادداشت می‌کرد. این اعداد به‌عنوان مشخصه سرعت تایپ هر هنرجو برروی کارت‌ها نوشته شد. هنرآموز به هنرجویان ۱۰ دقیقه زمان می‌دهد تا روشی برای یافتن سریع‌ترین تایپیست کلاس ارائه دهند.

روش ۱: هنرجوی اول کارت‌ها را روی میز ریخت و سعی کرد بزرگ‌ترین عدد را پیدا کند. او یک کارت را به هنرآموز نشان داد. اما هنرآموز به او گفت که پاسخ درست نیست.

روش ۲: هنرجوی دوم روش دیگری را انتخاب کرد. او یکی از کارت‌ها را پیش خود نگه داشت. سپس کارت دیگری را برداشته و با کارت خود مقایسه کرد. اگر عدد روی کارت بزرگ‌تر بود، آن را با کارت خود عوض کرده، کارت با عدد کوچک‌تر را کنار می‌گذاشت. این عمل تا تمام شدن همه کارت‌های روی میز تکرار شد. نتیجه این روش پاسخ صحیح بود و هنرآموز این روش را تأیید کرد. او از هنرجو پرسید: آیا اطمینان دارد که این روش همیشه به جواب صحیح می‌رسد؟ هنرجو کمی‌فکر کرد و گفت: کارت کنار گذاشته شده همیشه از کارت او کوچک‌تر است و غیر ممکن است کارتی با عدد بزرگ‌تر کنار گذاشته شود. بی‌دقتی در مقایسه تنها علت وقوع اشتباه است.

فعالیت کلاسی

راه حل دیگری برای مسئله سریع‌ترین تایپیست پیشنهاد دهید.

مسئله حدس کولاتز[1] : هنرآموز برای فراخوانی هنرجویان بازی عجیبی را به‌کار می‌برد. او از روی دفتر شماره هنرجویی را انتخاب می‌کند. هنرجو می‌ایستد. اگر شماره هنرجو زوج باشد هنرجوی کناری او، آن شماره را نصف می‌کند و اگر فرد باشد آن را سه برابر کرده و به آن یکی اضافه می‌کند. سپس هنرجوی بعدی با عدد به دست آمده این کار را تکرار می‌کند. کار به‌همین ترتیب ادامه می‌یابد تا در نهایت به عدد یک برسد. هر هنرجویی که عدد ۱ را به‌دست آورد باید برای پاسخگویی پای تخته حاضر شود. ویژگی حدس کولاتز این است که هر عددی انتخاب شود، در پایان به عدد ۱ می‌رسد.

۶, ۳, ۱۰, ۵, ..., ۸, ۴, ۲, ۱

۱۳, ۴۰, ..., ..., ..., ..., ۸, ۴, ۲, ۱

۲۷, ۸۲, ۴۱, ۱۲۴, ۶۲, ۳۱, ۹۴, ۴۷, ۱۴۲, ۷۱, ۲۱۴, ۱۰۷, ..., ۷۲۸۸, ۳۶۴۴, ۱۸۲۲, ۹۱۱, ۲۷۳۴, ۱۳۶۷, ۴۱۰۲, ۲۰۵۱, ۶۱۵۴, ۳۰۷۷, ۹۲۳۲, ۴۶۱۶, ۲۳۰۸, ۱۱۵۴, ۵۷۷, ۱۷۳۲, ۸۶۶, ۴۳۳, ..., ۶۵۰, ۳۲۵, ۹۷۶, ۴۸۸, ۲۴۴, ۱۲۲, ۶۱, ۱۸۴, ۹۲, ۴۶, ۲۳, ۷۰, ۳۵, ۱۰۶, ۵۳, ۱۶۰, ۸۰, ۴۰, ۲۰, ۱۰, ۵, ۱۶, ۸, ۴, ۲, ۱

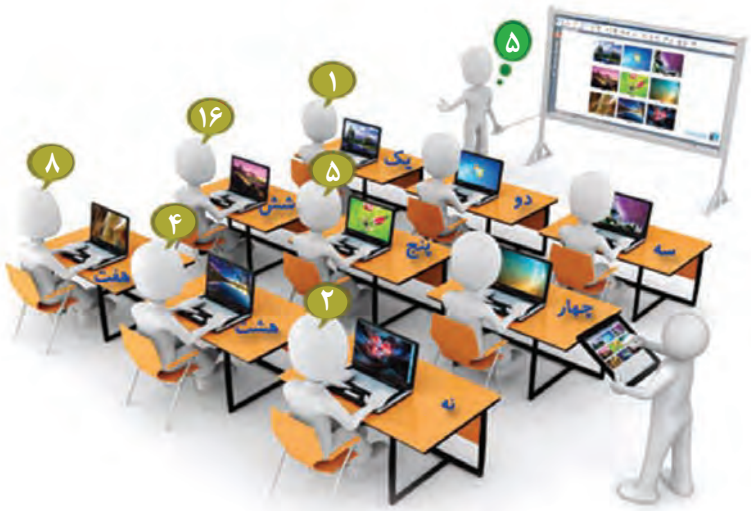

شکل ۱ فراخوانی عدد ۵ را به تصویر کشیده است.

شکل ۱ـ فراخوانی عدد ۵ در حدس کولاتز

فعالیت کلاسی

۱ اگر هنرآموز عدد ۹ را صدا بزند کدام هنرجو باید پاسخ‌گو باشد؟

۲ آیا هنرآموز روش درستی برای انتخاب هنرجو استفاده کرده است؟ چرا؟

۱ـ نام دیگر این مسئله، حدس ۳n+۱ است. برای اثبات درستی آن در ریاضیات هنوز راه‌حلی وجود ندارد.

مسائل مطرح شده برای دانا بسیار جالب بودند و او توانست به سادگی درستی راه حل آنها را درک کند. اکنون از مهندس امیدزاده[1]، هنرآموز دانش فنی پایه خود می‌پرسد که چگونه می‌تواند چنین راه حل‌هایی را کشف کند؟ مهندس امیدزاده می‌گوید که با داشتن اعتماد به نفس و دانستن روش‌های حل مسئله می‌تواند به کشف راه‌حل‌ها بپردازد.

روش پولیا

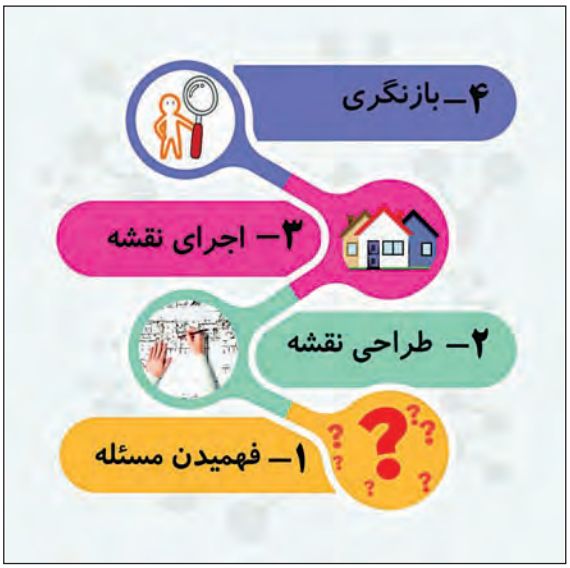

حل مسئله فرایندی پیچیده از تفکر است. برای حل مسئله روش‌های مختلفی مانند روش پولیا، پنج چرا، تریز و... وجود دارد. در سال ۱۹۴۵ جورج پولیا برای اولین بار روش چهار مرحله‌ای را برای حل مسئله تدوین کرد (شکل ۲).

شکل ۲ـ روش حل مسئله پولیا

۱ـ شناخت یا فهمیدن مسئله: شناخت و داشتن فهم درست از یک مسئله با مطالعه دقیق آن رخ می‌دهد. در این مرحله به سؤالات زیر پاسخ داده می‌شود:

ـ چه می‌خواهیم؟ مجهول‌ها چیست؟

ـ چه داریم؟ داده‌های مسئله چه هستند؟

ـ با چه شرایطی مواجه هستیم؟

یادداشت

حل مسئله فرایندی است که **ورودی** آن داده‌ها و **خروجی** آن تعیین مجهول‌ها است.

۱ـ این نام به یاد مرحوم حسن امیدزاده (۱۳۹۱-۱۳۳۳) معلم فداکار گیلانی انتخاب شده است. او از حل بزرگ‌ترین مسئله زندگی شغلی هر معلم، یعنی حفظ جان دانش‌آموزان سربلند بیرون آمد.

۲ـ طراحی نقشه : پیچیده‌ترین بخش حل مسئله است. در این بخش باید به سؤال زیر پاسخ داده شود:
با توجه به شرایط مسئله، ارتباط بین داده‌ها و مجهول‌ها چیست؟
پس از یافتن پاسخ، نقشه طرح شده در قالب الگوریتم یا روندنما بیان می‌شود.
۳ـ اجرای نقشه : نقشه برای رسیدن به جواب اجرا می‌شود. برای افزایش دقت و سرعت می‌توان نقشه را با یک زبان برنامه‌نویسی نوشت و در یک رایانه اجرا کرد.
۴ـ بازنگری : در این مرحله درستی جواب بررسی شده و درصورت امکان برای بهبود و توسعه الگوریتم تلاش می‌شود. بررسی‌درستی الگوریتم‌ها موضوعی مهم است و نیاز به ابزارهای پیشرفته ریاضی دارد.

فعالیت کلاسی

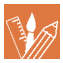

در مسئله سریع‌ترین تایپیست چهار مرحله پولیا را مشخص کنید.

مسئله محاسبه نمره پایانی: در پودمان حل مسئله، یک هنرجو نمره مستمر ۴/۵ و نمره شایستگی ۲ را کسب کرده است. نمره پایانی پودمان هنرجو چند است؟	
شناخت مسئله	**خروجی‌ها:** نمره پایانی پودمان **ورودی‌ها:** نمره مستمر۴/۵، نمره شایستگی ۲ **شرایط:** نمره شایستگی ۵ برابر نمره مستمر ارزش دارد.
طراحی نقشه	**ارتباط:** ۵ برابر نمره شایستگی با نمره مستمر جمع می‌شود.
اجرای نقشه	۲ × ۵ + ۴/۵ = ۱۴/۵
بازنگری	یک تعریف است و نیاز به بررسی درستی ندارد.

فعالیت کلاسی

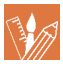

معمای زیر را به روش پولیا حل کنید.
«ما و ما و نصف ما و نیمه‌ای از نصف ما گر تو هم با ما شوی، جملگی صد می‌شویم.»

بارش فکری (Brainstroming)

ایده‌پردازی در روش پولیا به‌صورت فردی است. در این روش شخص روی ایده‌های خود فکر می‌کند و به راه‌حل می‌رسد. در بارش فکری یک گروه ایده‌پردازی می‌کنند و درنتیجه می‌توان به ایده‌های بیشتری دست یافت. اگر بخواهیم سرعت حل مسئله افزایش پیدا کند باید قوانین زیر اجرا شوند:

قضاوت ممنوع	در زمان ایده‌پردازی باید از داوری و قضاوت در مورد ایده‌ها پرهیز کرد تا ایده‌پردازان بدون نگرانی ایده خود را بیان کنند.
ارائه ایده‌های جسورانه	گاهی ایده‌های غیرعادی و عجیب باعث می‌شود مسئله از زاویه دیگری دیده شود و راه حل‌های بهتری به‌دست آید.
تمرکز بر کمیت	هرچه تعداد ایده‌ها بیشتر باشد احتمال دست یافتن به راه‌حل اساسی و مناسب بیشتر است.
ترکیب و بهبود ایده‌ها	می‌توان با غربال و ترکیب ایده‌ها به ایده‌های بهتری دست یافت که در حقیقت باعث کامل‌تر شدن ایده‌ها می‌شود.

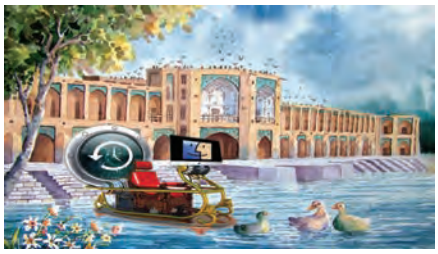

به مسئله زیر دقت کنید:

گروهی از دانشمندان توانستند با تلاش و پشتکار مستمرخود، یک ماشین زمان بسازند. آنچه آنها را به انجام این پروژه مصمم‌ساخته بود، حل مسئله بحران‌آب بود. سفر با تجهیزات‌پیشرفته آغاز شده است. هدف این است که با سفر به‌گذشته‌هایی که آب به‌وفور یافت می‌شد از وقوع بحران آب جلوگیری کنند. با رسیدن به مقصد اقدامات لازم با هدف تغییر آینده انجام خواهد شد. شما در زمان حال باید ایده برتر را برای مأموران این سفر بفرستید تا به محض رسیدن، آن را اجرایی کنند.

کنجکاوی

با خانواده به مسئله بحران آب فکرکنید. راهکار شما برای حل این مسئله چیست؟

برای اجرای این روش ایجاد چند گروه کوچک از یک گروه بزرگ بهتر است. هرگروه یک مدیر و یک دبیر برای غربال و جمع‌بندی ایده‌ها دارد. مشخصات یک گروه بارش فکری در **نمون برگ مشخصات** ثبت می‌شود:

نمون برگ مشخصات گروه بارش فکری

مسئله:

نام گروه				
نام افراد حاضر در گروه	۱-	۲-	۳-	۴-
	۵-	۶-	۷-	...
نام مدیر				
نام دبیر				

برای هر ایده مطرح شده در گروه نیز یک **نمون برگ دانش** تهیه می‌شود. این فرم بر اساس مدل پولیا طراحی و واجد تمام جزئیات ایدهٔ مطرح شده است.

نمون برگ دانش

نام گروه: نام ایده پرداز(اختیاری): زمان:

مسئله:
صورت مسئله نوشته می‌شود تا مستندسازی برگه کامل باشد. ایده‌پرداز برای تأکید بر فهم مسئله آن را مرور می‌کند.

طراحی نقشه:
ایده ارائه شده ثبت می‌شود.

اجرای نقشه:
نقشه برای حصول به نتیجه نهایی اجرا می‌شود. ایده در صورت غیر اجرایی بودن حذف می‌شود. ممکن است اجرای ایده نیاز به سخت‌افزار، نرم‌افزار و ... داشته باشد. مدیر می‌تواند اجرای ایده را به شخص‌دیگری حتی خارج از گروه واگذار کند.

بازنگری:
مدیر پس از اجرای نقشه و با توجه به اهداف، به انتخاب ایده و درستی آن می‌پردازد. برای بهبود عملکرد ایده مطرح شده، ممکن است با ایده‌های دیگر ترکیب و یا تغییراتی در آن ایجاد شود.

بارش فکری سریع‌ترین تایپیست : ایده دیگری برای حل مسئله سریع‌ترین تایپیست مورد مطالعه قرار گرفته است.

نمون برگ مشخصات گروه بارش فکری

مسئله: سریع ترین تایپیست در بین هنرجویان براساس کارت‌ها کیست؟

نام گروه	**خورشید**			
نام افراد حاضر در گروه	الهام	باران	نگین	سیما
	فیروزه			
نام مدیر	سیما			
نام دبیر	فیروزه			

نمون برگ دانش

نام گروه: خورشید　　نام ایده‌پرداز(اختیاری): الهام　　زمان: ۱۳۹۷/۱/۱۵

مسئله: سریع‌ترین تایپیست در بین هنرجویان کیست؟

طراحی نقشه:

حل مسئله به روش چرایی: چرا اولین هنرجو نتوانست به پاسخ درست برسد؟ چون تعداد کارت ها زیاد بود.

راه حل: کارت‌ها به چند دسته کوچک تقسیم می‌شوند. بیشترین سرعت در هردسته با چشم مشخص می‌شود. کارت‌های مشخص شده دوباره به دسته‌های کوچک تقسیم شده و فرایند ادامه می‌یابد. در انتها بیشترین سرعت تعیین می‌شود.

نکته: در این روش برای غلبه بر مشکل، کارت‌ها تقسیم شده‌اند. این روش به نام **تقسیم و غلبه** شناخته می‌شود.

اجرای نقشه:

کارت‌ها به دسته‌های پنج تایی یا کمتر تقسیم می‌شوند. در هر دسته، کارت بیشترین سرعت پیدا شده و این کارت‌ها روی هم قرار می‌گیرند. ممکن است آخرین دسته پنج‌تایی نباشد. برای مثال اگر ۳۳ کارت موجود باشد به شش دسته پنج‌تایی و یک دسته سه‌تایی تقسیم می‌شود. نتیجه فرایند بالا انتخاب ۷ کارت از میان ۷دسته است. این هفت کارت مجدداً به دو دسته تقسیم می‌شوند. در نهایت یک کارت از بین دو کارت منتخب هر دسته انتخاب می‌شود.

نکته: اگر تعداد کارت‌ها بسیار زیاد باشد می‌توان از چند نفر برای اجرای این روش استفاده کرد.

بازنگری:

در این روش چون در هر دسته، کارت با بیشترین سرعت انتخاب می‌شود پس در کارت‌های باقی مانده کارت با عدد بزرگ‌تر وجود ندارد.

فعالیت گروهی

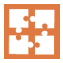

۱ با هم‌گروهی خود این ایده را اجرا کنید و از درستی آن اطمینان حاصل کنید.
۲ با توجه به ایده قبلی درمسئله سریع‌ترین تایپیست کدام ایده بهتر است؟ در کلاس بحث کنید.

پژوهش

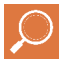

در مورد استارت آپ ویکند (Startup Weekend) تحقیق کنید.

الگوریتم (Algorithm)

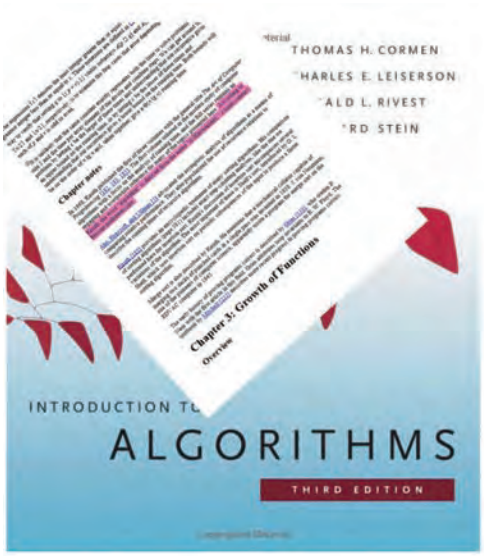

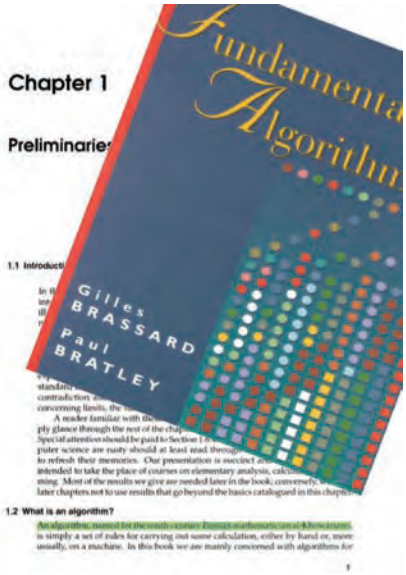

عکس پروفایل مهندس امیدزاده در یکی از شبکه‌های اجتماعی نظر دانا را جلب می‌کند. بعضی از خطوط در تصویر رنگی شده‌اند. دانا در مورد آنها از هنرآموز خود سؤال می‌کند. مهندس امیدزاده توضیح می‌دهد که با کمی‌دقت می‌تواند کلمه "al-Khowarizmi" را در متون رنگی پیدا کند. کلمه‌ای که به دفعات در منابع علمی‌جهان تکرار شده است. او ابوجعفر محمد بن‌موسی خوارزمی، ریاضی‌دان، ستاره‌شناس و جغرافی‌دان نامی‌ایران است. واژه الگوریتم از نام او گرفته شده است. کتاب جبر و مقابله خوارزمی از کتاب‌های تأثیرگذار در زمینه ریاضیات است. شیوه حل مسئله در آن کتاب، امروزه الگوریتم نامیده می‌شود.

الگوریتم برای بیان حل مسئله به‌کار می‌رود. با ظهور نمادها در ریاضیات، استفاده از آن برای مدتی کنار گذاشته شد. اما با ظهور ماشین‌های محاسباتی دوباره موردتوجه قرار گرفت. اگر نتوان حل مسئله‌ای را با این شیوه بیان کرد، آن مسئله را **محاسبه‌ناپذیر** می‌گویند. الگوریتم‌ها متون دقیقی هستند که شروع و پایان و ترتیب و توالی جمله‌ها در آنها از اهمیت بالایی برخوردار است.

در این پودمان بیشتر به **فهمیدن مسئله** و **طراحی نقشه** پرداخته می‌شود. بنابراین برای نوشتن الگوریتم می‌توان به‌طور خلاصه عمل کرد. از این رو سه‌گام زیر دنبال می‌شود:

گام اول: خروجی‌ها کدام‌اند؟

گام دوم: ورودی‌ها کدام‌اند؟

گام سوم: ارتباط ورودی‌ها با خروجی‌ها چیست؟ این ارتباط با توجه به شرایط مسئله شکل می‌گیرد. این گام شامل پردازش‌های یک الگوریتم یا روندنما است.

الگوریتم معمای گرگ و گوسفند و کلم: کشاورزی می‌خواهد یک گرگ، یک گوسفند و یک بسته کلم را از یک سمت رودخانه به سمت دیگر ببرد. قایق او گنجایش حمل یکی از اینها را دارد. اگر کلم را حمل کند و گرگ و گوسفند تنها بمانند، گرگ گوسفند را می‌خورد. اگر گرگ را حمل کند، گوسفند کلم را می‌خورد. چگونه این سه را به آن‌طرف رودخانه منتقل کند؟

شناخت مسئله	**خروجی‌ها:** انتقال گرگ و گوسفند و کلم به طرف دیگر رودخانه **ورودی‌ها:** گرگ و گوسفند و کلم در این سمت رودخانه
الگوریتم	۱- شروع ۲-گوسفند را با خود به آن‌طرف می‌برد و خالی برمی‌گردد. ۳- گرگ را به آن‌طرف می‌برد و گوسفند را برمی‌گرداند. ۴- کلم را به آن‌طرف می‌برد و خالی برمی‌گردد. ۵- گوسفند را به آن‌طرف می‌برد. ۶- پایان

فیلم

پویانمایی «اجرای الگوریتم نمونه»

الگوریتم: روشی گام به گام برای حل مسئله (Step By Step)

- هر الگوریتم دارای شروع و پایان است و پس از تعداد محدودی گام یا مرحله خاتمه می‌یابد. هرچند ممکن است تعداد این مراحل بسیار زیاد باشد.
- هر گام از الگوریتم باید دارای تعریفی روشن و قابل انجام باشد.
- الگوریتم شامل هیچ یا چندین ورودی (Input) است.
- الگوریتم یک یا چندین خروجی (Output) دارد.
- الگوریتم باید با توجه به محدودیت‌های مجری آن طراحی شود تا قابل انجام باشد.

یادداشت

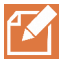

اگر ویژگی محدودیت مجری الگوریتم نادیده گرفته شود، مرحله **اجرای نقشه** به‌نتیجه نمی‌رسد. پس راه‌حل‌هایی که اجرای آن غیر ممکن است را الگوریتم نمی‌دانند.

فعالیت کلاسی

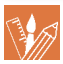

۱ در راه حل معمای گرگ و گوسفند و کلم ویژگی‌های فوق را بررسی کنید. آیا یک الگوریتم است؟

۲ الگوریتمی برای اجرا به دو تن کاغذ و صدها سال محاسبه نیاز دارد. با توجه به انسان بودن مجری آن، می‌توان آن را الگوریتم دانست؟ در مورد پاسخ خود توضیح دهید.

الگوریتم محاسبه نمره پایانی: در پودمان حل مسئله، یک هنرجو نمره مستمر ۴/۵ و نمره شایستگی ۲ را کسب کرده است. نمره پایانی پودمان هنرجو چند است؟	
شناخت مسئله	**خروجی‌ها:** نمره پایانی پودمان **ورودی‌ها:** نمره مستمر۴/۵، نمره شایستگی ۲
طراحی نقشه	۱- شروع ۲- نمره ۲ را پنج برابر کن. ۳- حاصل را با ۴/۵ جمع کن. ۴- نتیجه محاسبه را در کارنامه درج کن. ۵- پایان

در دنیای رایانه برای اعشار از نقطه استفاده می‌شود. علامت / نماد تقسیم است.
اگر بخواهیم این الگوریتم دو نمره مستمر و نمره شایستگی را از ورودی دریافت کند. باید به‌جای نمره ۴/۵ از عبارت «نمره مستمر» و به جای نمره ۲ عبارت «نمره شایستگی» قرار گیرد.
این دو عبارت همان مفهوم **متغیر** است. **متغیر**ها، نمادهایی برای بیان مقادیر معین هستند.

طراحی نقشه	۱- شروع ۲- **نمره مستمر** را دریافت کن. ۳- **نمره شایستگی** را دریافت کن. ۴- **نمره شایستگی** را پنج برابر کن. ۵- حاصل را با **نمره مستمر** جمع کن. ۶- نتیجه محاسبه را در کارنامه درج کن. ۷- پایان

در الگوریتم صفحه قبل در هر مرحله یک عملیات انجام می‌شود. اما می‌توان چندین عملیات را در یک مرحله از الگوریتم قرار داد. باید دقت کرد که با این کار، انجام هیچ‌کدام از مراحل دچار اشکال نشود و نیز ترتیب عملیات در جمله‌بندی رعایت شود.

تقسیم طراحی یک الگوریتم به سه واحد ورودی، پردازش و خروجی، خوانایی آن را بالا برده و بهبود الگوریتم را نیز ساده‌تر می‌سازد.

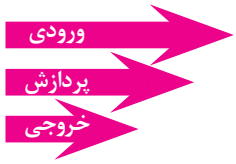

طراحی نقشه	۱- شروع ۲- نمره مستمر و شایستگی را دریافت کن. ۳- نمره مستمر را با پنج برابر نمره شایستگی جمع کن. ۴- نتیجه محاسبه را در کارنامه درج کن. ۵- پایان

برای نوشتن الگوریتم این نکات درنظر گرفته شود:

- برای ورودی‌ها و خروجی‌ها از متغیرها استفاده شود.
- برای جمع از نماد «+»، تفریق «-»، ضرب «*» و تقسیم «/» استفاده شود.
- برای بیان ترتیب اجرا در عملیات ریاضی از پرانتز استفاده شود.
- در جدول زیر نمادهایی معرفی شده است. با این نمادها الگوریتم‌های فارسی بازنویسی می‌شود.

کلمات کلیدی				متغیرها			نمادهای ریاضی			
خروجی	ورودی	شروع	پایان	نمره	نمره مستمر	نمره شایستگی	جمع	ضرب	تفریق	تقسیم
Output	Input	Start	End	score	middleScore	meritScore	+	*	—	/

استفاده از موارد فوق در الگوریتم زیر مشاهده می‌شود. این الگوریتم شبیه کدهای برنامه است و اصطلاحاً به آن **شبه کد** (Pseudo code) گفته می‌شود.

طراحی نقشه	1- **Start** 2- **Input** middleScore , meritScore 3- score ⟵ middleScore + 5* meritScore 4- **Output** score 5- **End**

فعالیت کلاسی

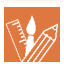

در مرحله سوم چرا برای ضرب پرانتزگذاری انجام نشده است؟ ترتیب انجام عملیات کدام است؟

الگوریتم حدس‌کولاتز: الگوریتمی بنویسید که یک عدد طبیعی از ورودی را دریافت کند و براساس روش کولاتز عدد بعدی را مشخص نماید.		
شناخت مسئله	**خروجی‌ها:** حدس عدد بعدی **ورودی‌ها:** یک عدد طبیعی یا عدد صحیح مثبت	
طراحی نقشه	در حدس کولاتز اگر عدد ورودی زوج (Even) یا فرد (Odd) باشد، شیوه محاسبه عدد بعدی متفاوت است. پس بهتر است دو الگوریتم متفاوت داشته باشیم.	
	الگوریتم ورودی فرد	**الگوریتم ورودی زوج**
	1- **Start** 2- **Input** number 3- nextNumber ← 3*number+1 4- **Output** nextNumber 5- **End**	1- **Start** 2- **Input** number 3- nextNumber ← number / 2 4- **Output** nextNumber 5- **End**

دستور شرطی دستوری است که با اگر **(if)** شروع می‌شود. درصورتی‌که شرط برقرار باشد عملیات آن انجام می‌شود و درغیر این صورت **(else)** عملیات دیگری انجام می‌شود. با دستورات شرطی می‌توان چند الگوریتم با شرایط مختلف را به یک الگوریتم تبدیل کرد و تشخیص شرایط را به این دستور سپرد.

	الگوریتم به زبان فارسی	**شبه کد**
طراحی نقشه	۱- شروع ۲- عددی طبیعی را دریافت کن. ۳- **اگر** عدد بر دو بخش‌پذیر است عدد را بر دو تقسیم کن **در غیر این صورت** به سه برابر عدد یکی اضافه کن ۴- عدد حاصل را نمایش بده. ۵- پایان	1- **Start** 2- **Input** number 3- **if** (number % 2 = 0) nextNumber ← number / 2 **else** nextNumber ← 3*number + 1 4- **Output** nextNumber 5- **End**

نماد «٪» باقی‌مانده را محاسبه می‌کند. اگر عددی به دو بخش‌پذیر(زوج) باشد باقی‌مانده آن صفر است و در غیر این صورت(فرد) باقی‌مانده یک است. نماد « = » برای سنجش مساوی بودن دو مقدار به‌کار می‌رود و از نماد «←» برای مقداردهی متغیرها استفاده می‌شود.

فعالیت کلاسی

اگر در الگوریتم فوق عبارت « در غیر این‌صورت» حذف شود، چه تغییری در الگوریتم ایجاد می‌شود؟

فعالیت‌منزل

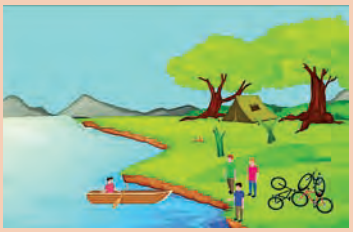

۱ الگوریتم معمای دوچرخه و مسافر: سه دوچرخه و سه مسافر در یک‌طرف رودخانه قرار دارند. این دوچرخه‌ها و مسافرها باید با قایق به آن‌طرف رودخانه بروند. قایق هربار می‌تواند یک یا دو گزینه (مسافر یا دوچرخه) را جابه‌جا کند. در هیچ مکانی نباید تعداد دوچرخه‌ها ازتعداد مسافرهابیشتر باشد.
الگوریتم این مسئله را بنویسید؟

شناخت مسئله	خروجی‌ها: ورودی‌ها:
طراحی نقشه	

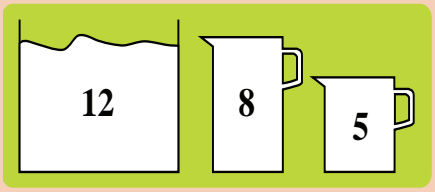

۲ **معمای ظرف‌های شیر:** صاحب یک گاو ۱۲ لیتر شیر دوشیده است. شیر در یک منبع بزرگ نگهداری می‌شود. او یک ظرف ۵ لیتری و یک ظرف ۸ لیتری را دراختیار دارد و می‌خواهد دقیقاً ۶ لیتر از شیر را به ظرف بزرگ‌تر (۸لیتری) منتقل کند. چگونه این کار را انجام می‌دهد

شناخت مسئله	خروجی‌ها: ورودی‌ها:
طراحی نقشه	

۳ آیا شرط قبولی در یک پودمان را می‌دانید؟ برای آن الگوریتمی بنویسید.

شناخت مسئله	خروجی‌ها: ورودی‌ها:
طراحی نقشه	

روندنما (Flowchart)

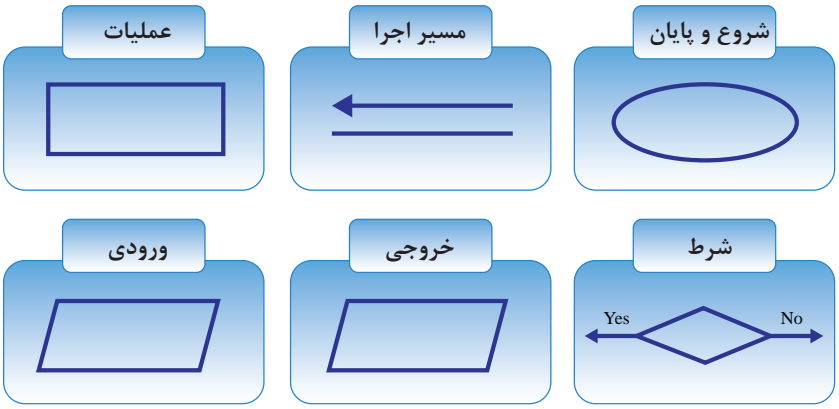

روند نما نموداری برای نمایش یک الگوریتم است. این نمودار جریان کاری یک الگوریتم را به تصویر می‌کشد و به‌صورت بصری مسیر حرکت داده‌ها را نشان می‌دهد. در روندنما از نمادهای گرافیکی استاندارد استفاده می‌شود (شکل ۳).

شکل ۳ـ نمادهای گرافیکی روندنما

روندنما و الگوریتم محاسبه نمره پایانی:

1- **Start**

2- **Input** middleScore , meritScore

3- score ⟵ middleScore +5 * meritScore

4- **Output** score

5- **End**

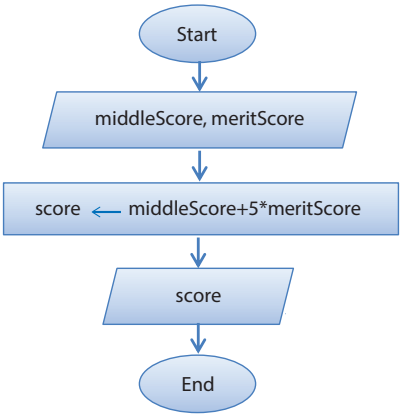

طراحی نقشه

روندنما و الگوریتم حدس کولاتز:

1- **Start**

2- **Input** number

3- **if** (number % 2 = 0)

nextNumber ⟵ number / 2

else

nextNumber ⟵ 3*number + 1

4- **Output** nextNumber

5- **End**

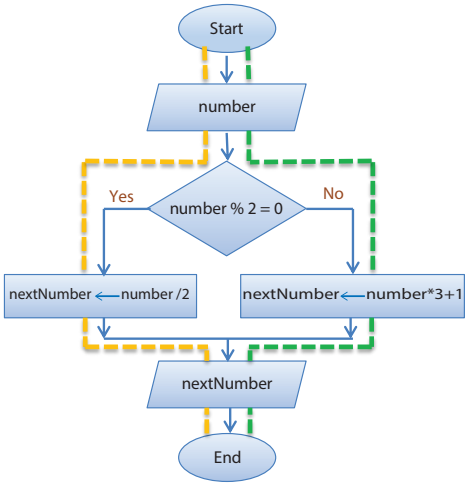

طراحی نقشه

روندنمای حدس کولاتز دو مسیر اجرا دارد. مسیر نارنجی برای ورودی زوج و مسیر سبز برای ورودی فرد است. تصمیم‌گیری(شرط) برای انتخاب مسیر در لوزی انجام می‌شود. هر شرط یک مسیر به برنامه اضافه می‌کند و در اجرا به ازای هر ورودی یکی از مسیرها اجرا می‌شود.

پژوهش

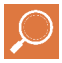

چگونه در رایانه می‌توان دو مجری برای اجرای روندنما داشت؟

روندنما و الگوریتم سریع‌ترین تایپیست: شرکتی قصد دارد یک تایپیست استخدام کند. ملاک استخدام سرعت تایپ (تعداد کلمه در دقیقه) است و دو متقاضی برای استخدام وجود دارد. روندنمایی برای تشخیص بیشترین سرعت تایپ رسم کنید. سرعت تایپیست اول a و سرعت تایپیست دوم b در نظرگرفته می‌شود.

با توجه به روندنمای داده شده، الگوریتم را بنویسید.

1- Start 2-	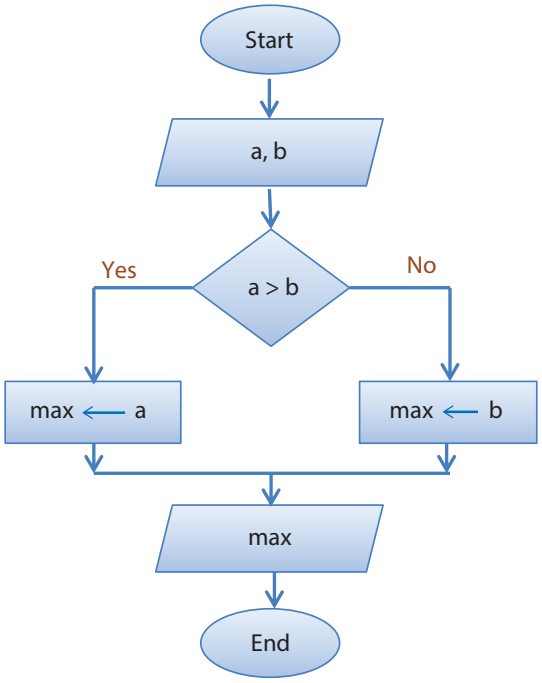	طراحی نقشه

فعالیت کلاسی

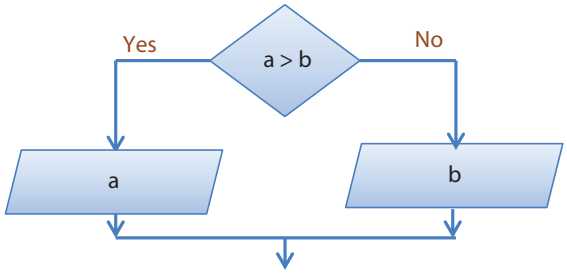

در روندنمای صفحه قبل به چه دلیل از متغیر max استفاده می‌شود؟ آیا نمی‌توان مانند روندنمای زیر از متغیرهای a و b برای نمایش در خروجی استفاده کرد؟

فعالیت کلاسی

روندنما و الگوریتم سریع‌ترین تایپیست را برای سه متقاضی بنویسید.

1- Start

2-

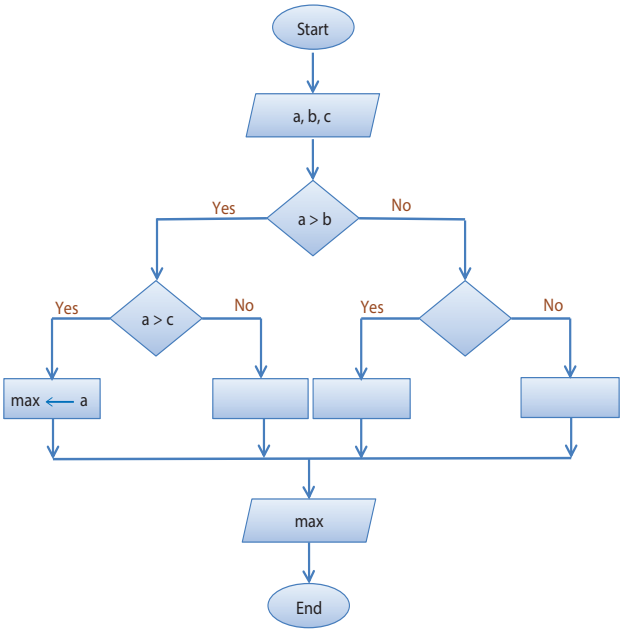

فعالیت‌منزل

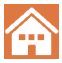

۱ روندنمایی رسم کنید که سال تولد سه نفر را از ورودی بخواند و سن بزرگ‌ترین فرد را نمایش دهد. الگوریتم آن را نیز بنویسید.

1-

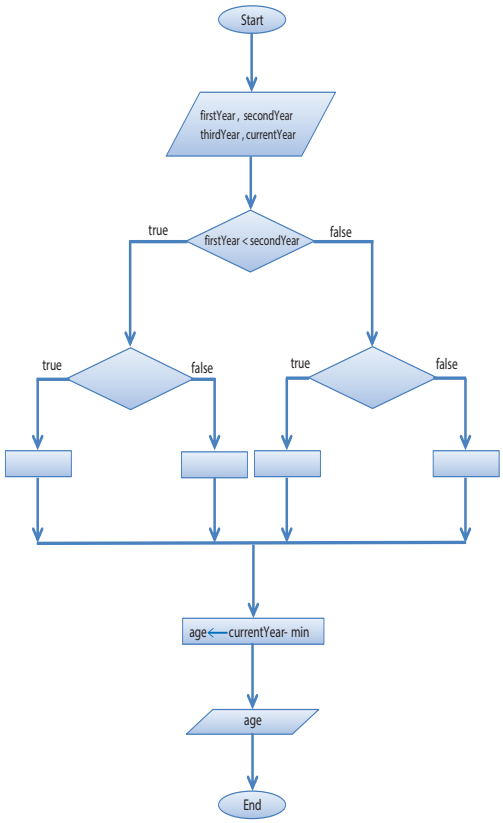

۲ روندنما و الگوریتم سریع‌ترین تایپیست را برای چهار متقاضی بنویسید.

۳ با توجه به روش دوم مسئله سریع‌ترین تایپیست، برای دو تایپیست، الگوریتم و روندنما طراحی کنید.
راهنمایی: برای پیاده‌سازی عبارت «او یکی از کارت‌ها را پیش خود نگه داشت» بهتر است مقدار نوشته شده روی یکی از کارت‌ها را در متغیر Max قرار دهید.

توسعه و تعمیم الگوریتم

برای طراحی یک الگوریتم پیچیده نیازی به پیچیده فکر کردن نیست. الگوریتم‌های پیچیده ازکنار هم قرار دادن الگوریتم‌های ساده ایجاد می‌شوند. برنامه‌های بزرگ مانند یک جورچین هستند. ابتدا الگوریتم‌های کوچک‌تر (قطعات جورچین) طراحی می‌شوند. سپس این قطعات کنار هم قرارگرفته و برنامه اصلی را ایجاد می‌کنند.

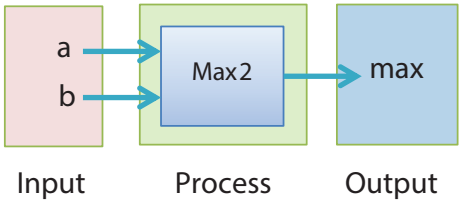

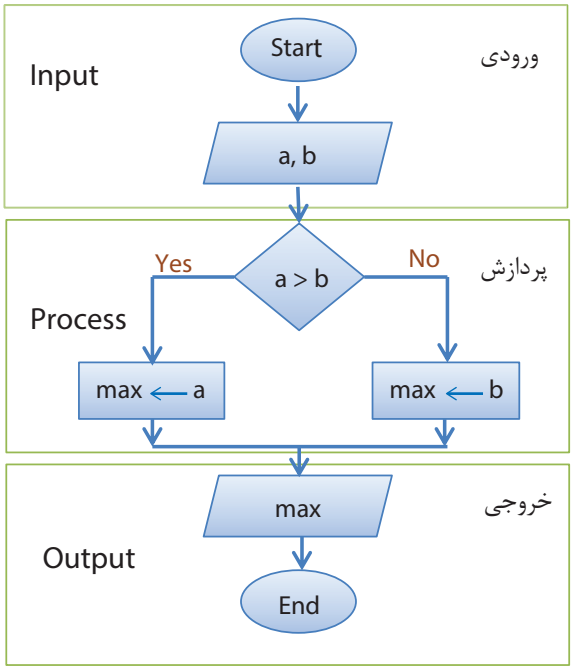

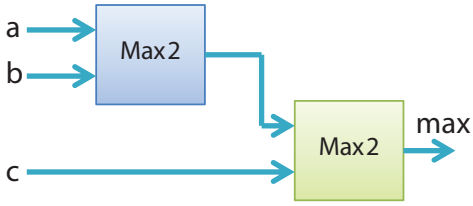

مسئله سریع‌ترین تایپیست را به خاطر آورید. ابتدا مسئله برای دو تایپیست حل شد و سپس روندنما برای سه تایپیست رسم شد. اگر لازم باشد که برای تعداد تایپیست بیشتری روندنما رسم شود، کار بسیار پیچیده خواهد شد. برای حل این مسئله با تعداد متقاضی بیشتر به‌صورت زیر عمل می‌شود:

با درنظر گرفتن سه واحد ورودی، پردازش و خروجی مجزا در طراحی، امکان تعمیم الگوریتم فراهم می‌شود. روندنمای سریع‌ترین تایپیست برای دو متقاضی Max2[1] نامیده شد. با ترکیب دو Max2 می‌توان سریع‌ترین تایپیست را از میان سه متقاضی تشخیص داد.

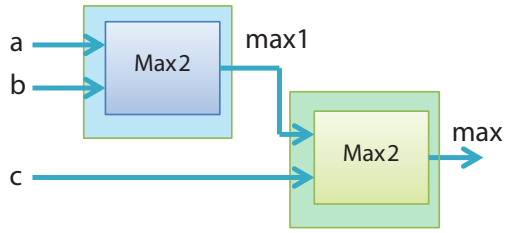

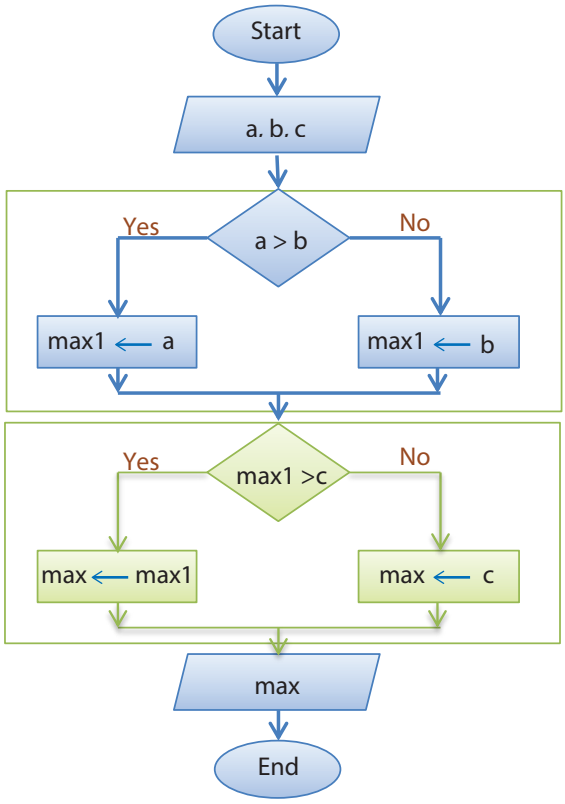

۱ـ منظور از ۲ در انتهای نام بیشترین دو عدد است. برای i عدد می‌توان از نام Maxi استفاده کرد.

فعالیت گروهی

۱ به کمک هنرآموز بررسی کنید اگر به‌جای max1 در روندنمای بالا همان max را قرار دهیم آیا روندنما درست است؟ درصورت تأیید این موضوع آیا می‌توان روندنما را ساده‌تر کرد؟

۲ به چند گروه تقسیم شوید با استفاده از Max2، جمع و تفریق، یک روندنما برای محاسبه Min2 طراحی کنید. نباید در طراحی Max2 تغییری ایجاد شود زیرا با این روش طراحی Min2 ساده است.

توجه: گروه‌ها می‌توانند این فعالیت را در چند روز انجام دهند. پس از جمع‌بندی آن توسط مدیر و دبیر گروه آن را در کلاس به‌صورت مکتوب ارائه دهند.

فعالیت‌منزل

۱ با روش بالا، سریع‌ترین تایپیست را از میان ۴ متقاضی مشخص کنید. دو ایده برای حل این مسئله ارائه کنید سپس روندنمای آن را رسم کنید.

۲ برای Max2 در منزل چند نمونه روندنما در کاغذهای مختلف رسم کنید. سپس با برش و چسباندن آن روی یک مقوا Max3 ، Max4 و Max5 را طراحی کنید.

مسئله اردوی هنرجویی: هنرستان فنی ایران تصمیم به برگزاری یک اردوی تفریحی دارد. شرط شرکت در اردو داشتن رضایت والدین است. مدیر مدرسه به هنرجویان گفته است در صورتی اردو برگزار خواهد شد که حداقل دو نفر از هنرآموزان در این اردو حضور داشته باشند و هوا نیز آفتابی باشد. برای برگزاری اردو باید هر سه شرط برقرار باشد.

شناخت مسئله	**ورودی‌ها:** ✓رضایت والدین (parent): مقدار true به منزله داشتن رضایت والدین و false عدم رضایت والدین است. ✓ وضعیت هوا (sun): مقدار true هوای آفتابی وfalse هوای نامساعد را نشان می‌دهد. ✓ تعداد هنرآموزان (teacher): عددی صحیح مثبت است. **خروجی‌ها :** ✓ وضعیت اردو (camp): مقدار true به معنی برگزاری اردو و false به معنی لغو اردو است. **شرایط:** ✓ داشتن رضایت والدین (parent = true) ✓ هوای آفتابی (sun = true) ✓ همراهی حداقل دو هنرآموز (teacher>=2)

برای نمایش مفاهیمی‌که دو حالت دارند، می‌توانیم از yes/no ، on/off یا true/false استفاده کنیم. در زبان‌های برنامه‌نویسی عموماً از true/false استفاده می‌شود. true به معنی درست و false به معنی نادرست است. متغیر حاوی true/False متغیر منطقی نام دارد که می‌توانیم مقدار اولیه آن را false در نظر بگیریم. بهتر است مقداردهی اولیه هر متغیری را به‌صورت صریح انجام دهیم.

فعالیت کلاسی

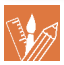

۱ جدول زیر را کامل کنید.

نمایش نمادین	مفهوم به زبان فارسی
parent = true	والدین رضایت دارند.
	والدین رضایت ندارند.
sun = false	
	هیچ همراهی ندارند.
teacher >= 3	
	دو همراه دارند.

۲ نمایش نمادین «والدین رضایت دارند و هوا ابری است» چگونه است؟

1- **Start** 2- **Input** parent, sun, teacher 3- **if** (parent = true) **if** ( ) **if** ( ) ..... **else** ..... **else** ..... **else** camp ← false 4- **Output** camp 5- **End**	۱- **شروع** ۲- رضایت والدین، وضعیت هوا و تعداد هنرجویان را **دریافت کن.** ۳- **اگر** والدین رضایت دارند. **اگر** هوا آفتابی است. **اگر** حداقل دو هنرآموز به اردو می‌آیند. اردو برگزار می‌شود. **در غیر این صورت** اردو برگزار نمی‌شود. **در غیر این صورت** اردو برگزار نمی‌شود. **در غیر این صورت** اردو برگزار نمی‌شود. ۴- **پایان**	**طراحی نقشه (الگوریتم)**
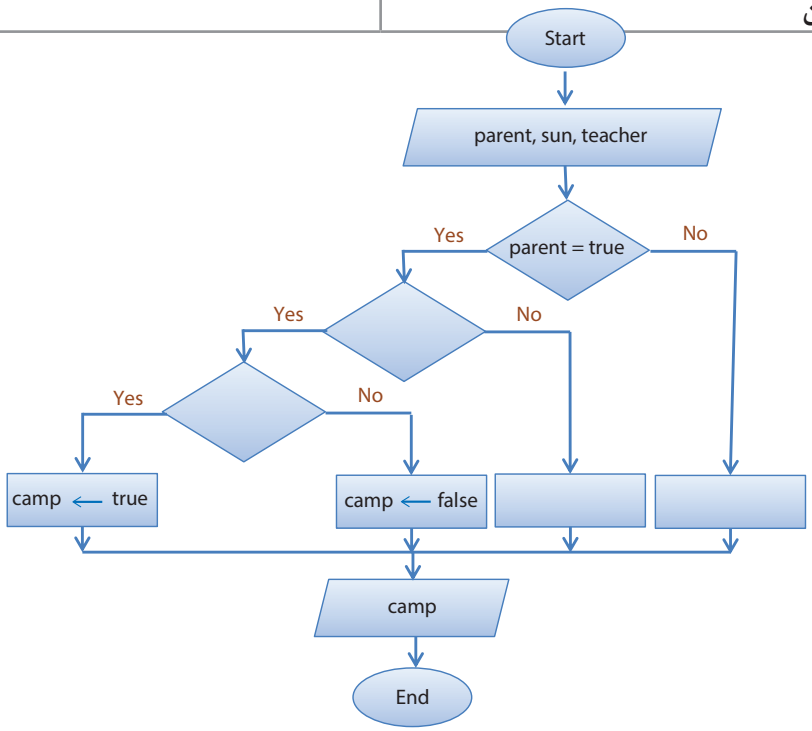		**طراحی نقشه (روندنما)**

فعالیت کلاسی

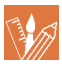

۱ الگوریتم و روندنمای اردوی دانش‌آموزی را کامل کنید.

۲ بررسی کنید که چه تفاوتی بین الگوریتم فارسی و شبه کد وجود دارد.

۳ نقشه دیگری برای این مسئله طرح کنید. (راهنمایی: به‌جای اینکه شرط بعدی به صورت تو در تو باشد هر شرط را پس از اتمام شرط دیگر قرار دهید.)

1- **Start**

2- **Input** parent, sun, teacher

3- **if** (parent = true) camp ⟵ true

4- **if** (……)

…..

……

7- **End**

۴ الگوریتم بالا را به صورت فارسی بنویسید و روندنمای آن را ترسیم کنید.

برای حالتی که سه شرط (parent = true, sun = true, teacher = 2) برقرار باشد مسیر حرکت با رنگ بنفش نشان داده شده است و نتیجه مطلوب یعنی برگزاری اردو حاصل می‌شود.

اجرای نقشه	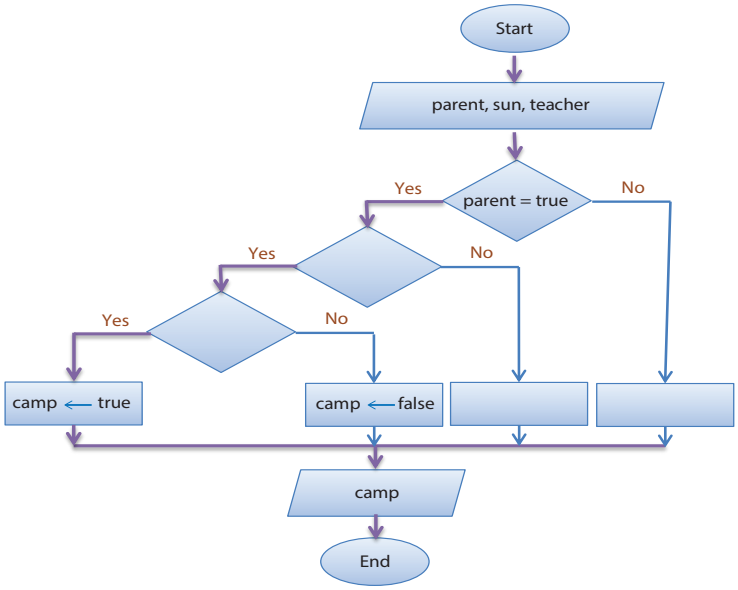
بازنگری	– آیا نقشه اوّل را تأیید می‌کنید؟ چرا؟ – آیا نقشه دوم را تأیید می‌کنید؟ چرا؟

فعالیت کلاسی

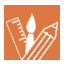

۱ برای حالات زیر نقشه صفحه قبل را بررسی کنید و مسیر آن را با یک رنگ مشخص کنید.

parent = false, sun = true, teacher = 3

parent = true, sun = true, teacher = 1

۲ برای مسیر باقی مانده یک شرط طراحی کنید.

parent = ?, sun = ?, teacher = ?

فعالیت‌منزل

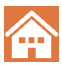

حالات فوق را در نقشه‌ای که طراحی کرده‌اید بررسی کرده و نظر خود را در مورد این نقشه بگویید.

به نظر می‌رسد که برگزاری یک اردوی ساده به نقشه‌ای پیچیده نیاز دارد و اگر کمی‌شرایط اردو را پیچیده‌تر کنیم به نقشه پیچیده‌تری نیاز است. در زبان روزمره، ما به سادگی این شرایط را درک می‌کنیم اما درک آن در یک ماشین محاسباتی پیچیده است.

انسان‌ها برای ارتباط با یکدیگر از زبان مشترک استفاده می‌کنند. الگوریتم و روندنما زبان مشترک همه برنامه‌نویسان هستند. برای اینکه در انتقال مفاهیم در یک زبان ابهام ایجاد نشود از منطق استفاده می‌شود. با استفاده از منطق راه حل‌ها ساده‌تر در قالب الگوریتم و روندنما بیان می‌شوند.

به متن ساده زیر که بخشی از یک گفتگوی روزانه هر شخصی می‌تواند باشد دقت کنید:

دیروز دانا با پدرش به خرید رفت. او یک دفتر نقاشی نیاز داشت. درحین انتخاب دفتر نقاشی یک دفترچه خاطرات نیز توجه او را به خود جلب کرد. پدر متوجه این موضوع شد و گفت: هم دفتر نقاشی و هم دفترچه خاطرات را برای او می‌خرد. دانا بسیار خوشحال شد چون متوجه شد که پدر مثل همیشه اگر امکان داشته باشد به خواسته‌های دانا احترام می‌گذارد.

چه چیزی در جمله پدر، دانا را متوجه خرید هردو دفتر کرد؟ حرف «وَ» این پیام را به دانا منتقل کرد. این نمونه‌ای از به‌کارگیری منطق است که در زبان انگلیسی به آن AND می‌گویند. زبان‌های برنامه‌نویسی نیز این عملگر را دارند. پس می‌توان از آن در بیان راه حل یک مسئله استفاده کرد.

به الگوریتم زیر دقت کنید:

1- **Start** 2- **Input** parent, sun, teacher 3- camp ⟵ (parent = true) **AND** (sun = true) **AND** (teacher >= 2) 4- **Output** camp 5- **End**	**طراحی نقشه (الگوریتم)**

فعالیت کلاسی

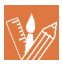

روندنمای الگوریتم صفحه قبل را رسم کنید.

شک ندارم که این راه حل شما را شگفت زده کرده است. بله! به سادگی این مسئله قابل حل بود به شرطی که بامنطق باشیم.

اگر پدر به دانا می‌گفت: **دفتر نقاشی یا دفترچه خاطرات را برایش می‌خرد.** مسئله فرق می‌کرد. دانا برای اینکه بداند پدر کدام را برایش می‌خرد باید تا زمان خرید صبر کند. ممکن است پدر دفتر نقاشی را بخرد. ممکن است دفترچه خاطرات را بخرد. این امکان نیز وجود دارد که هر دو را بخرد. این همه تفاوت به خاطر وجود «یا» است که در زبان انگلیسی به آن OR گفته می‌شود.

فعالیت‌منزل

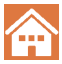

۱ اگر پدر می‌گفت: یا دفتر نقاشی یا دفترچه خاطرات را می‌خرم، چه برداشتی داشتید؟

۲ اگر پدر می‌گفت: دفتر نقاشی را می‌خرم و این طور نیست که بتوانم دفترچه خاطرات را هم بخرم. چه برداشتی داشتید؟

۳ نقشه دوم را که در منزل برای رفتن به اردو کشیده‌اید به زبان منطقی بنویسید.

۴ این مسئله را بدون استفاده از منطق و با استفاده از منطق حل کنید.

«هنرجویان هنرستان فنی ایران تصمیم گرفتند که به یک اردوی تفریحی بروند. اگرهنرجویی رضایت والدین را داشته باشد می‌تواند در این اردو شرکت کند. مدیر مدرسه به هنرجویان گفته است در صورتی اردو برگزار می‌شود که حداقل دو نفر از هنرآموزان شما را همراهی کرده و هوا آفتابی باشد یا دمای هوا کمتر از ده درجه نباشد.»

۵ برای مسئله سه تایپیست با استفاده از منطق، الگوریتم نوشته و روندنمای آن را رسم کنید.

جدول ارزشیابی پایانی

عنوان پودمان	تکالیف عملکردی (واحد یادگیری)	استاندارد عملکرد	نتایج مورد انتظار	شاخص تحقیق	نمره
پودمان دوم حل مسئله (الگوریتم و فلوچارت)	۱ـ حل مسئله به دو شیوه فردی و گروهی	حل مسئله و طراحی الگوریتم و فلوچارت	بالاتر ازحد انتظار	ـ ارزیابی مقایسه‌ای روش‌های حل مسئله ـ انتخاب روش مناسب در حل یک مسئله ـ توسعه و تعمیم الگوریتم به کمک کارگروهی ـ ساده‌سازی الگوریتم و روندنما	۳
	۲ـ ایجاد تفکر الگوریتمی در حل مسائل و رسم روندنما		درحد انتظار	ـ به‌کارگیری یکی از روش‌های حل مسئله فردی یا گروهی برای ارائه راه حل ـ طراحی الگوریتم و رسم روندنما برای بیان حل مسائل ـ به‌کارگیری شرط و عملگرهای منطقی در حل مسئله	۲
			پایین‌تر از حد انتظار	ـ تعیین ورودی و خروجی مسئله ـ نوشتن شبه کد برای یک الگوریتم نوشته شده	۱
نمره مستمر از ۵					
نمره واحد یادگیری از ۳					
نمره واحد یادگیری از ۲۰					

یادداشت:

پودمان سوم

حل مسئله (تبدیل مبناها)

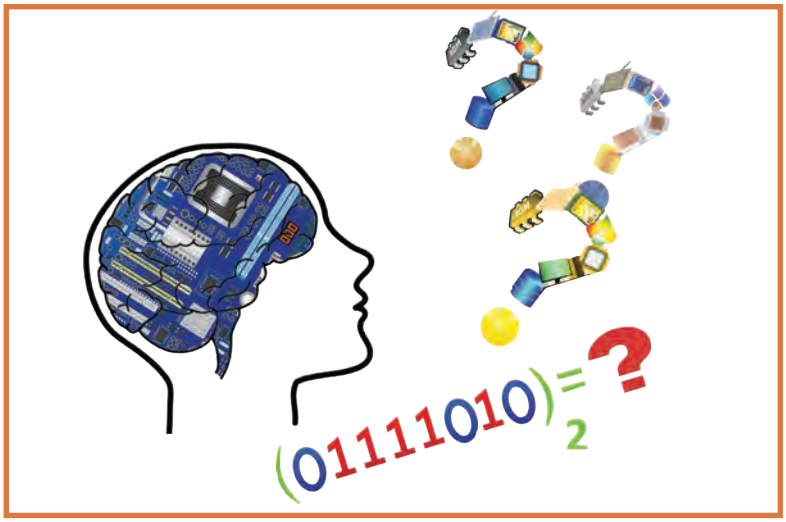

درهر شاخهٔ علمی، مفاهیم و اصولی وجود دارد که شناخت آنها کمک می‌کند، کاربست آن حوزه ثمربخش و مؤثر باشد. در این پودمان تمرکز بر طرح مفاهیم اولیه در حوزه مبناهای عددی و سیستم‌های عددی و کدگذاری است.

شایستگی‌هایی که در این پودمان کسب می‌کنید:

ـ تحلیل سیستم‌های عددنویسی مؤثر در رفتار رایانه

ـ کاربرد سیستم های عدد نویسی در رایانه

اساس کار رایانه

آیا تاکنون درباره اصطلاح دیجیتال و آنالوگ شنیده‌اید؟

برای اینکه بتوانیم عملکرد رایانه‌ها را مورد بررسی قرار دهیم باید تعریفی از یک سیستم دیجیتال داشته باشیم. واحد پردازش مرکزی و حافظه‌ها در رایانه ساختاری دیجیتالی دارند و بعضی از سخت‌افزارهای رایانه وظیفه تبدیل آنالوگ به دیجیتال و بالعکس را دارند. برای مثال وقتی شما بخواهید به کمک میکروفون صدای خود را ضبط کنید، صدای شما به‌صورت سیگنال‌های آنالوگ از میکروفون به رایانه منتقل می‌شود. برای ذخیره روی حافظه رایانه که ساختار دیجیتالی دارد از یک تبدیل‌کننده آنالوگ به دیجیتال استفاده شده است. به همین ترتیب برای گوش دادن به این پرونده صوتی از طریق بلندگو، به تبدیل‌کننده دیجیتال به آنالوگ نیاز است. سیستم‌های دیجیتال اطلاعات را بر مبنای ۰ و ۱ ارائه و پردازش می‌کنند.

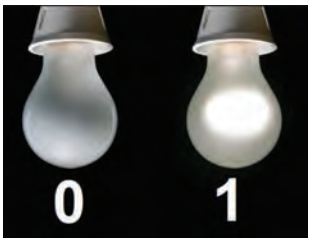

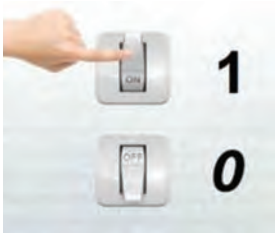

در یک لامپ معمولی با تغییر وضعیت کلید، لامپ روشن یا خاموش می‌شود. در رایانه قطع و وصل بودن با تعیین سطح ولتاژ مشخص می‌شود. در وسایل الکترونیکی، ترانزیستور کار کلید را با سرعت خیلی بالا انجام می‌دهد. مدارهای مجتمع و تراشه‌ها از تعداد زیادی ترانزیستور استفاده می‌کنند. برای نمونه **CPU** مدل **Core i7** حدود دو میلیارد ترانزیستور دارد.

صفر و یک، نمادهای سیستم شمارش دودویی هستند. در سیستم دودویی همه اعداد و حروف را می‌توان به‌صورت تعدادی از صفر و یک‌های پشت سر هم نمایش داد. اساس محاسبات و پردازش‌ها، در سیستم‌های رایانه‌ای نیز بر مبنای سیستم دودویی است. زیرا پیاده‌سازی این سیستم به‌وسیله تجهیزات الکترونیکی بسیار ساده‌تر از دیگر سیستم‌های عددی است.

سیستم اعداد

در طول روز ما بارها از اعداد برای شمارش استفاده می‌کنیم؛ برای مثال عدد ۲۳۵ را می‌خوانیم دویست و سی‌وپنج. این شیوه خواندن عدد که ما بدون فکر کردن و برحسب عادت انجام می‌دهیم، به دلیل وجود دسته‌های ده‌تایی از اعداد است.

یکی	ده‌تایی	صدتایی
۵	۳	۲

سیستم شمارش بالا را سیستم ده‌دهی (Decimal) می‌نامند. ما برای شمارش‌های متداول در زندگی روزمره، از سیستم ده‌دهی استفاده می‌کنیم که شامل ده رقم ۰ تا ۹ است.

فیلم

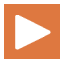

پویانمایی «شمارش»

سیستم‌های عددنویسی بر اساس شمارش مبناهای متفاوت دسته‌بندی می‌شوند. در سیستم دودویی مبنای ۲ و در سیستم ده‌دهی مبنای ۱۰ و در سیستم شانزده‌تایی مبنای ۱۶ اساس شمارش است. هر سیستم عددنویسی، شامل یک عدد پایه یا مبنا و مجموعه‌ای از ارقام است که به تعداد عدد مبنا عضو دارد. در سیستم عددنویسی ده‌دهی مبنا عدد ۱۰ است و ارقام آن مجموعه {۹ و ۸ و ۷ و ۶ و ۵ و ۴ و ۳ و ۲ و ۱ و ۰} است؛ یعنی در سیستم عددنویسی ده‌دهی ارقام اعداد نمی‌توانند خارج از مجموعه یادشده باشند و هر عددی در این سیستم از کنار هم قرار گرفتن این ارقام ایجاد می‌شود. برای نمونه ۲۵۷۸ شامل ارقام ۲، ۵، ۷ و ۸ است.

فعالیت کلاسی

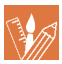

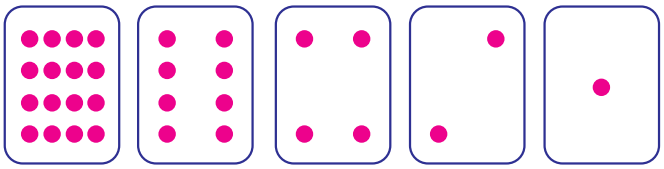

یک مجموعه پنج تایی کارت مانند شکل زیر داریم که یک طرف آنها نقطه‌دار و طرف دیگر خالی است. از پنج هنرجو می‌خواهیم کارت‌ها را به ترتیب زیر از راست به چپ برای بقیه هم‌کلاسی‌هایشان مقابل کلاس نگه دارند.

۱ تعداد نقطه‌های کارت بعدی را حدس بزنید. آیا الگویی برای نشان دادن کارت بعدی وجود دارد؟

۲ با جمع کردن تعداد نقطه‌های برخی از کارت‌ها می‌توانیم برای ساختن سایر اعداد از آنها استفاده کنیم. با هم‌کلاسی خود اعداد ۶، ۱۵ و ۲۱ را نشان دهید.

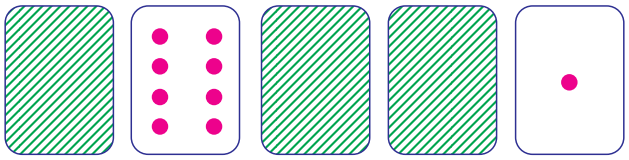

اگر کارتی که به پشت است را با صفر، و زمانی که نقطه‌های روی کارت دیده می‌شوند با یک نشان دهیم، سیستم عددی دودویی ایجاد می‌شود. برای نمونه ترتیب قرار گرفتن کارت به شکل زیر برای نمایش عدد ۹ استفاده می‌شود.

0 1 0 0 1 =9

۳ کارت‌ها را روی میز بچینید و اعداد مبنای دو ۰۱۰۰۱، ۱۰۱۰۱ و ۱۱۱۱۱ را بسازید. هر کدام از این اعداد در سیستم نمایش دودویی معادل چه عددی در سیستم نمایش ده‌دهی است؟

۴ عددهای ۳، ۱۲ و ۱۹ را با استفاده از کارت‌ها نمایش دهید.

کنجکاوی

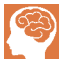

۱ بزرگ‌ترین و کوچک‌ترین عددی که با این کارت‌ها می‌توان ساخت چه اعدادی است؟
۲ عددهای ۱، ۲، ۳ و ۴ را به ترتیب بسازید. آیا می‌توان روش منطقی و قابل اطمینانی برای برگرداندن کارت‌ها پیدا کرد به‌طوری‌که هر عدد یک واحد افزایش یابد؟
۳ برای ساختن عدد ۳۳ به چند کارت نیاز هست؟ کارت‌ها را به ترتیب قرار داده و معادل ۰ و ۱ آن را بنویسید.

در سیستم دودویی به هرکدام از صفرها یا یک‌ها، یک بیت (**bit**)[1] می‌گویند.

دروازهٔ منطقی

دروازه‌های منطقی (Logic Gates) اساس کار رایانه‌ها است. به عبارت دیگر، یک رایانه از تعدادی دروازه‌های منطقی تشکیل شده است. یک دروازه منطقی:

- یک مدار الکترونیکی است که یک یا چند ورودی و فقط یک خروجی دارد و این ورودی و خروجی‌ها فقط ۰ و ۱ هستند.
- از قطعات الکترونیکی مانند دیود، مقاومت و ترانزیستور تشکیل شده است و از مبنای سیستم دودویی پیروی می‌کند.
- به صورت مدارات مجتمع یا **IC** ایجاد می‌شود و در بازار وجود دارد.

حتماً تاکنون با خودرو سفر کرده‌اید. در بعضی از خودروها وقتی یکی از ۴ درب خودرو باز باشد یک چراغ به‌عنوان هشداردهنده وجود دارد. اگر ۴ درب را به‌عنوان ورودی و با مقادیر ۰ به ازای بسته بودن و ۱ به ازای باز بودن درب و چراغ نشانگر را به‌عنوان خروجی در نظر بگیریم معادل مدل خاصی از یک دروازه منطقی است.

یادداشت

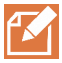

ـ برای تشخیص اعداد در مبناهای مختلف، ارقام را داخل پرانتز نوشته و مبنا را خارج از پرانتز به‌صورت اندیس می‌نویسیم مانند $(۱۱۰۱)_۲$
ـ اگر عددی را بدون تعیین مبنا بنویسیم، در مبنای ۱۰ خواهد بود؛ مانند ۲۳۴.

عدد $(۱۱۰۱)_۲$ به‌صورت «یک‌یک صفر یک» در مبنای دو خوانده می‌شود. عدد $(۱۱۰۱)_{۱۰}$ به‌صورت هزار و صد و یک خوانده می‌شود.

در سیستم عددنویسی، هر رقم دارای دو ارزش است:

الف) ارزش مطلق

ب) ارزش مکانی

برای تعیین ارزش مکانی ابتدا باید رقم‌های عدد را از سمت راست به چپ شماره‌گذاری کرد (تعیین مرتبه) و این شماره از عدد صفر شروع می‌شود. اگر عدد مبنا را به توان مرتبه برسانید، ارزش مکانی رقم مشخص می‌شود.

برای مثال مرتبه ارقام عدد ۸۶۲۴ به‌صورت روبه‌رو مشخص می‌شود.

مرتبه	۰	۱	۲	۳
عدد ده‌دهی	۴	۲	۶	۸

در این جدول رقم ۶ دارای ارزش مطلق ۶ و مرتبه ۲ است و ارزش مکانی آن $۱۰^۲$ است.

۱ـ واژه bit از واژگان binary digit اقتباس شده است.

فعالیت کلاسی

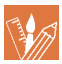

ارزش مطلق و ارزش مکانی ارقام ۴، ۲ و ۸ را در عدد ۸۶۲۴ تعیین کنید.

کنجکاوی

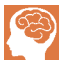

با ارزش‌ترین رقم در عدد ۲۷۴۶۸، رقم ..... است.

یادداشت

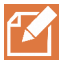

برای محاسبه ارزش هر رقم در سیستم ده‌دهی، اولین رقم سمت راست در $۱۰^{۰}$، دومین رقم سمت راست در $۱۰^{۱}$ و سومین رقم سمت راست در $۱۰^{۲}$ .... ضرب می‌شود و به همین ترتیب ادامه پیدا می‌کند.

جدول ارزش مکانی عدد ۸۶۲۴

با توجه به جدول ارزش مکانی، تجزیه عدد ۸۶۲۴ در سیستم عددنویسی ده‌دهی به‌صورت زیر خواهد شد.

یکان ($۱۰^{۰}$)	دهگان ($۱۰^{۱}$)	صدگان ($۱۰^{۲}$)	هزارگان ($۱۰^{۳}$)
۴	۲	۶	۸

مرتبه عدد ۸ — مرتبه عدد ۶ — مرتبه عدد ۲ — مرتبه عدد ۴

$$۸ \times ۱۰^{۳} + ۶ \times ۱۰^{۲} + ۲ \times ۱۰^{۱} + ۴ \times ۱۰^{۰} = ۸۰۰۰ + ۶۰۰ + ۲۰ + ۴ = ۸۶۲۴$$

ارزش مکانی عدد ۸ — ارزش مکانی عدد ۶ — ارزش مکانی عدد ۲ — ارزش مکانی عدد ۴

سیستم عددنویسی دودویی (Binary System)

سیستم عددنویسی مبنای دو از رقم‌های صفر و یک {۱ و ۰}تشکیل شده است که مبنای کار رایانه‌هاست و الفبای زبان رایانه نامیده می‌شود. هر عدد در سیستم عددنویسی دودویی فقط می‌تواند شامل ارقام ۰ یا ۱ باشد.

در سیستم عددنویسی مبنای دو، ارزش مطلق هر رقم می‌تواند ۰ یا ۱ باشد و برای تعیین ارزش مکانی یک رقم ابتدا باید مرتبه عدد را تعیین کرد، سپس عدد ۲ را به توان مرتبه رساند و ارزش هر رقم از حاصل‌ضرب ارزش مطلق عدد در ارزش مکانی عدد حاصل می‌شود.

با جمع ارزش ارقام یک عدد در سیستم عددنویسی مبنای دو، معادل ده‌دهی آن عدد به‌دست می‌آید.

مثال: معادل ده‌دهی عدد $(۱۱۰۱)_۲$ را به‌دست آورید.

یکان ($۲^۰$)	دوگان ($۲^۱$)	چهارگان ($۲^۲$)	هشت‌گان ($۲^۳$)
۱	۰	۱	۱

مرتبه عدد ۱ مرتبه عدد ۰ مرتبه عدد۱ مرتبه عدد ۱

$$۱ \times ۲^۳ + ۱ \times ۲^۲ + ۰ \times ۲^۱ + ۱ \times ۲^۰ = ۱ \times ۸ + ۱ \times ۴ + ۰ \times ۲ + ۱ \times ۱ = ۸ + ۴ + ۰ + ۱ = ۱۳$$

ارزش مکانی عدد ۱ ارزش مکانی عدد ۰ ارزش مکانی عدد ۱ ارزش مکانی عدد ۱

برای سهولت کار، بالای هر رقم ارزش مکانی آن را بنویسید و ارزش مکانی رقم‌هایی که یک هستند را با هم جمع کنید.

$$\overset{۸}{(۱}\ \overset{۴}{۱}\ \overset{۰}{۰}\ \overset{۱}{۱)_۲} = ۸+۴+۱=۱۳$$

با تغییر مبنای عدد، ماهیت آن عوض نمی‌شود؛ بلکه فقط شکل نمایش آن تغییر می‌کند، بنابراین می‌توان نوشت:

$$(۱۱۰۱)_۲ = (۱۳)_{۱۰}$$

یادداشت

ارزش هر رقم در سیستم عددنویسی دودویی، ۲ برابر ارزش رقم سمت راست خودش است.
در سیستم ده‌دهی چطور؟

فعالیت کلاسی

معادل عدد $(۱۰۱۱۰۱)_۲$ در مبنای ۱۰ را محاسبه کنید. می‌توانید برای ارزش مکانی سیستم عددنویسی مبنای ۲، ۱۰ و ۱۶ از کتاب همراه هنرجو کمک بگیرید.

تبدیل عدد مبنای ۱۰ به ۲ به روش کاهش وزن ها

مثال: عدد ۵۳ از مبنای ۱۰ را به مبنای دو تبدیل کنید.

۱ توان‌های ۲ را بنویسید تا جایی که یک مرتبه از عدد ۵۳ بزرگ‌تر باشد.

۶۴	۳۲	۱۶	۸	۴	۲	۱

۲ بزرگ‌ترین توانی که کوچک‌تر از عدد ۵۳ است را پیدا کنید.

۳ در واقع یک بستهٔ ۳۲تایی بردارید و باقی‌مانده را به‌دست آورید ۲۱=۳۲-۵۳.

۶۴	۳۲	۱۶	۸	۴	۲	۱
	۱					

۴ یک بستهٔ ۱۶تایی هم بردارید و باقی‌مانده را به‌دست آورید ۵=۱۶-۲۱.

۶۴	۳۲	۱۶	۸	۴	۲	۱
	۱	۱				

در این مرحله بستهٔ ۸تایی نداریم، بنابراین در مرتبهٔ ۸ مقدار ۰ قرار می‌گیرد.

۵ یک بستهٔ ۴تایی هم بردارید و باقی‌مانده را مجدد حساب کنید ۱=۴-۵.

۶۴	۳۲	۱۶	۸	۴	۲	۱
	۱	۱	۰	۱		

۶ برای مرتبه ۲ هم مقدار ۰ قرار دهید.

۶۴	۳۲	۱۶	۸	۴	۲	۱
	۱	۱	۰	۱	۰	

۷ باقی‌مانده عدد ۱ است که در محل خودش قرار می‌گیرد.

۶۴	۳۲	۱۶	۸	۴	۲	۱
	۱	۱	۰	۱	۰	۱

۸ عدد حاصل ۱۱۰۱۰۱ خواهد بود.

فعالیت کلاسی

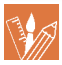

عدد ۹۴ از مبنای ۱۰ را به مبنای دو تبدیل کرده، و جدول را تکمیل کنید.

۱ توان‌های ۲ را بنویسید تا جایی که .....

۱	۲	.....	.....	.....	.....	.....	.....

۲ .....

۱	۲						
						۱	

۳ .....

۱	۲						
					۰	۱	

۴ .....

۱							

۵ .....

۱							

۶ .....

۱							

۷ عدد حاصل ۱۰۱۱۱۱۰ خواهد بود.

سیستم عددنویسی هگزادسیمال (Hexadecimal)

سیستم عددی مبنای ۱۶ یکی دیگر از سیستم‌های عددی کاربردی در رایانه است. نمایش آدرس‌دهی حافظه و آدرس فیزیکی کارت‌های شبکه و کد رنگ‌ها نمونه‌هایی از کاربرد این سیستم در رایانه هستند.
سیستم شمارش هگزادسیمال دارای ۱۶ رقم شامل اعداد ۰ تا ۹ و حروف A تا F است که معرف اعداد ۱۰ تا ۱۵ هستند.
بنابراین مجموعه ارقام مبنای ۱۶ به‌صورت زیر است:

۱۰،۱۱،۱۲،۱۳،۱۴،۱۵

{۰,۱,۲,۳,۴,۵,۶,۷,۸,۹,A,B,C, D,E, F}

سیستم شمارش مبنای ۱۶ نمایشی ساده‌تر برای اعداد در مبنای ۲ است. برای نمونه عدد دودویی ۱۱۰۱۱۱۱۱۰۱۱ در مبنای ۱۶ به‌صورت ۶FB نمایش داده می‌شود.

$(۱۱۰۱۱۱۱۱۰۱۱)_۲=(۶FB)_{۱۶}$

کنجکاوی

۱ عدد $(۷A۳)_{۱۶}$ را با صدای بلند در کلاس بخوانید.
۲ در تمرین بالا، می‌توانیم «در مبنای ۱۶» را نگوییم. چرا؟

یادداشت

سیستم عددنویسی مبنای x، از یک مجموعه xتایی تشکیل شده است و اعضای مجموعه از صفر تا x-۱ است.

در سیستم عددنویسی مبنای شانزده ارزش مطلق هر رقم می‌تواند از ۰ تا ۱۵ باشد و برای تعیین ارزش مکانی یک رقم ابتدا باید مرتبه عدد را تعیین کرد، سپس عدد ۱۶ را به توان مرتبه رساند و ارزش هر رقم از حاصل‌ضرب ارزش مطلق عدد در ارزش مکانی عدد حاصل می‌شود.
با تعیین ارزش یک عدد در سیستم عددنویسی مبنای ۱۶، معادل ده‌دهی آن عدد به‌دست می‌آید.

جدول ۱ــ ارزش مکانی ارقام در سیستم عددنویسی مبنای شانزده

رقم	ارزش مکانی
اولین رقم سمت راست	$۱۶^۰ = ۱$
دومین رقم سمت راست	$۱۶^۱ = ۱۶$
سومین رقم سمت راست	$۱۶^۲ = ۲۵۶$
چهارمین رقم سمت راست	$۱۶^۳ = ۴۰۹۶$
پنجمین رقم سمت راست	$۱۶^۴ = ۶۵۵۳۶$
...	...

مثال ۱: ارزش عدد $(۳۰۴)_{۱۶}$ به‌صورت زیر محاسبه می‌شود:

یکان ($۱۶^{۰}$)	شانزده‌گان ($۱۶^{۱}$)	۲۵۶گان ($۱۶^{۲}$)
۴	۰	۳

مرتبه عدد۴ مرتبه عدد۰ مرتبه عدد۳

$$۳\times۱۶^{۲}+۰\times۱۶^{۱}+۴\times۱۶^{۰}=۳\times۲۵۶+۰\times۱۶+۴\times۱=۷۶۸+۰+۴=۷۷۲$$

ارزش مکانی عدد ۴ ارزش مکانی عدد ۰ ارزش مکانی عدد ۳

مثال ۲: معادل ده‌دهی عدد $(۳D)_{۱۶}$ به‌صورت زیر محاسبه می‌شود:

$$(۳D)_{۱۶} = ۳\times۱۶^{۱}+۱۳\times۱=۴۸+۱۳= ۶۱$$

کنجکاوی

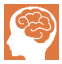

۱ بزرگ‌ترین عدد ۳ رقمی در مبنای ۱۰ چه عددی است؟
۲ بزرگ‌ترین عدد ۳ رقمی در مبنای ۱۶ چه عددی است؟
۳ بزرگ‌ترین عدد ۳ رقمی در مبنای ۲ چه عددی است؟

تبدیل اعداد مبنای ۲ به ۱۶

در سیستم شمارش هگزادسیمال برای هر رقم ۴ بیت در نظر گرفته می‌شود ($۱۶=۲^{۴}$). بنابراین برای تبدیل آن به مبنای ۲ ابتدا از سمت راست ۴ رقم را جدا کرده و معادل هگزادسیمال آن چهار رقم را می‌نویسیم و همین روال را برای ۴ رقم بعدی نیز انجام می‌دهیم چنانچه تعداد ارقام باقی‌مانده کمتر از ۴ بود، به ازای ارقامی که کم داریم پشت عدد، صفر قرار می‌دهیم.

مثال ۱: عدد $(۱۱۰۱۰۱۰۱۱۰۱۱۱۰۱۰۱۱۰۱)_{۲}$ را به معادل مبنای ۱۶ آن تبدیل کنید.

$$\underbrace{۱۱۰۱}_{?}\underbrace{۰۱۰۱}_{?}\underbrace{۱۰۱۱}_{?}\underbrace{۱۰۱۰}_{?}\underbrace{۱۱۰۱}_{?}$$

$۱۱۰۱ = ۸+۴+۱=۱۳ \longrightarrow D$

$۱۰۱۰ = ۸+۲=۱۰ \longrightarrow A$

$۱۰۱۱ = ۸+۲+۱=۱۱ \longrightarrow B$

$۰۱۰۱ = ۴+۱=۵ \longrightarrow ۵$

$۱۱۰۱ = ۸+۴+۱=۱۳ \longrightarrow D$

$$\underbrace{۱۱۰۱}_{D}\underbrace{۰۱۰۱}_{۵}\underbrace{۱۰۱۱}_{B}\underbrace{۱۰۱۰}_{A}\underbrace{۱۱۰۱}_{D}$$

نتیجه به‌صورت زیر خواهد بود:

D۵BAD

مثال ۲:

عدد $(۱۰۰۰۰۱۱۱۱۱۰۰۰۱۰۰۱)_۲$ را به مبنای ۱۶ تبدیل کنید.

$$\underbrace{۱}_{?}\underbrace{۰۰۰۰}_{?}\underbrace{۱۱۱۱}_{?}\underbrace{۱۰۰۰}_{?}\underbrace{۱۰۰۱}_{?}$$

۱۰۰۱ = ۸+۱=۹ → ۹

۱۰۰۰ = ۸ → ۸

۱۱۱۱ = ۸+۴+۲+۱=۱۵ → F

۰۰۰۰ = ۰ → ۰

۰۰۰۱ = ۱ → ۱

فعالیت کلاسی

جدول زیر را کامل کنید.

مبنای ۱۰	مبنای ۲	مبنای ۱۶
۰		
۱		
۲		
۳		
۴		
۵		
۶		
۷		

مبنای ۱۰	مبنای ۲	مبنای ۱۶
۸		
۹		
۱۰		A
۱۱		B
۱۲		C
۱۳		D
۱۴		E
۱۵		F

کنجکاوی

نمایش یک عدد دودویی ۳۲ بیتی (رقمی) در مبنای ۱۶ چند رقمی است؟

نتیجه به‌صورت .....خواهد بود.

تبدیل اعداد مبنای ۱۶ به ۲

برای تبدیل مبنای ۱۶ به ۲، هر رقم مبنای ۱۶ را به مبنای ۲ برده، در ۴ بیت نمایش می‌دهیم.

مثال: معادل عدد $(AC۱)_{۱۶}$ را در مبنای ۲ به‌دست آورید.

A C ۱

????????????

$A=۱۰=(۱۰۱۰)_۲$

$C=۱۲=(۱۱۰۰)_۲$

$۱=۱=(۰۰۰۱)_۲$

A C ۱

۱۰۱۰۱۱۰۰۰۰۰۱

فعالیت کلاسی

معادل عدد DEF را در مبنای ۲ بنویسید.

کنجکاوی

با کمک هنرآموز خود با استفاده از ماشین‌حساب ویندوز و کتاب همراه هنرجو، اعداد را در دستگاه‌های ده‌دهی، دودویی و هگزادسیمال نمایش داده و از نتیجه معادل‌سازی فعالیت کلاسی مطمئن شوید.

کاربرد سیستم اعداد در رایانه

کاربرد اعداد دودویی

در بیشتر زبان‌های برنامه‌نویسی، داده‌های عددی صحیح و اعشاری با تعداد تعریف‌شده‌ای بیت، بیان می‌شوند. به جدول زیر دقت کنید.

نوع داده	بیت‌ها	محدوده داده
عدد صحیح بدون علامت	۸ بیت	۰ تا ۲۵۵
عدد صحیح با علامت	۸ بیت	۱۲۸- تا ۱۲۷
عدد صحیح معمولی	۱۶ بیت	۳۲۷۶۸- تا ۳۲۷۶۷

مثال: بزرگ‌ترین و کوچک‌ترین عدد صحیح بدون علامت با ۸ بیت طول به‌صورت زیر هستند:

۱	۱	۱	۱	۱	۱	۱	۱

۲۵۵

بزرگ‌ترین عدد صحیح بدون علامت

۰	۰	۰	۰	۰	۰	۰	۰

۰

کوچک‌ترین عدد صحیح بدون علامت

کاربرد اعداد هگزادسیمال

سیستم هگزادسیمال در رایانه و ریاضی کاربردهای فراوانی دارد. برای نمایش آدرس‌های حافظه، برنامه‌نویسی سطح پایین، توصیف رنگ در صفحات وب و آدرس فیزیکی کارت شبکه از سیستم عددنویسی هگزادسیمال استفاده می‌شود.

آدرس فیزیکی کارت شبکه (MAC Address)

هر کارت شبکه دارای یک آدرس منحصربه‌فرد ۱۲ رقمی هگزادسیمال است که توسط کارخانه سازنده برای آن در نظر گرفته می‌شود.

برای نمونه آدرس فیزیکی WiFi یک گوشی هوشمند تلفن همراه به‌صورت زیر است:

F۰:۰F:۰C:۳F:EA:CF

این آدرس یک عدد هگزادسیمال با ۱۲ رقم است، که اگر قرار بود این عدد به‌صورت عدد دودویی نمایش داده شود باید از ۴۸ صفر و یک استفاده می‌شد.

F۰:۰F:۰C:۳F:EA:CF

۱۱۱۱۰۰۰۰:۰۰۰۰۱۱۱۱:۰۰۰۰۱۱۰۰:۰۰۱۱۱۱۱۱:۱۱۱۰۱۰۱۰:۱۱۰۰۱۱۱۱

پژوهش

چطور می‌توان آدرس فیزیکی کارت شبکه رایانه را نمایش داد؟

سیستم رنگ RGB

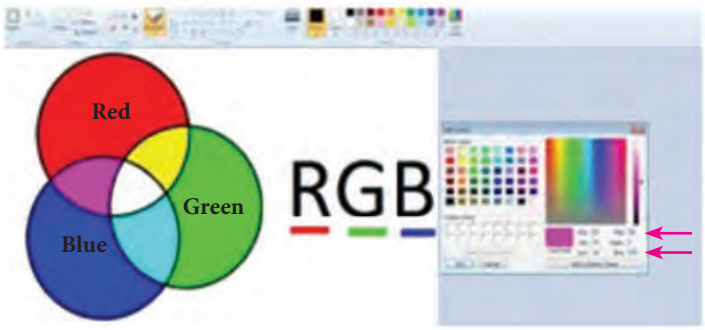

این سیستم برای رسانه‌های تصویری مانند صفحه‌نمایش و تلویزیون و هر آنچه از آن نور ساطع شود، به‌کار می‌رود. پایه و اساس RGB نور است و به‌جای سه رنگ قرمز، سبز و آبی، در واقع سه نور رنگی داریم؛ در صفحه‌نمایش، تغییر ولتاژ ارسالی به پیکسل‌ها باعث ایجاد نور رنگی می‌شود و ترکیب این نورها سبب ایجاد رنگ پیکسل می‌شود. نام این سیستم رنگ، از حروف اول سه رنگ تشکیل‌دهنده آن(RedGreenBlue) گرفته‌شده است که آن را سیستم RGB می‌نامند. ترکیب این سه رنگ اصلی، رنگ‌های جانبی را تشکیل می‌دهد (شکل ۱).

B + G = Cyan
R + G = Yellow
B + R = Magenta
R + G + B = White

شکل ۱ــ سیستم رنگ RGB

سیستم رنگ برای نمایش، از کدهای هگزادسیمال استفاده می‌کند. کد هر رنگ با توجه به شدت سه رنگ قرمز، سبز و آبی تعیین می‌شود و شدت هر رنگ با یک عدد دو رقمی در مبنای ۱۶ مشخص می‌شود. کد رنگ سبز ۰۰FF۰۰ است که شدت رنگ قرمز و آبی آن صفر و سبز آن FF است رنگ قرمز با کد FF۰۰۰۰ نمایش داده می‌شود.

#۰۰FF۰۰

RGB

کنجکاوی

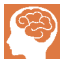

۱ با توجه به شکل ۱ بگویید برای تولید رنگ سفید چه رنگ‌هایی مورد استفاده قرار می‌گیرد؟ برای رنگ سرخابی چطور؟

۲ رنگ سبز و آبی هریک با چه کدی نمایش داده می‌شوند؟ رنگ زرد چطور؟

برای دیدن برخی رنگ‌های اصلی می‌توانید از کتاب همراه هنرجو کمک بگیرید.

از کد رنگ هگزادسیمال در کدهای HTML برای طراحی صفحات وب استفاده می‌شود برای نمونه اگر بخواهند رنگ پس‌زمینه صفحه وب را به رنگ سبز نمایش دهند از کد زیر استفاده می‌شود.

bgcolor="#۰۰FF۰۰"

کنجکاوی

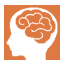

در کارگاه نصب و راه‌اندازی سیستم‌های رایانه‌ای و با استفاده از کتاب همراه هنرجو، بررسی کنید که در نرم‌افزار نقاشی ویندوز عدد رنگ‌ها در چه مبنایی نمایش داده می‌شوند؟ و برای تشکیل رنگ زرد اعداد مربوطه به چه صورت خواهد بود؟

آدرس IP نسخه ۶ (IPV6)

فرض کنید شما می‌خواهید به دوست خود یک نامه ارسال کنید. برای این کار شما و دوستتان باید کد پستی داشته باشید. رایانه‌های عضو یک شبکه هم برای اینکه بتوانند با هم تبادل اطلاعات داشته باشند باید یک آدرس منحصربه‌فرد داشته باشند، که به آن آدرس IP می‌گویند. بنابراین هر دستگاه عضو شبکه دارای یک آدرس IP برای اتصال به شبکه است. نسخه قدیمی آدرس IP، نسخه ۴ (IPV4) بود که از ۴ عدد ده‌دهی از ۰ تا ۲۵۵ و در واقع از ۴ بایت مشابه نمونه زیر تشکیل می‌شود:

192.168.100.12

معادل دودویی آدرس IP بالا به‌صورت زیر خواهد بود:

11000000.10101000.01100100.00001100

در بزرگ‌ترین شبکه جهانی یا همان اینترنت هر فردی که با رایانه یا گوشی هوشمند یا تبلت به اینترنت متصل می‌شود باید یک آدرس IP منحصربه‌فرد داشته باشد تا بتواند از اطلاعات موجود استفاده کند یا تبادل اطلاعات انجام دهد. با توجه به افزایش کاربران اینترنت و محدودیت تعداد آدرس IP نسخه ۴، آدرس IP نسخه ۶ به وجود آمد. بنابراین نسخه جدید آدرس IP، نسخه ۶ است که از ۸ بخش ۱۶ بیتی شامل ۰۰۰۰ تا FFFF تشکیل‌شده است. برای نمونه آدرس IP نسخه ۶ به‌صورت زیر نمایش داده می‌شود:

2701:E0B1:8003:F162:0000:1100:0000:D82E

اگر بخواهیم آدرس صفحهٔ‌قبل را به‌صورت دودویی بنویسیم باید از ۱۲۸ بیت (صفر و یک) استفاده کنیم.

10011100000001:1110000010110001:1000000000000011:1111000101100010:00000
00000000000:0001000100000000:0000000000000000:1101100000101110

کنجکاوی

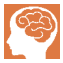

در کارگاه نصب و راه‌اندازی سیستم‌های رایانه‌ای، به کمک هنرآموز خود آدرس IP سیستم خود را نمایش داده و معادل دودویی آن را بنویسید.

سیستم کدگذاری (Coding System) در رایانه

سیستم اعدادی که سخت‌افزار رایانه عملاً با آن کار می‌کند سیستم دودویی است و برای تشخیص حروف، اعداد و علائم مختلف به سیستم کدگذاری نیاز داریم. روش‌های مختلفی برای کدگذاری در رایانه استفاده می‌شود. در این کتاب سه روش اسکی (ASCII)[1]، یونیکد(UNICODE) و UTF مورد بررسی قرار می‌گیرد.

کد اسکی

رایانه‌ها با عدد سروکار دارند نه با حروف. اگر داده‌ها بر اساس روش استاندارد و مشترکی کدگذاری نشوند، در زمان نمایش داده‌های دریافتی به مشکل برخورد می‌کنیم.

فرض کنید:

در رایانه ۱: عدد ۱ برای حرف A، عدد ۲ برای حرف B و عدد ۳ برای حرف C ..... و عدد ۲۶ برای حرف Z در نظر گرفته شده باشد.

در رایانه ۲: عدد ۰ برای حرف A، عدد ۱ برای حرف B و عدد ۲ برای حرف C ..... و عدد ۲۵ برای حرف Z در نظر گرفته شده باشد.

اگر رایانه ۱ بخواهد واژه IRAN را ارسال کند در واقع اعداد ۹، ۱۸، ۱ و ۱۴ ارسال می‌شوند ولی در رایانه ۲ عدد ۹ معادل J و عدد ۱۸ معادل S و عدد ۱ معادل B و عدد ۱۴ معادل حرف O است و رایانه ۲ به‌جای واژه IRAN عبارت JSBM را نمایش می‌دهد. برای حل این مشکل به یک روش استاندارد برای کدگذاری نویسه‌ها(Characters) نیاز داریم.

کنجکاوی

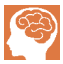

با توجه به فرض بالا اگر رایانه ۱ واژگان CODE و HELLO را برای رایانه ۲ ارسال کند در رایانه ۲ چه واژگانی نمایش داده می‌شوند؟

کدگذاری اسکی (ASCII) در ابتدا یک روش کدگذاری ۷ بیتی دارای ۱۲۸ حالت شامل ۰۰۰۰۰۰۰ تا ۱۱۱۱۱۱۱ بود که فقط ۹۵ نویسه قابل‌چاپ داشت.

دراین کدگذاری برای حرف A از کد ۶۵ استفاده می‌شود که کد دودویی آن ۱۰۰۰۰۰۱ است. اگر بخواهید واژه IRAN را ارسال کنید به ترتیب اعداد ۷۳، ۸۲، ۶۵ و ۷۸ ارسال می‌شوند که معادل دودویی آنها به‌صورت زیر خواهد بود:

۱۰۰۱۰۰۱ ۱۰۱۰۰۱۰ ۱۰۰۰۰۰۱ ۱۰۰۱۱۱۰

۱- American Standard Code for Information Interchange

بنابراین باوجود روش کدگذاری اسکی، رایانه مقصد هم به سهولت این اعداد را به واژه IRAN تبدیل کرده و نمایش می‌دهد.
نوع توسعه‌یافته کد اسکی برای کدگذاری از ۸ بیت استفاده می‌کند و به این‌ترتیب ۲۵۶ نویسه کدگذاری می‌شود که تا ۱۲۸ کد آن همان اسکی استاندارد بوده و مابقی تا ۲۵۶ دارای هیچ استانداردی نبوده و در رایانه‌های مختلف ممکن است متفاوت باشد. برای مثال در رایانه ۱ کد ۱۵۰ معادل û و در رایانه ۲ کد ۱۵۰ معادل حرف ب است. کدگذاری از ۱۲۸ به بعد در روش کدگذاری اسکی برای زبان‌های مختلف کاربرد دارد.

کنجکاوی

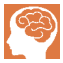

۱ در کارگاه نصب و راه‌اندازی سیستم‌های رایانه‌ای، در نرم‌افزار ساده ویرایش متن Notepad کلید Alt را نگه‌داشته و در قسمت کلیدهای عددی عدد ۱۵۰ را تایپ کنید. چه نویسه‌ای نمایش داده می‌شود؟
۲ اعداد ۲۰۰ تا ۲۰۶ را با نگه‌داشتن Alt وارد کنید چه نویسه‌هایی نمایش داده می‌شود؟

یونیکد (Unicode)

اینترنت و جهانی‌شدن ارتباطات، سبب افزایش تبادل اطلاعات در کشورهای مختلف شد. از آنجا که الفبای زبان‌هایی مانند زبان‌های چینی و ژاپنی و... بیش از ۱۲۸ حرف دارند، کدگذاری اسکی برای کدگذاری این زبان‌ها مناسب نیست. بنابراین استاندارد جدیدی به نام یونیکد به وجود آمد. یونیکد به هر نویسه مستقل از محیط، برنامه و زبان یک کد منحصربه‌فرد به نام Code point اختصاص می‌دهد. این استاندارد یک کد به نویسه‌های مشترک در چند زبان مختلف اختصاص می‌دهد. نسخه جدید یونیکد دارای ۱۳۶۶۹۰ Code point است. ۱۲۸ Code point ابتدایی یونیکد، همانند کدهای اَسکی هستند و در یونیکد نویسه‌ها به‌صورت ۳۲ بیتی تعریف می‌شوند. ولی بسیاری از نرم‌افزارها به‌ویژه برنامه‌های ارسال و دریافت اطلاعات در اینترنت با نویسه‌های ۸ بیتی کار می‌کنند و عملاً نمی‌توان ۱۳۶۶۹۰ Code point را در ۸ بیت جا داد و برای ارسال و دریافت ۳۲ بیت به پهنای باندی ۴ برابر بیشتر نیاز است. در این موارد از UTF-8[1] استفاده شد که مخفف قالب ۸ بیتی انتقال مجموعهٔ نویسه‌ای جهانی است.
UTF-8 یک رمزگذاری با طول متغیر ۴ بایتی است. یک بایت برای حروف و علائم استاندارد انگلیسی که همان کدهای اسکی هستند، دو بایت برای بقیه حروف لاتین و نویسه‌های خاورمیانه و سه بایت برای شرق آسیا استفاده می‌شود. بقیه نویسه‌ها با چهار بایت نمایش داده می‌شوند.
با توجه به اینکه UTF-8 از کدهای ۱۲۷ برای نویسه‌های اسکی استفاده می‌کند، در تمامی نرم‌افزارهایی که از نویسه‌های ۷ بیتی پشتیبانی می‌کنند قابل پردازش است.
UTF-8 رایج‌ترین روش رمزگذاری نویسه در میان تارنماها است.UTF دارای نسخه‌های مختلفی مانند UTF-7، UTF-8، UTF-16، UTF-32 است و UTF-8 محبوب‌ترین نوع کدگذاری یونیکد است.

۱ـ Universal Character Set Transformation Format 8 bit

جدول ارزشیابی پایانی

عنوان پودمان	تکالیف عملکردی (واحد یادگیری)	استاندارد عملکرد	نتایج مورد انتظار	شاخص تحقیق	نمره
پودمان سوم حل مسئله (تبدیل مبناها)	۱ـ تحلیل سیستم‌های عددنویسی مؤثر در رفتار رایانه	تحلیل و ارزیابی سیستم‌های عددنویسی و تبدیل مبنا از دیدگاه سهولت و کاربرد	بالاتر ازحد انتظار	ـ ارائه دلایل انتخاب یک سیستم عددنویسی برای یک کاربرد رایانه‌ای ـ انتخاب روش مناسب و سریع برای تبدیل مبنا ـ انتخاب روش کدگذاری مناسب براساس کاربرد	۳
	۲ـ کاربرد سیستم‌های عددنویسی در رایانه		درحد انتظار	ـ تعیین مبنای یک عدد و تبدیل مبناها به یکدیگر ـ مقایسه روش‌های کدگذاری	۲
			پایین‌تر از حد انتظار	ـ به کارگیری مبناها ـ تحلیل ضرورت سیستم کدگذاری در رایانه	۱
نمره مستمر از ۵					
نمره واحد یادگیری از ۳					
نمره واحد یادگیری از ۲۰					

یادداشت:

پودمان چهارم

تجزیه و تحلیل سیستم‌های اطلاعاتی

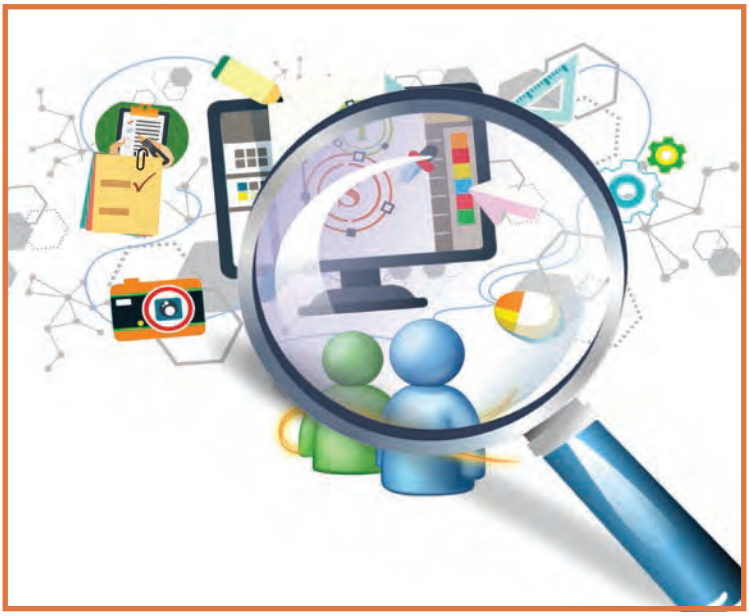

تجزیه و تحلیل سیستم‌های اطلاعاتی در محیط‌های کار و کسب، شناخت اجزای سیستم‌ها و چگونگی ارتباط آنها کمک شایانی به تغییر کارآمد سیستم‌ها خواهد کرد و سبب یکپارچگی، پایداری و نیازسنجی برای توسعه آن خواهد شد. شناخت جنبه‌های گوناگون عملکرد سیستم برای جلب مشتری در فضای کاری سبب بهره‌وری و اتخاذ تصمیم‌های مدیریتی به‌روز می‌شود. در این پودمان با مفاهیم تجزیه و تحلیل سیستم‌های اطلاعاتی و کاربردهای آنها آشنا خواهید شد.

شایستگی‌هایی که در این پودمان کسب می‌کنید:

- تحلیل اجزای سیستم
- تحلیل مراحل چرخه حیات سیستم

دانا هنرجوی هنرستان ایران است. در شرکتی که عمویش در آن مشغول به کار است با جدول زیر مواجه می‌شود.

تعرفه نرخ پایه خدمات فنی ـ تخصصی انفورماتیک سال ۱۳۹۶ سازمان نظام صنفی رایانه‌ای

بنابراین طبق فرمول تعریف شده:

نرخ یک نفر ساعت کار در کلان‌شهر = ۲۹۸۰۰۰ × ۱/۱ × ضریب شغلی×۱× ((رتبه شورا+۱)/(۱+۱) ×۱×۱

جدول نرخ پایه خدمات نرم‌افزاری (ریال) ـ کلانشهرها به جز تهران

ضریب هر شغل ←	کارشناس پشتیبانی و نصب	کارشناس کنترل پروژه، مستندساز	آزمون گر، آموزش دهنده عمومی، تولید راهنما، گرافیست	کارشناس تضمین کیفیت، طراح آزمون، کارشناس پیکربندی	کارشناس فرایند، استقرار و راه اندازی	برنامه نویس، تحلیلگر، طراح، مدیر پایگاه داده، طراح پایگاه داده، آموزش تخصصی	تحلیلگر ارشد، کارشناس امنیت نرم افزار	مدیر پروژه، معمار نرم افزار، مدیرمحصول
رتبه شورا ↓	۱.۶	۲	۲.۲	۲.۵	۳	۳.۶	۴	۴.۵
۱	۹۴۴،۰۰۰	۱،۱۸۰،۰۰۰	۱،۲۹۸،۰۰۰	۱،۴۷۵،۰۰۰	۱،۷۷۰،۰۰۰	۲،۱۲۴،۰۰۰	۲،۳۶۰،۰۰۰	۲،۶۵۵،۰۰۰
۲	۸۳۹،۰۰۰	۱،۰۴۹،۰۰۰	۱،۱۵۴،۰۰۰	۱،۳۱۱،۰۰۰	۱،۵۷۳،۰۰۰	۱،۸۸۸،۰۰۰	۲،۰۹۸،۰۰۰	۲،۳۶۰،۰۰۰
۳	۷۸۷،۰۰۰	۹۸۳،۰۰۰	۱،۰۸۲،۰۰۰	۱،۲۲۹،۰۰۰	۱،۴۷۵،۰۰۰	۱،۷۷۰،۰۰۰	۱،۹۶۷،۰۰۰	۲،۲۱۳،۰۰۰
۴	۷۵۵،۰۰۰	۹۴۴،۰۰۰	۱،۰۳۸،۰۰۰	۱،۱۸۰،۰۰۰	۱،۴۱۶،۰۰۰	۱،۶۹۹،۰۰۰	۱،۸۸۸،۰۰۰	۲،۱۲۴،۰۰۰
۵	۷۳۴،۰۰۰	۹۱۸،۰۰۰	۱،۰۱۰،۰۰۰	۱،۱۴۷،۰۰۰	۱،۳۷۷،۰۰۰	۱،۶۵۲،۰۰۰	۱،۸۳۶،۰۰۰	۲،۰۶۵،۰۰۰
۶	۷۱۹،۰۰۰	۸۹۹،۰۰۰	۹۸۹،۰۰۰	۱،۱۲۴،۰۰۰	۱،۳۴۹،۰۰۰	۱،۶۱۸،۰۰۰	۱،۷۹۸،۰۰۰	۲،۰۲۳،۰۰۰
۷	۷۰۸،۰۰۰	۸۸۵،۰۰۰	۹۷۴،۰۰۰	۱،۱۰۶،۰۰۰	۱،۳۲۸،۰۰۰	۱،۵۹۳،۰۰۰	۱،۷۷۰،۰۰۰	۱،۹۹۱،۰۰۰

بسیاری از عبارات مندرج در جدول برای او ناآشنا هستند. دانا با زبان برنامه‌نویسی *C#* آشنا شده است. اکنون او در کنار عبارت برنامه‌نویس با عبارت تحلیلگر و طراح روبه‌رو می‌شود. او در این باره از هنرآموز درس دانش فنی پایه سؤال می‌کند. او توضیح می‌دهد که یک تحلیلگر و طراح نرم‌افزار مسئول تمامی‌فرایند توسعه یک برنامه نرم‌افزاری است. یک تحلیلگر سعی می‌کند نیاز مشتری را درک کند، سپس آن را به مدل‌های رایانه‌ای تبدیل کرده و برای کدنویسی و تست به برنامه‌نویس ارائه کند. او تأکید می‌کند که تحلیلگر مغز متفکر پشت هر برنامه رایانه‌ای است. دانا متوجه می‌شود که کار تجزیه و تحلیل در اصل مانند یک حل مسئله خلاقانه است و به متخصص نیاز دارد.

شرکت‌ها، سازمان‌ها و بنگاه‌های اقتصادی همواره با مشکلات مختلفی روبه‌رو هستند و تلاش می‌کنند با ایجاد تغییرات در سیستم خود، این مشکلات را حل کنند. اما همیشه مشکل، عامل تغییر در سیستم نیست. گاهی ایجاد یک فرصت یا امکان جدید می‌تواند نیروی محرکه ایجاد تغییر باشد. گاهی نیز دستوراتی که از

لایه‌های بالاتر سازمان ابلاغ می‌شود، سبب تغییرات سیستم می‌شود. مسلم است که هر تغییر باید بهبود عملکرد سیستم را به‌دنبال داشته باشد.

تغییر در سیستم را می‌توان در قالب پروژه تعریف کرد. پروژه عبارت است از مجموعه‌ای از فعالیت‌ها که برای دستیابی به هدفی خاص انجام می‌گیرند. باید توجه داشت که ممکن است عوامل ایجاد پروژه با یکدیگر همپوشانی داشته باشند (جدول ۱).

جدول ۱ــ برخی عوامل ایجاد پروژه تغییر سیستم

عوامل ایجاد پروژه‌ها	توضیح	مثال	راه حل
چالش‌ها و مسائل (Problems)	مشکلاتی که سازمان را به‌طور کامل یا نسبی از فعالیت باز می‌دارد و کارایی آن را کاهش می‌دهد.	ـ کندی کار و خطاهای انسانی در ثبت‌نام هنرجویان به شکل دستی ـ دودزا بودن اتومبیل‌ها	ـ ایجاد سیستم رایانه‌ای ثبت‌نام ـ تغییر در سیستم سوخت‌رسانی از کاربراتور به انژکتور
فرصت‌ها (Opportunities)	ایجاد امکانات یا تسهیلات برای رفع نیازها	ـ استفاده از اینترنت در توزیع کتاب‌های درسی ـ استفاده از فناوری نانو برای حل مشکلات زیست محیطی	ـ راه‌اندازی تارنمای فروش کتاب ـ فیلتر نانو
دستورالعمل‌ها (Directives)	عواملی که توسط مدیر یا لایه‌های بالاتر سازمان اعلام می‌شود.	ـ ابلاغیه دولت در نظارت بر مصرف سوخت	ـ ایجاد سیستم صدور کارت هوشمند سوخت

کنجکاوی

مثال‌های دیگری برای هر یک از عوامل ایجاد پروژه بیان کنید.

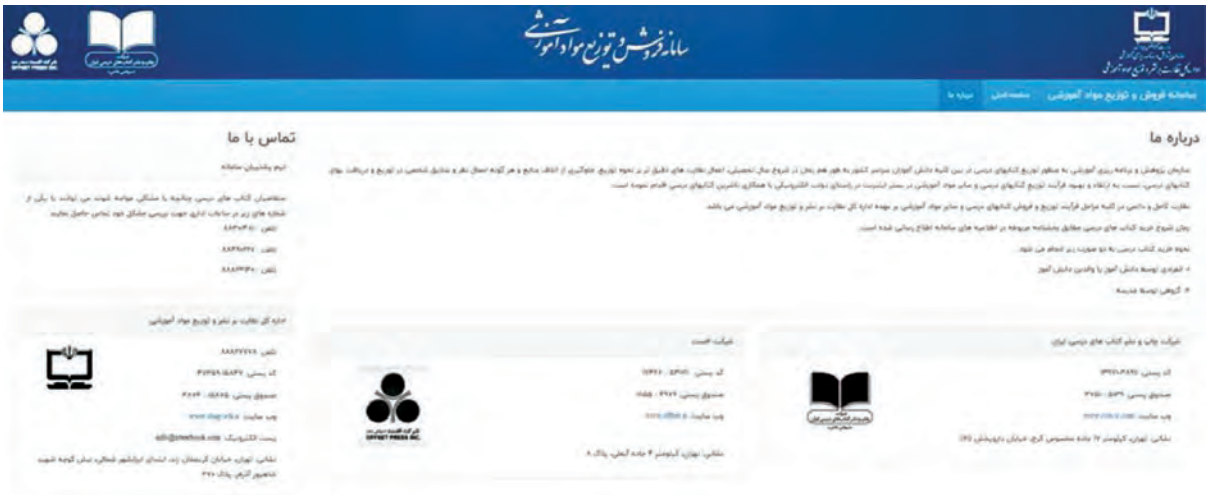

شکل ۱ــ تارنمای فروش و توزیع مواد آموزشی

فعالیت کلاسی

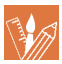

تا چند سال پیش توزیع و فروش کتاب‌های درسی به‌صورت سنتی انجام می‌شد. اما امروز با به‌کارگیری سامانه فروش و توزیع مواد آموزشی کیفیت خدمت‌رسانی افزایش پیدا کرده است. با توجه به صفحه اول این سامانه (شکل ۱)، بخشی از عواملی که منجر به ایجاد این سامانه شده‌اند را نام ببرید.

سیستم

سیستم عبارت است از مجموعه‌ای از اجزای وابسته به هم که دارای نظم خاصی هستند و برای رسیدن به هدف یا اهداف معینی با یکدیگر کار می‌کنند. مانند: سیستم عصبی انسان، سیستم دفاعی جانوران، سیستم یا نظام آموزش شایسته‌محور و سیستم رایانه.

فعالیت کلاسی

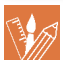

سه سیستم که در مسیر شما به منزل وجود دارد را نام برده و اجزای آن را مشخص کنید.

هر سیستم در **محیطی** فعال است. محیط هر سیستم بر رفتار آن مؤثر است. در این محیط سیستم‌های دیگری نیز وجود دارند. همچنین هر سیستم **محدوده‌ای** دارد یعنی دارای مرز با دنیای بیرونی است. سیستم‌ها به‌وسیلهٔ ورودی و خروجی‌هایشان با محیط اطراف خود و سایر سیستم‌ها ارتباط برقرار می‌کنند (شکل ۲). عملکرد یک سیستم وابسته به **اهدافی** است که برای آن تعریف شده است.

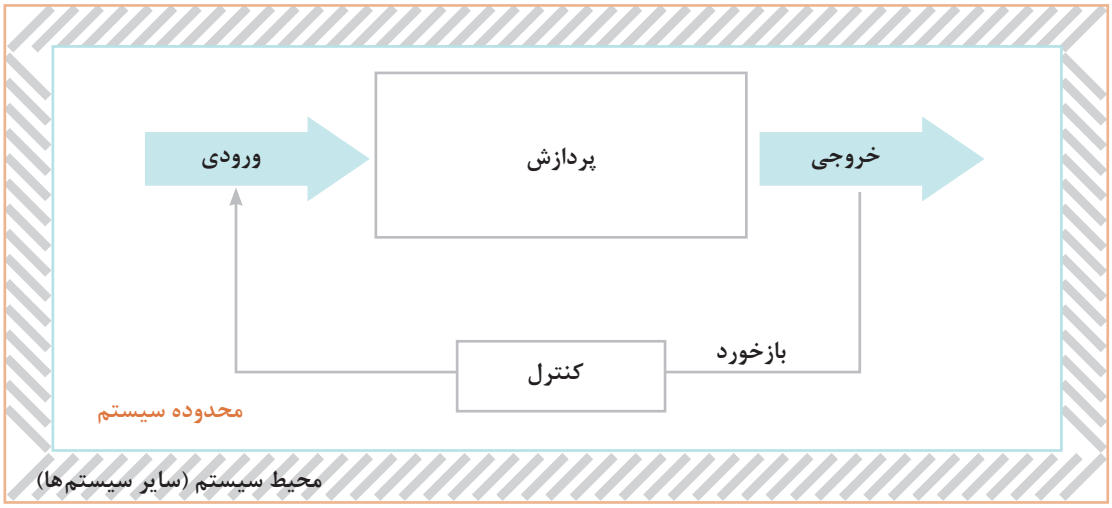

شکل ۲ـ نمودار عملکرد سیستم در ارتباط با سایر سیستم‌ها

با توجه به شکل ۲ اجزای سیستم عبارت‌اند از:

۱ ورودی (Input): داده‌های وارد شده به سیستم

۲ پردازش (Process): فرایند تبدیل داده به اطلاعات

۳ خروجی (Output): حاصل پردازش یا اطلاعات

۴ بازخورد(Feedback): پیام بازگشتی از سیستم با قابلیت بررسی و کنترل عملکرد سیستم. بازخورد می‌تواند سبب اصلاح یا تغییر در ورودی و یا پردازش شود.

۵ کنترل (Control): نظارت و اقدام به بهبود عملکرد سیستم

اغلب سیستم‌ها از تعدادی سیستم‌های کوچک‌تر تشکیل شده‌اند که به هر یک از آنها **زیرسیستم (Subsystem)** گفته می‌شود. معمولاً خروجی هر زیرسیستم ورودی زیرسیستم دیگر است.

فعالیت کلاسی

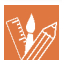

۱ در هنرستان محل تحصیل خود، دو زیرسیستم را مشخص کنید.

۲ یک فروشگاه فرش ایرانی را در نظر بگیرید. فرش‌های موجود در این فروشگاه از نقاط مختلف ایران تهیه می‌شوند. تأمین فرش فروشگاه و سفارش آن بر اساس نظرات مشتریان و بازخورد از خرید آنها صورت می‌گیرد. در این فروشگاه برای خرید هر فرش، برگه خرید صادر شده و در اختیار مشتری گذاشته می‌شود. با توجه به تعریف اجزای سیستم، جدول زیر را کامل کنید.

بخش سیستم/عناصر	ورودی	خروجی	پردازش	کنترل	بازخورد
مشتری					
تعیین تعداد و نوع کالاهای سفارش داده شده با توجه به خرید مشتریان					
صدور برگه خرید برای مشتری					
برگه خرید					
محاسبات مالی برای صدور برگه خرید					
کالا (فرش)					
بررسی موجودی کالاها به‌وسیله کارگران					

سیستم‌های اطلاعاتی (Information Systems)

اطلاعات در قرن حاضر ارزشی معادل نفت در قرن بیستم را دارد. سیستم‌های اطلاعاتی داده‌های خام را پردازش و آنها را به اطلاعات مفید تبدیل می‌کنند و اطلاعات تولید شده در اختیار مصرف‌کننده آن قرار می‌گیرد. در این سیستم‌ها اغلب از نظرات مصرف‌کنندگان، به‌عنوان بازخورد استفاده شده و براساس آن سیستم را بهبود می‌بخشند.

پژوهش

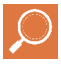

تعریف سیستم‌های اطلاعاتی شباهت زیادی به تعریف یک رایانه دارد. تحقیق کنید چه تفاوتی میان این دو وجود دارد؟

حیات سیستم‌های اطلاعاتی

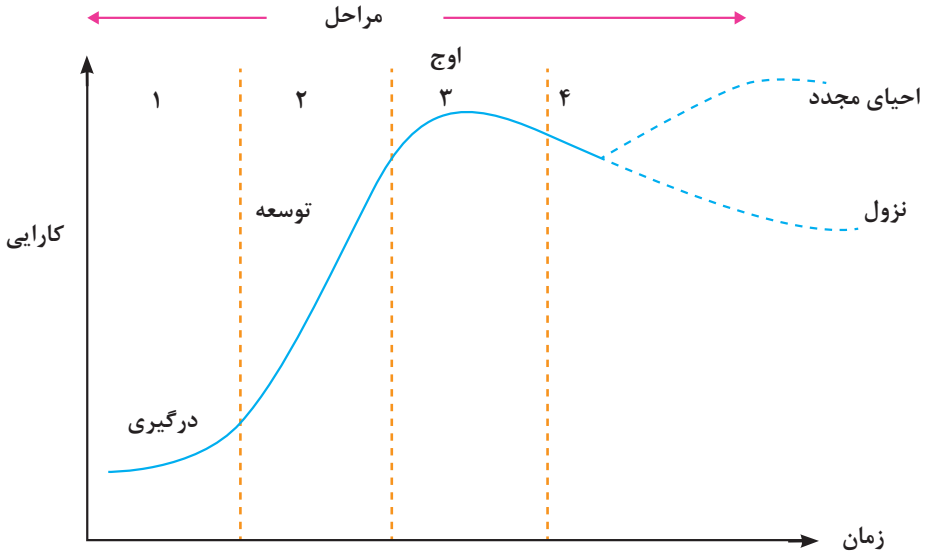

هر موجودیتی از جمله سیستم‌های اطلاعاتی یک دوره حیات را سپری می‌کند. مانند هر موجود زنده‌ای روزی زاده می‌شود، دوران رشد خود را سپری کرده و به بلوغ می‌رسد. پس از آن دوران افول تا مرگ را می‌گذراند. سیستم‌های اطلاعاتی به ندرت دچار استهلاک فیزیکی می‌شوند بلکه غالباً از کار افتاده می‌شوند. بدین ترتیب که بازدهی عملکردشان در مقابل پیشرفت‌های سخت‌افزاری و نرم‌افزاری کاهش یافته و در نتیجه کنار گذاشته می‌شوند. این مفهوم را حیات سیستم می‌نامند. برای جلوگیری از افول لازم است سیستم به‌طور دائم احیا شود (شکل ۳).

شکل ۳ـ منحنی حیات سیستم‌های اطلاعاتی (تولد تا افول)

تجزیه و تحلیل سیستم‌های اطلاعاتی

برای احیای یک سیستم یا ایجاد یک سیستم جدید نیاز به **تجزیه و تحلیل سیستم** است. به فرایند شناخت جنبه‌های مختلف سیستم به‌منظور آشنایی با عملکرد اجزای تشکیل‌دهنده آن و بررسی میزان و نحوه ارتباط اجزای موجود در سیستم، تجزیه و تحلیل گفته می‌شود. با استفاده از تجزیه و تحلیل یک سیستم می‌توان اقدام به طراحی و تولید یک سیستم جدید یا مناسب‌ترکرد.

تحلیلگر سیستم کسی است که تجزیه و تحلیل سیستم را انجام می‌دهد و راه‌حل‌هایی برای تغییر و بهینه‌سازی در سیستم‌ها ارائه می‌دهد.

فعالیت کلاسی

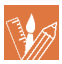

آیا برای ارتقا و بهینه‌سازی **سیستم فروش فرش** نیاز به تجزیه و تحلیل آن است؟ در مورد نظر خود توضیح دهید.

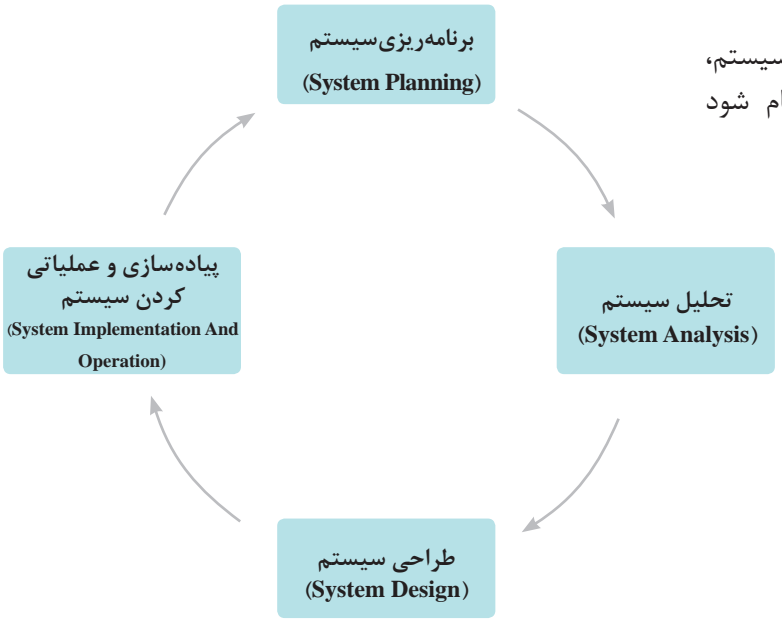

برای ایجاد و حفظ حیات سیستم، چرخه‌ای از فرایندها باید انجام شود (شکل ۴).

شکل ۴ـ چرخه حیات یک سیستم اطلاعاتی

راهبری و تجزیه و تحلیل یک سیستم نمونه

با راهنمایی هنرآموز و با توجه به علاقه‌تان، یکی از موضوعات جدول ۲ را انتخاب کرده و در طول پودمان مراحل تجزیه و تحلیل را برای آن انجام دهید. در هر مورد، خدماتی که به مشتریان ارائه می‌شود مشخص شده‌اند. کار روی سیستم منتخب در قالب تیم‌های ۳ نفره انجام گیرد.

جدول ۲ـ سیستم‌های پیشنهادی برای تجزیه و تحلیل

سیستم	خدمات ارائه شده
سیستم خدمات Gamenet	ارائه وسیله بازی به مشتریان ـ مدیریت هزینه‌ها و سود به‌دست آمده
سیستم بلیت فروشی شهربازی	صدور بلیت برای مراجعه‌کنندگان ـ اعلام هزینه‌های استفاده از هر وسیله ـ اعلام جوایز ـ مدیریت مالی فروش بلیت
سیستم خدمات باشگاه ورزشی	ارائه خدمات ورزشی به مشتریان ـ اعلام هزینه خدمات ـ مدیریت منابع مالی سیستم
سیستم فروشگاه اینترنتی	اطلاع‌رسانی هزینه‌های خدمات ـ مدیریت مالی منابع
سیستم خدمات آرایش و پیرایش	اطلاع‌رسانی هزینه‌های خدمات ـ مدیریت مالی منابع

مهندس امیدزاده تصمیم دارد هنرجویان را به‌صورت عملی با تجزیه و تحلیل یک سیستم آشنا کند. او به‌عنوان راهبر پروژه و هنرجویان به‌عنوان اعضای تیم تجزیه و تحلیل، کار را به جلو خواهند برد. راهبر پروژه در حین اجرای پروژه و با استفاده از ابزارها و تکنیک‌های خاص، سعی در برقراری تعادل بین سه عامل هزینه، زمان و کیفیت را دارد. مهندس امیدزاده از هنرجویان می‌خواهد که فهرست سیستم‌های موجود در هنرستان را تهیه کنند. سپس از آنها می‌خواهد که یک سیستم را برای انجام تجزیه و تحلیل انتخاب کنند. هنرجویان بعد از بحث و گفت‌وگو با یکدیگر «سیستم ثبت نام هنرستان» را برای راهبری و تجزیه و تحلیل در کلاس درس انتخاب می‌کنند.

مراحل تجزیه و تحلیل سیستم در فرایند تولید نرم‌افزار

گام اول: برنامه‌ریزی

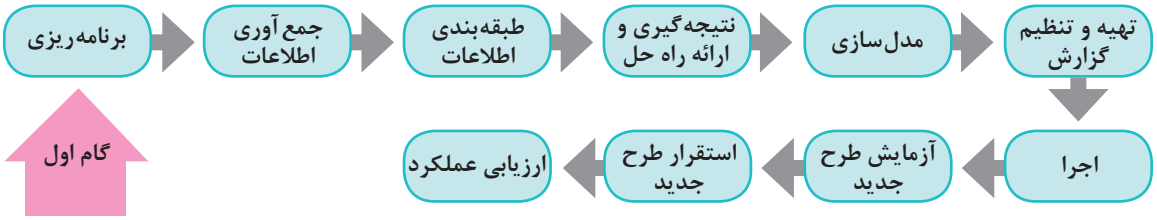

اگر هدف، بهبود سیستم موجود یا ایجاد سیستم جدید باشد، باید نیازهای جدید و یا مشکلات فعلی و خطرات احتمالی (ریسک) به دقت فهرست شوند. این نیازها ممکن است در حوزه‌های فنی، اقتصادی، منابع مورد نیاز سخت‌افزاری، نرم‌افزاری، منابع انسانی و ... باشد. ریسک را می‌توان شرایط نامطلوبی دانست که واقعاً رخ می‌دهند. ریسک‌های پروژه، نرم‌افزار در حال توسعه و سازمان را تهدید می‌کنند. پس از بررسی **امکان‌سنجی** یا امکان‌انجام تغییرات، اولویت‌بندی، زمان‌بندی و همچنین تعیین محدوده سیستم از موارد مهم دیگر برنامه‌ریزی است. فرایند زمان‌بندی، کل کار پروژه را به فعالیت‌های جداگانه‌ای تقسیم می‌کند و زمان مورد نیاز برای کامل کردن این فعالیت‌ها را برآورد می‌کند.

یادداشت

امکان‌سنجی، گامی مهم در انجام هر پروژه‌ای است. اگر در پروژه شرایط، محدودیت‌ها و خواسته‌ها با یکدیگر سازگار نباشند، اقدام برای انجام آن پروژه منجر به اتلاف منابع است.

فعالیت کلاسی

چه دلایلی مانع از بهینه‌سازی سیستم سناد توسط هنرجویان شده است؟

روز بعد و در زنگ تفریح، دانا و دوستانش در مورد انتخاب سیستم جدید صحبت می‌کردند. قبل از ظهر یکی از هنرجویان از مسئول بوفه درخواست یک ساندویچ کرد ولی مسئول بوفه به او اعلام کرد که ساندویچ تمام شده است. دانا گفت که این بی‌برنامگی مشکل همیشگی بوفه است و به دوستانش بهینه‌سازی سیستم بوفه هنرستان را پیشنهاد داد. مهندس امیدزاده برای آنها توضیح داد که سیستم بوفه شامل چندین زیر سیستم است و بهتر است یکی از این زیرسیستم‌ها انتخاب شود:

۱ـ زیرسیستم فروش ۲ـ زیرسیستم خرید ۳ـ زیرسیستم سفارش

۴ـ زیرسیستم انبار ۵ـ زیرسیستم اداری

تیم تجزیه و تحلیل با بحث و گفت‌وگو و هدایت مهندس امیدزاده سیستم سفارش را انتخاب کرد. با مسئول بوفه در مورد استقرار سیستم سفارش صحبت شد. با توجه به مزایای مطرح شده، این طرح مورد استقبال مسئولین قرار گرفت. در مورد پروژه سیستم سفارش در مرحله برنامه‌ریزی موارد زیر مد نظر است:

مشخصه برنامه‌ریزی	پاسخ به پرسش‌ها	توضیحات
منابع	■ سخت‌افزاری ■ نرم‌افزاری ■ دامنه و میزبان ■ منابع انسانی	از لحاظ سخت‌افزار رایانه، نرم‌افزار، دامنه و میزبان تارنما مشکلی وجود ندارد. هزینه نیروی انسانی نیز پایین است و این دلیل به صرفه بودن پروژه است. از هنرجویان پایه ۱۰ به‌عنوان تحلیلگر و از هنرجویان پایه ۱۱ به‌عنوان برنامه‌نویس استفاده می‌شود. راهبر پروژه نیز هنرآموز درس است.
زمان‌بندی	در چه زمانی سیستم باید آماده تحویل شود؟ **حداکثر تا ۴ ماه**	با توجه به زمان‌بندی، این پروژه باید حداکثر در ۴ ماه انجام شود. بعد از تکمیل فرایند در ۴ ماه آینده، آزمایش و ارزیابی و استقرار سیستم انجام خواهد شد. از سال تحصیلی آینده نیز سیستم اجرایی می‌شود.
امکان‌سنجی	آیا نرم‌افزاری برای پاسخ به نیازمندی‌های تعیین شده وجود دارد؟ اگر پاسخ مثبت است چرا از آن استفاده نمی‌کنید؟ **چون با نیازهای بوفه هنرستان ما منطبق نیست.** چه میزان منابع مالی برای این برنامه در نظر گرفته‌اید؟ **از این لحاظ محدودیتی وجود ندارد.**	این سیستم در بوفه هنرستان وجود ندارد.
اولویت‌بندی زیرسیستم‌ها	کدام قسمت برنامه برایتان اولویت دارد؟ **زیرسیستم سفارش**	
ریسک (خطرات احتمالی)	□ خطر زیاد ■ خطر کم	به علت عدم نیاز به سخت‌افزار خاص و همچنین قرارداد یک ساله مسئول بوفه با هنرستان و در نتیجه عدم تغییر مسئول بوفه درطول سال تحصیلی ریسک کم است.

فعالیت گروهی

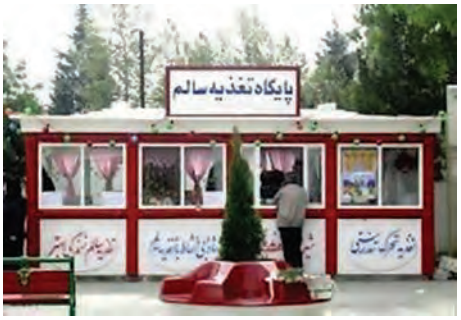

۱ مزایای سیستم نرم‌افزاری سفارش از بوفه چیست و جزء کدام مورد از **عوامل ایجاد پروژه‌ها** قرار می‌گیرد؟

۲ گام برنامه‌ریزی را با حضور در محل سیستم منتخب انجام دهید. نتایج را در جدول زیر وارد کرده و در کلاس بررسی کنید.

مشخصه برنامه‌ریزی	پاسخ به پرسش‌ها	توضیحات
منابع	☐ سخت‌افزاری ☐ نرم‌افزاری ☐ دامنه و میزبان ☐ منابع انسانی	
زمان‌بندی	در چه زمانی سیستم باید آماده تحویل شود؟	
امکان سنجی	آیا نرم‌افزاری برای پاسخ به نیازمندی‌های تعیین شده وجود دارد؟ اگر پاسخ مثبت است چرا از آن استفاده نمی‌کنید؟ چه میزان منابع مالی برای این برنامه در نظر گرفته‌اید؟	
اولویت‌بندی زیرسیستم‌ها	کدام قسمت از برنامه برایتان اولویت دارد؟	
ریسک (خطرات احتمالی)	☐ خطر زیاد ☐ خطر کم	

گام دوم: جمع آوری اطلاعات

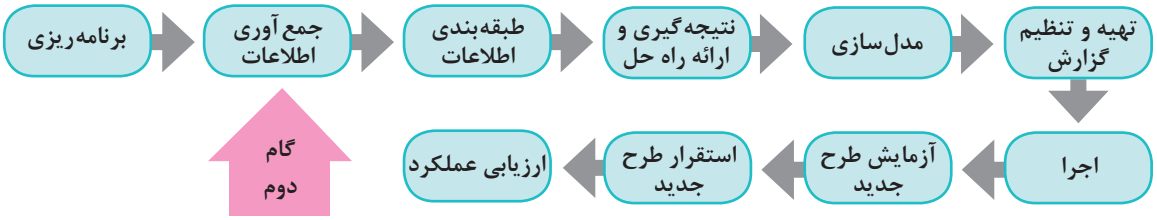

این گام در اصل، برقراری ارتباط با مشتریان و افراد ذی‌نفع است. نتیجه این فعالیت جمع‌آوری اهداف و نیازمندی‌ها خواهد بود. روش‌های جمع‌آوری اطلاعات عبارت‌اند از:

۱ نمونه‌برداری
۲ استفاده از تجربیات قلمروهای مشابه
۳ مشاهده محیط کاری
۴ پرسش‌نامه
۵ مصاحبه
۶ نمونه‌سازی

۱ـ نمونه‌برداری: با مطالعه مستندات، فرم‌ها و پرونده‌ها می‌توان به حقایق بسیاری در مورد سیستم دست یافت. این اطلاعات بدون برخورد مستقیم با کاربران صورت می‌گیرد.

دانا و هم‌گروهی‌هایش برای تهیه مستندات و فرم‌ها به بوفه هنرستان مراجعه کردند. اما مشخص شد که فرمی مربوط به سفارش خوراک و کالا در بوفه هنرستان ایران وجود ندارد.

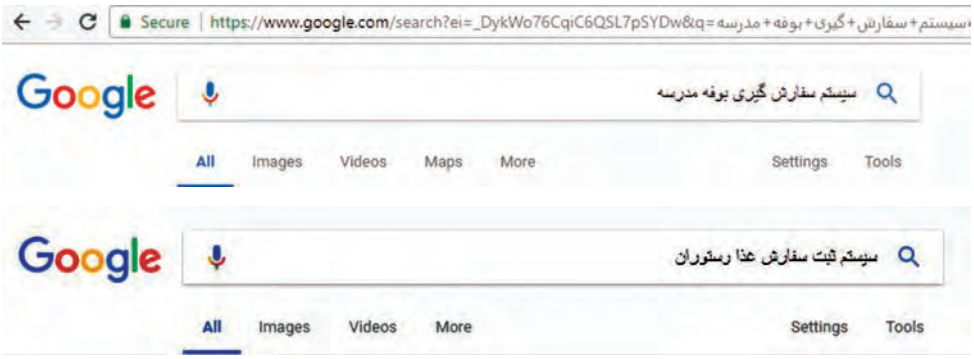

۲ـ استفاده از تجربیات قلمروهای مشابه: در نقاط مختلف کشور و حتی دنیا، تیم‌های مختلفی بر روی سیستم مورد نظر کار کرده‌اند. راجع به سیستم‌های مشابه سفارش کالا می‌توان در اینترنت جست‌وجو کرد و فرم‌ها و مستندات آنها را مورد بررسی قرار داد.

شکل ۵ـ جست‌وجوی تجربیات قلمروهای مشابه برای سیستم سفارش بوفه

فعالیت گروهی

از تجربیات قلمروهای مشابه برای سیستم منتخب استفاده کنید.

۳ـ مشاهده محیط کاری: مشاهده، یکی از مؤثرترین تکنیک‌ها برای گردآوری اطلاعات و درک سیستم است. در این روش تحلیلگر از نزدیک شاهد گردش کار در محیط خواهد بود.

جدول ۳ـ مزایا و معایب مشاهده محیط کاری

مزایای مشاهده	معایب مشاهده
قابلیت اطمینان	تغییر رفتار افراد در هنگام مورد توجه قرار گرفتن
هزینه پایین	عدم برخورد تحلیلگر با برخی روال‌های کاری

کنجکاوی

جدول ۳ را تکمیل کنید.

تیم تجزیه و تحلیل همراه با راهبر پروژه به‌صورت حضوری با شیوه کار بوفه آشنا شدند. در بوفه یادداشت‌های مسئول بوفه برای فروش کالا، قوانین بهداشت و توصیه‌های مدیریت هنرستان دیده می‌شد. همچنین مشاهده شد هنرجویان برای دریافت میز صرف غذا به مسئول بوفه مراجعه می‌کنند. خدمات میز توسط پیشخدمت انجام می‌گیرد. در بوفه هنرستان ایران وظیفه تهیه غذا نیز برعهده مسئول بوفه است.

فعالیت گروهی

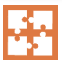

محیط کاری سیستم منتخب خود را مشاهده و بررسی کنید. مستندات خود را به هنرآموز تحویل دهید.

۴ـ پرسش‌نامه: پرسش‌نامه شامل دسته‌ای از پرسش‌هاست که برطبق اصول خاصی تدوین شده است و به‌صورت کتبی به افراد ارائه می‌شود. پاسخگو بر اساس نوع پرسش‌نامه مانند چهار گزینه‌ای به آن جواب می‌دهد. در این روش سؤالاتی به وسیله تحلیلگر طرح شده، بین کاربران محیط عملیاتی توزیع می‌شود.

جدول ۴ـ مزایا و معایب پرسش‌نامه

مزایای پرسش‌نامه	معایب پرسش‌نامه
پاسخگویی سریع است.	هیچ ضمانتی وجود ندارد که همه افراد به سؤالات پاسخ دهند.
نسبتاً کم هزینه است.	تهیه پرسش‌نامه‌های خوب معمولاً مشکل است.
پاسخ‌ها می‌توانند جدول‌بندی شده و سریعاً تحلیل شوند.	پرسش‌نامه‌ها قابلیت انعطاف ندارند. مثلاً تحلیلگر نمی‌تواند سؤالی برای تفسیرِ یک پاسخ بپرسد.
هویت فرد پاسخ دهنده مشخص نمی‌شود.	
وقت بیشتر برای پاسخگویی وجود دارد.	
تعداد بیشتری از افراد می‌توانند پاسخگو باشند.	

فعالیت کلاسی

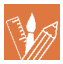

سایر مزایا و معایب استفاده از پرسش‌نامه را در جدول ۴ اضافه کنید.

با کمک راهبر پروژه پرسش‌نامه زیر برای سیستم سفارش بوفه طراحی شد:

پرسش‌نامه سیستم سفارش بوفه هنرستان					
ردیف	پرسش	ارزیابی مراجعه کنندگان از پرسش			
		ضعیف (۰)	متوسط (۱)	خوب (۲)	خیلی خوب (۳)
۱	تنوع خوراک و اجناس بوفه هنرستان چگونه است؟				
۲	آیا تا به‌حال پیش آمده به بوفه مراجعه کنید و خوراکی تمام شده باشد؟				
۳	آیا توصیه اولیا در مورد خوراک مورد علاقه شما توسط مسئول بوفه ترتیب اثر داده می‌شود؟				
۴	نظر شما در مورد پرداخت مبالغ توسط اولیا از طریق یک درگاه بانکی چیست؟ (شما فقط تحویل‌گیرنده سفارش باشید.)				
۵	میزان رضایت شما از بوفه چقدر است؟				
۶	پیشنهاد خاصی برای سیستم سفارش بوفه هنرستان دارید؟				

راهبر پروژه با کمک عوامل اجرایی هنرستان پرسش‌نامه بالا را در اختیار هنرجویان پایه‌های مختلف قرار می‌دهد. پاسخ‌های جمع‌آوری شده در اختیار تیم تجزیه و تحلیل قرار می‌گیرد.

فعالیت گروهی

یک پرسش‌نامه برای سیستم منتخب طراحی کنید و به هنرآموز خود تحویل دهید.

۵ـ مصاحبه: مهم‌ترین و پرکاربردترین روش جمع‌آوری اطلاعات به‌ویژه در سیستم‌ها و محیط‌های عملیاتی کوچک است. در این روش، جمع‌آوریِ اطلاعات به‌صورت رودررو یا چهره به چهره (face to face) صورت می‌گیرد. مصاحبه‌کننده باید روابط عمومی بالایی داشته باشد. زیرا افراد مصاحبه‌شونده دارای نظرات، انگیزه و شخصیت متفاوتی هستند. یک مصاحبه می‌تواند در مراحل متعدد و با توجه به ابهامات تحلیلگر انجام شود.

فیلم

پویانمایی « شیوه مصاحبه»

جدول ۵ـ مزایا و معایب مصاحبه

مزایای مصاحبه	معایب مصاحبه
دریافت بازخورد از مصاحبه‌شونده امکان‌پذیر است.	زمان‌بر و پرهزینه است.
امکان مشاهده حرکاتِ مصاحبه‌شونده در طیِ مصاحبه وجود دارد.	مصاحبه ممکن است به علت موقعیت مصاحبه‌شونده امکان‌پذیر نباشد. مثل: مصاحبه با رئیس یک سازمان
امکان تغییر و تطبیق سؤالات با توجه به شخصیت مصاحبه‌شونده وجود دارد.	موقعیت مصاحبه، به تواناییِ تحلیلگر در برقراری ارتباط با افراد بستگی دارد.
تحلیلگر می‌تواند شرایطی را فراهم کند که مصاحبه‌شونده آزادانه و به راحتی به سؤالات پاسخ دهد.	

گاهی مصاحبه از چارچوب آن خارج می‌شود. در چنین شرایطی وظیفه هدایت مصاحبه‌شونده به سمت هدف اصلی برعهده تحلیلگر است. در طی مصاحبه باید قواعد زیر رعایت شود:

این موارد را انجام دهید	این موارد را انجام ندهید
مؤدب باشید.	از مطرح کردن سؤالات غیرضروری خودداری کنید.
به صحبت‌های مصاحبه‌شونده با دقت گوش کنید.	از ابراز نظرِ شخصی در طی مصاحبه دوری کنید.
کنترل خود را حفظ کنید.	از صحبت کردن به‌جای گوش کردن خودداری کنید.
کنجکاو باشید.	درباره موضوع یا مصاحبه‌شونده، هیچ پیش‌فرضی در ذهن خود قرار ندهید.
کنترل مصاحبه را حفظ کنید.	
صبور و شاداب و بشاش باشید.	

فعالیت کلاسی

جدول بالا را کامل کنید.

نمونه سؤالاتی که در مصاحبه با مسئول بوفه هنرستان مطرح شده است (مصاحبه بنا بر ضرورت و بر اساس پیشنهاد راهبر پروژه در دو مرحله انجام شد):

الف) مرحله اول مصاحبه، پرسش‌ها درباره روال کلی کار است.

۱ـ برنامه خاصی برای فروش کالاها و اجناس دارید؟

۲ـ معمولاً چه کالاهایی را برای فروش می‌آورید؟

۳ـ زمان‌بندی خاصی برای کار بوفه هنرستان در نظر دارید؟

۴ـ آیا از دستگاه کارت خوان استفاده می‌کنید؟

۵ ـ

۶ ـ

ب) مرحله دوم مصاحبه، پرسش‌ها درمورد راهکارها و پیشنهادها برای بهتر شدن سیستم فروش است.

۱ـ آیا می‌توان برای هر هنرجو حساب اعتباری در نظر گرفت تا اولیا آن را شارژ کرده و پرداخت‌ها از طریق آن انجام شود؟

۲ـ آیا سفارش‌ها می‌توانند روزانه و یا هفتگی با یک راهکار پیشنهادی مثل استفاده از یک نرم‌افزار ثبت شوند؟

۳ـ میزان فروش هر خوراک را به تفکیک دارید؟

۴ـ آیا غذایی که سفارش می‌دهید براساس محبوبیت آنها و یا براساس یک برنامه مشخص است؟

۵ ـ

فعالیت گروهی

در هر دو مصاحبه پرسش‌های دیگری را اضافه کنید.

۶ـ نمونه‌سازی (Prototype): به عملِ ساختِ یک مدلِ کاری با مقیاس کوچک از نیازمندی‌های کاربران به‌منظورکشف یا وارسی و تأیید نیازمندی‌ها، نمونه‌سازی گفته می‌شود. این مدل می‌تواند بسیار مختصر و مفید باشد و حتی بر روی کاغذ پیاده‌سازی شود. با نمونه‌سازی، کاربر ارتباط میان خود و نرم‌افزار را حس کرده و متوجه نحوه عملکرد نرم‌افزار می‌شود.

در بوفه هنرستان مراحل کار به‌صورت زیر است:

۱ مراجعه‌کننده یا همان هنرجو برای دریافت خدمات به بوفه می‌رود.

۲ پیشخدمت خدمات میز مانند نظافت را ارائه می‌کند.

۳ مسئول بوفه سفارش‌های تغذیه را دریافت می‌کند. همین‌طور خدمات مالی را انجام می‌دهد.

۴ ولی هنرجو سفارش تغذیه و پرداخت مالی را انجام می‌دهد.

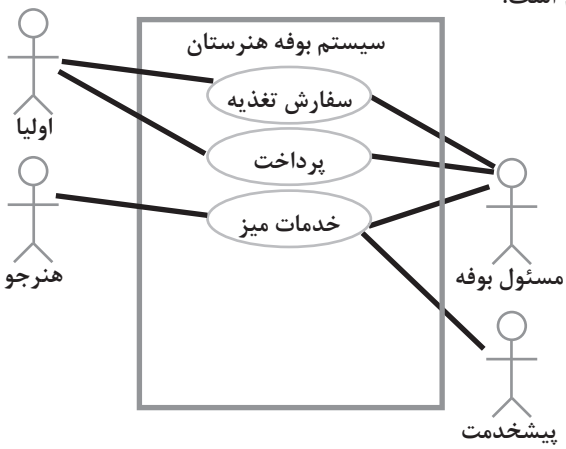

در شکل ۶ نمودار[1] بخشی از سیستم بوفه هنرستان نمایش داده شده است. مشاهده این نمودار در درک عوامل سیستم و روابط آنها لازم است.

شکل ۶ـ نمودار بخشی از سیستم بوفه هنرستان

فعالیت گروهی

نمونه‌سازی را برای سیستم منتخب خود انجام دهید.

گام سوم: طبقه‌بندی اطلاعات

دسته‌بندی اطلاعات به شکل‌های مختلفی مانند جدول و نمودار انجام شود. با استفاده از طبقه‌بندی اطلاعات می‌توان تصویر مشخصی از وضع موجود ارائه داد.

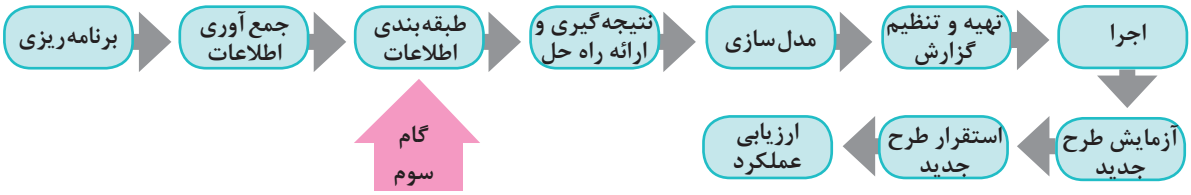

۱ـ برای نمایش اطلاعات مربوط به نیازهای کاربران از نمودار Use Case استفاده شده است.

ردیف	روز هفته	تغذیه و خوراک
۱	شنبه	عدسی
۲	یکشنبه	لوبیا
۳	دوشنبه	سوپ ـ ساندویچ الویه
۴	سه‌شنبه	املت
۵	چهارشنبه	آش ـ فلافل

ردیف	کالاها و اجناس بوفه
۱	کیک
۲	شیر
۳	انواع آبمیوه
۴	بیسکویت
۵	آدامس و شکلات
۶	.....

طبقه‌بندی اطلاعات به‌دست آمده از مصاحبه با مسئول بوفه هنرستان و مشاهده محیط کاری

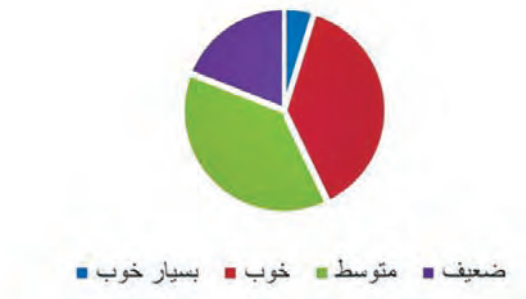

نظر سنجی درباره میزان رضایت از بوفه هنرستان

طبقه‌بندی اطلاعات به‌دست آمده از پرسش‌نامه

فعالیت گروهی

طبقه‌بندی اطلاعات را برای سیستم منتخب به‌صورت جدول انجام دهید.

گام چهارم: نتیجه‌گیری و ارائه راه حل

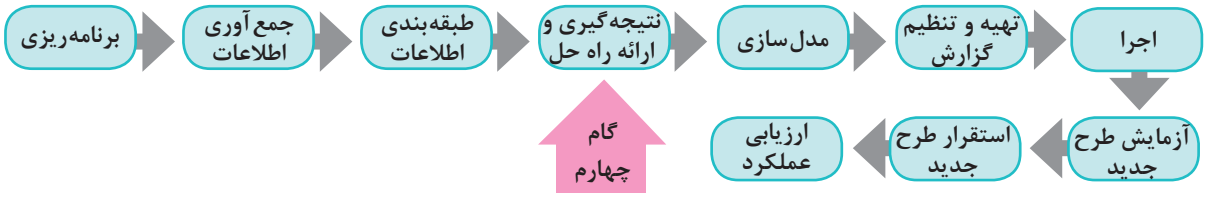

در بخش نتیجه‌گیری، تحلیلگر به تفسیر یافته‌های خود می‌پردازد. کشف علت مشکلات سیستم در این مرحله روی می‌دهد. همچنین تحلیلگر با کمک خلاقیت و ابتکار و شناختی که از وضع موجود سیستم دارد، راه‌حل‌هایی منطقی و قابل اجرا برای رفع مشکلات ارائه می‌دهد. در اینجا مواردی مانند مطابقت با قوانین و رعایت تناسب بین هزینه‌ها و منافع حاصل از اجرای طرح، باید مدنظر قرار گیرند.

تیم تجزیه و تحلیل پس از مطالعه بر روی سیستم جاری و با راهنمایی‌های راهبر پروژه فهرستی از مشکلات سیستم بوفه هنرستان به شرح زیر تهیه کرد:

۱ فرایند بوفه، سفارش محور (براساس سفارش) نیست.

۲ اطلاعات فعالیت‌ها ثبت نمی‌شود و در نتیجه نمی‌توان از فعالیت‌های سیستم گزارش داشت. برای مثال تهیه فهرستی از سفارش مشتریان مقدور نیست. این فهرست می‌تواند مسئول بوفه را در ارائه بهتر خدمات یاری دهد.

۳ درحوزه مدیریت مالی بوفه هنرستان، گزارش‌گیری انجام نمی‌شود.

۴ به مشتریان برگه خرید ارائه نمی‌شود.

۵ امکانات تغذیه‌ای هنرجویان بر پایه نظرات والدین آنها نیست.

با توجه به این مشکلات تیم تجزیه و تحلیل به این نتیجه رسید که تهیه یک نرم‌افزار برای برطرف کردن مشکلات بوفه لازم است. مهندس امیدزاده برای ادامه کار فازهای زیر را تعریف کرد:

الف) در فاز اول یک برنامه تحت وب به صورت یک تارنما طراحی خواهد شد. سفارش خوراک و تغذیه به‌وسیله اولیا و از طریق این تارنما صورت می‌گیرد. در این نرم‌افزار هر هنرجو یک حساب اعتباری دارد. امکان واریز وجه به این حساب از امکانات دیگر این نرم‌افزار خواهد بود.

ب) در فاز دوم با توجه به مطالعات انجام شده یک نرم‌افزار تحت تلفن همراه برای سیستم سفارش‌دهی بوفه تهیه خواهد شد. این نرم‌افزار در کنار نرم‌افزار تحت وب به‌کار گرفته می‌شود.

پ) در فاز سوم برای اطلاع‌رسانی به هنرجویان و اولیا آنها از سیستم پیامکی استفاده می‌شود. تشکیل باشگاه مشتریان بوفه هنرستان ایران از مزایای این روند خواهد بود.

فعالیت گروهی

گام نتیجه‌گیری و ارائه راه حل را برای سیستم منتخب انجام دهید.

گام پنجم: مدل‌سازی

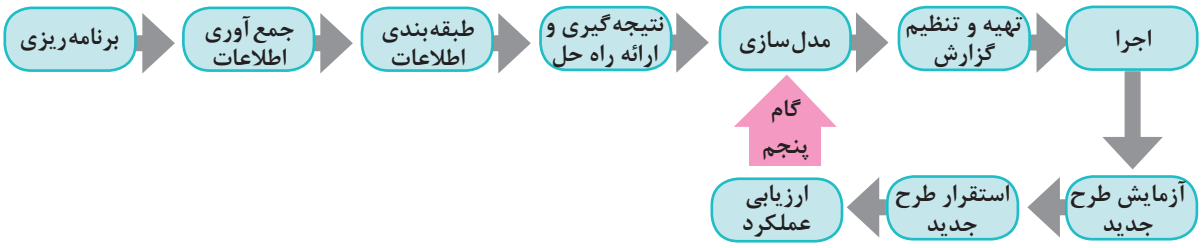

یک معمار، طراح خودرو و یا نجار همیشه با مدل‌ها سروکار دارند. قبل از ساخت هر چیزی بهتر است یک طرح اولیه (Sketch) از آن بر روی کاغذ کشیده شود. این طرح برای درک ارتباط اجزا و جزئیات کار بسیار مفید است. طراح در صورت نیاز می‌تواند طرح را کامل و کامل‌تر کرده و هر بار جزئیات بیشتری را نمایش دهد.

استفاده از مدل، افراد را برای درک مشکل و ارائه راه‌حل یاری می‌کند. مدل‌سازی در پروژه‌های نرم‌افزاری نیز رایج و در شناخت نیازمندی‌های نرم‌افزار و ارائه راهکار بسیار مفید است. این گام شامل تعیین دقیق ورودی و خروجی، پردازش‌های مورد نیاز و نحوه نمایش است.

تعیین موارد زیر در سیستم سفارش بوفه ضروری است. برای پاسخ به این سؤالات نیاز به تحقیق دارید.

- ازچه زبان رایانه‌ای استفاده شود؟
- نرم‌افزارهای کمکی (tools) و فناوری به‌کار رفته چه هستند؟
- چه پایگاه داده و ساختار پرونده‌ای مورد استفاده قرار گیرد؟
- چه سیستم‌عامل و سخت‌افزار و امکانات دیگری مورد نیاز است؟
- چه شبکه رایانه‌ای مورد نیاز است؟
- طراحی فرم‌های ورود داده‌ها و خروجی‌های سیستم به چه صورت است؟

پیشنهاد ما برای فرم سفارش غذای بوفه هنرستان و فرم اولیا به‌صورت زیر است:

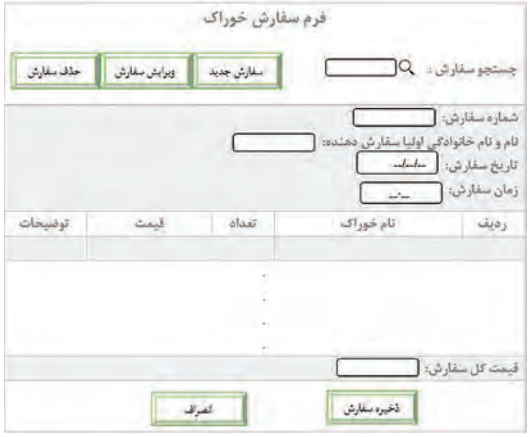

فرم سفارش غذا برای اولیا

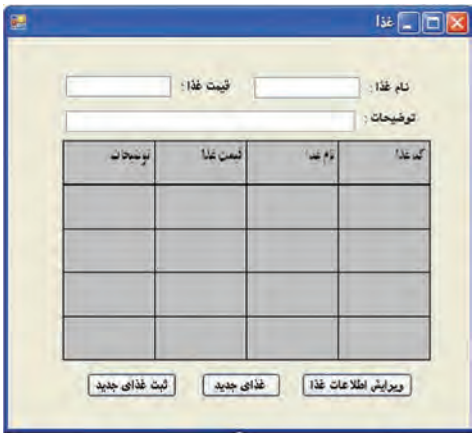

فرم سفارش غذا

برخی گزارش‌های لازم که به‌عنوان خروجی‌های سیستم در نظر گرفته می‌شود:

- گزارش سفارش‌ها در یک بازه زمانی مشخص
- گزارش گردش حساب اعتباری هر هنرجو در یک بازه زمانی مشخص
- گزارش‌های فهرست خوراک‌های موجود در بوفه و...

فعالیت گروهی

۱ برای بوفه هنرستان یک فرم نظرسنجی بر روی کاغذ طراحی کنید.

۲ برای سیستم منتخب خود موارد زیر را تعیین کنید:

- از چه زبان رایانه‌ای استفاده شود؟
- چه پایگاه داده و ساختار پرونده‌ای مورد استفاده قرار گیرد؟
- چه سیستم‌عامل و سخت‌افزار و امکانات دیگری مورد نیاز است؟
- چه شبکه رایانه‌ای به‌کار رود؟
- طراحی فرم‌های ورود داده‌ها و خروجی‌های سیستم به چه صورت است؟

گام ششم: تهیه و تنظیم گزارش

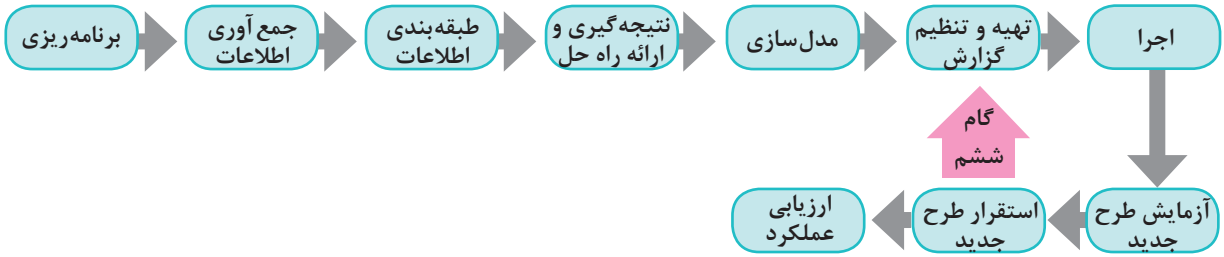

تحلیلگر باید اقدامات صورت گرفته را در گزارشی منظم و دقیق با جزئیات کامل تدوین کند. این گزارش از مرحله جمع‌آوری اطلاعات تا نمودارها و کاتالوگ و واژه‌نامه داده‌ها را شامل می‌شود. علاوه بر اسامی داده‌ها و مشخصات، شامل اطلاعات دیگری مربوط به حق دستیابی افراد به داده‌های مختلف، تاریخ ایجاد و به‌روز درآوردن داده‌ها، تعداد نسخه‌های هر پرونده و... است. گزارش‌نویسی و مستندسازی با کمک راهبر پروژه انجام می‌شود. با تأیید این گزارشات از سوی راهبر سیستم، پروژه به فاز اجرا وارد می‌شود.

فعالیت گروهی

گزارش کلیه فعالیت‌های قبل از گام پنجم (مدل‌سازی) به شکل منظم و دقیق تهیه شود.

پس از تأیید گزارشات توسط راهبر پروژه، کلیه گزارشات در اختیار هنرجویان پایه ۱۱ قرار می‌گیرد. هنرجویان پایه یازدهم تصمیم دارند برای پیاده‌سازی پروژه از Dreamweaver ، Html5 ، CSS3 و Javascript و برای برنامه‌نویسی از PHP استفاده کنند. بانک اطلاعاتی پروژه با MySQL تهیه خواهد شد.

گام هفتم: اجرا

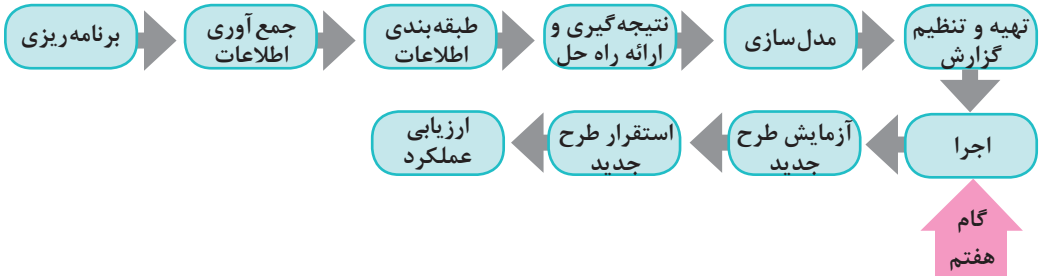

کلیه فعالیت‌های لازم برای تبدیل یک طرح به یک سیستم قابل نصب و عملیاتی، در گام اجرا قرار دارند. کد کردن برنامه (برنامه‌نویسی) در اینجا صورت می‌پذیرد. در این مرحله تحلیلگران در جلسات تولید نرم‌افزار شرکت کرده و بر انجام فرایند اجرا نظارت می‌کنند. در این بخش در صورت نیاز تغییراتی در رویکرد تحلیل و طراحی انجام می‌شود.

این مرحله را هنرجویان پایه یازدهم انجام می‌دهند.

فعالیت گروهی

نمونه‌ای از مصوبات جلساتی که با هنرجویان پایه یازدهم (تیم برنامه‌نویسی) و به منظور اجرای طرح برگزار می‌شود را به راهبر پروژه ارائه دهید.

گام هشتم: آزمایش طرح جدید

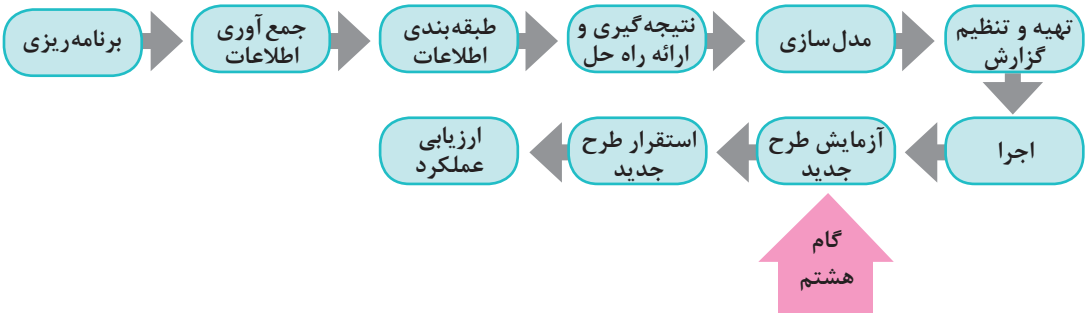

طرح ارائه شده به‌طور محدود با داده‌های آزمایشی تست می‌شود. در این شرایط بسیاری از عیوب و نقص‌های زمان اجرا مشخص شده و می‌توان با ایجاد تغییرات لازم آنها را حذف کرد. این کار جهت اطمینان از نتایج طرح است.

یادداشت

گاهی در طی فرایند آزمایش و یا اجرا و حتی طراحی، مشکلات و محدودیت‌هایی بروز می‌کند. در چنین مواردی نیاز به بازنگری و اصلاح مراحل انجام شده است.

می‌توان سیستم سفارش را فقط برای هنرجویان پایه دهم تست کرد و نتایج طراح را در خصوص ثبت فرم‌های سفارش، گزارشات و ... مشاهده کرد.

فعالیت گروهی

یکی از فرم‌های پیاده‌سازی شده توسط گروه برنامه‌نویسی را انتخاب کنید. فرم را با داده‌های مختلف آزمایش کنید. آیا در ورود و ثبت اطلاعات خطایی می‌بینید؟ گزارشی تهیه کنید و به راهبر پروژه ارائه دهید.

گام نهم: استقرار طرح جدید

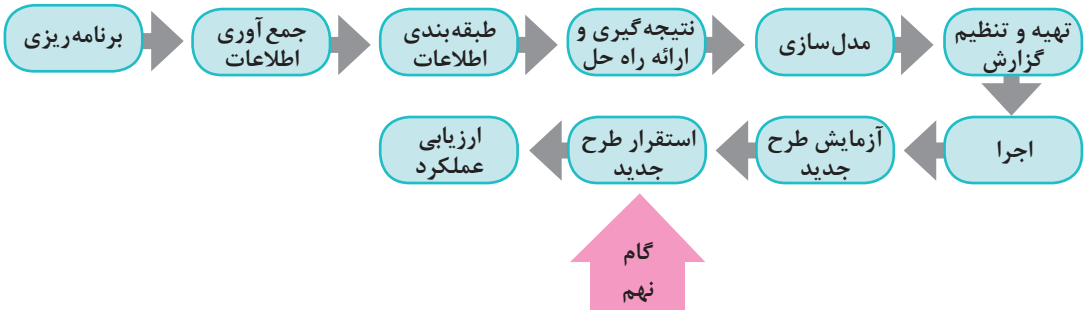

بعد از آزمایش طرح جدید نوبت به استقرار آن می‌رسد. استقرار یک سیستم به معنای تمام شدن مراحل تجزیه و تحلیل نیست بلکه به معنای داشتن اطمینان زیاد به قابلیت‌های آن است.

در استقرار سیستم بوفه هنرستان باید به نکات زیر دقت کرد:
الف) پیشنهاد می‌شود که به مدت ۴ ماه سیستم سفارش بوفه هنرستان به دو صورت دستی و رایانه‌ای مستقر شود.
ب) امکان وقوع مشکلات بعد از ورود داده‌ها و در حین استقرار نیز وجود دارد. ممکن است در مرحله آزمایش و ورود داده‌های محدود مشکلی ایجاد نشود؛ اما سیستم در زمان ورود داده‌های واقعی و حجیم دچار اشکال شود. در صورت نیاز باید دوباره بازنگری و اصلاح انجام گیرد.
پ) حوزه امنیت در این پروژه کمتر مورد توجه قرار گرفته است ولی توجه به آن بسیار ضروری است.

پژوهش

در مورد روش‌های استقرار یک سیستم تحقیق کنید.

فعالیت کلاسی

در زمان استقرار سیستم، چه مشکلات دیگری ممکن است رخ دهد؟ توضیح دهید.

گام دهم: ارزیابی عملکرد

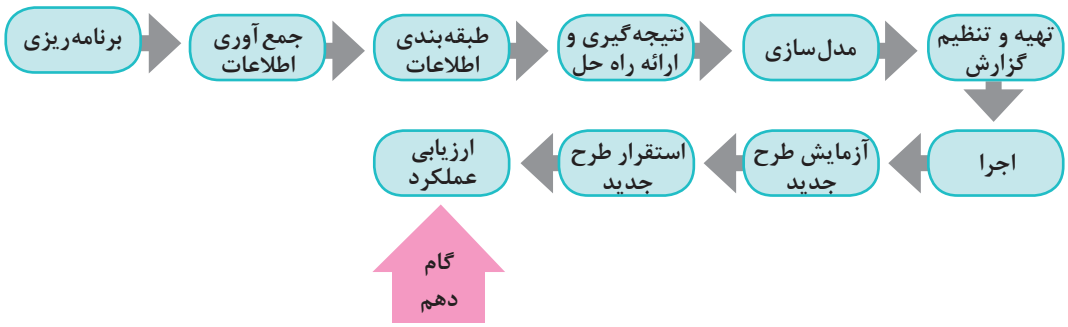

این گام یکی از مهم‌ترین مراحل است. در طول انجام پروژه ممکن است که نیازها، فناوری و دیگر شرایط تغییرکنند. اغلب در چنین شرایطی لازم است اصلاحاتی در سیستم طراحی شده اعمال گردد. هدف از این ارزیابی، سنجش میزان موفقیت سیستم همگام با آخرین تغییرات است.

یادداشت

بعد از تحویل نرم‌افزار، مشتری به ارزیابی آن می‌پردازد و نتایج به‌صورت بازخوردی از عملکرد نرم‌افزار ارائه می‌شود.

در سیستم سفارش بوفه هنرستان ارزیابی مشتریان از طریق پرسش‌نامه یا شبکه‌های اجتماعی و یا پیامک انجام می‌شود. می‌توان سیستم را براساس بازخورد به‌دست آمده توسعه داد. انتظار می‌رود پس از اجرای گام‌های انجام شده، وضعیت بوفه هنرستان بهتر شده باشد. به همین دلیل پس از استقرار سیستم نصب شده، فرم نظرسنجی رضایت از عملکرد بوفه هنرستان دوباره توزیع می‌شود. سپس نمودار میزان رضایت از بوفه رسم شده و با نمودار قبلی مقایسه خواهد شد. از آنجایی که هنوز اجرای سیستم پیشنهادی انجام نشده است ارزیابی این طرح امکان‌پذیر نیست.

فعالیت گروهی

در ارزیابی عملکرد سیستم منتخب چه روش‌های دیگری برای ارزیابی مشتریان و بازخورد از آنها پیشنهاد می‌دهید؟

جدول ارزشیابی پایانی

عنوان پودمان	تکالیف عملکردی (واحد یادگیری)	استاندارد عملکرد	نتایج مورد انتظار	شاخص تحقیق	نمره
پودمان چهارم (تجزیه و تحلیل سیستم‌های اطلاعاتی)	۱ـ تحلیل اجزای سیستم	تجزیه و تحلیل یک سیستم مبتنی بر هدف مشخص	بالاتر ازحد انتظار	ـ انتخاب روش مناسب جمع‌آوری داده ـ تحلیل ورودی‌ها، خروجی‌ها (نتایج) و پردازش یک سیستم ـ ایجاد تعادل در یک سیستم از طریق بازخورد و کنترل	۳
	۲ـ تحلیل مراحل چرخه حیات سیستم		درحد انتظار	ـ استخراج اجزای یک سیستم با توجه به هدف مشخص ـ تفکیک زیرسیستم‌های یک سیستم ـ تحلیل گام‌های فرایند تولید نرم‌افزارموجود (برنامه‌ریزی، جمع‌آوری داده‌ها، طبقه‌بندی اطلاعات، نتیجه‌گیری و ارائه راه‌حل، مدل‌سازی، تهیه و تنظیم گزارش، اجرای طرح، آزمایش طرح جدید، استقرار طرح جدید، ارزیابی عملکرد) ـ مقایسه روش‌های جمع‌آوری داده‌ها	۲
			پایین‌تر از حد انتظار	ـ بیان ضرورت تجزیه و تحلیل سیستم‌ها در طراحی سیستم‌های جدید ـ کاربرد کلیات چرخه حیات سیستم‌های اطلاعاتی	۱
نمره مستمر از ۵					
نمره واحد یادگیری از ۳					
نمره واحد یادگیری از ۲۰					

پودمان پنجم

فناوری‌های نوین

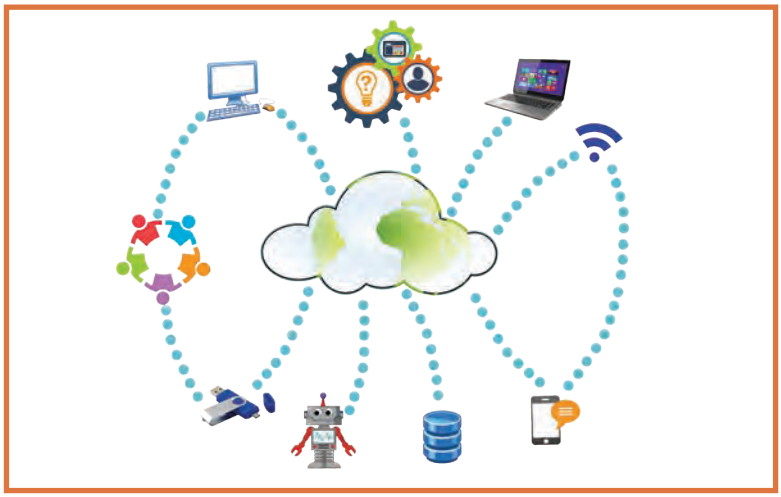

فناوری یا تکنولوژی از دو واژهٔ techne به معنی هنر و مهارت و logie به معنی علم و دانش تشکیل شده است و مجموعه‌ای از فرایندها، روش‌ها، فنون، ابزار، تجهیزات، ماشین‌آلات و مهارت‌هایی است که توسط آنها کالایی ساخته شده و یا خدمتی ارائه می‌شود. فناوری به‌طور مستمر در حال رشد است و در هر زمان برای حل مسئله‌های بشری، کاربردهایی از علم را عرضه می‌کند که از تأثیرگذاری زیادی در زندگی فردی و اجتماعی انسان‌ها برخوردار است.

در این پودمان نمونه‌هایی از فناوری‌های به روز، به همراه مزایا و معایب آنها و معرفی وظایف گروه شغلی رشته شبکه و نرم‌افزار رایانه و نکاتی دربارهٔ بهداشت حرفه‌ای؛ برای حفظ سلامتی در کار با رایانه، بیان شده است.

شایستگی‌هایی که در این پودمان کسب می‌کنید:

- تحلیل رشته و فناوری‌های نوین
- تحلیل مسیر شغلی رشته

دانا به بازی‌های رایانه‌ای بسیار علاقه‌مند است. او هنرجوی رشته شبکه و نرم‌افزار رایانه است و تمایل دارد در آینده طراحی بازی‌های رایانه‌ای را به‌عنوان یک شغل انتخاب کند. عموی او مهندس رایانه است. او برای دانا توضیح می‌دهد که رایانه منحصر به بازی‌های رایانه‌ای نیست و امروزه در هر جا، رد پای فناوری‌های رایانه‌ای دیده می‌شود.

به‌کارگیری ربات و علم رباتیک

او متن روبه‌رو را به دانا نشان می‌دهد:

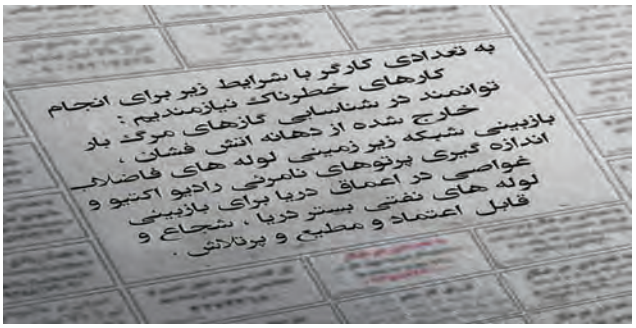
به تعدادی کارگر با شرایط زیر برای انجام
کارهای خطرناک نیازمندیم:
توانمند در شناسایی گازهای
خارج شده از دهانه آتش فشان،
بازبینی شبکه زیر زمینی لوله های مرکز بار
اندازه گیری پرتوهای نامرئی رادیو اکتیو و
غواصی در اعماق دریا برای بازبینی
لوله های نفتی بستر دریا، شجاع و
قابل اعتماد و مطیع و پوتانش.

کنجکاوی

به نظر شما کارگری با مشخصات مورد نیاز پیدا می‌شود؟ راه حل چیست؟

دانا نیز مانند شما به یک واژه می‌رسد: ربات!.

اما تصور دانا از یک ربات، یک آدم‌آهنی است. عموی دانا یک مجله در اختیار او می‌گذارد که در آن ربات‌هایی وجود دارند که شبیه آدم آهنی نیستند.

فیلم

فیلم «ربات نارگیل چین»

فعالیت گروهی

پس از مشاهده فیلم، برای هر ربات نام مناسبی را انتخاب کنید و در مورد کاری که انجام می‌دهد با هم‌گروهی خود بحث کنید.

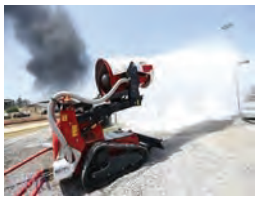
.....

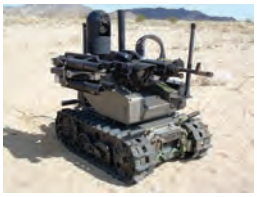
.....

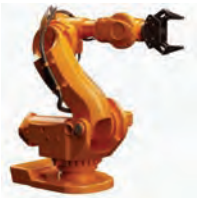
.....

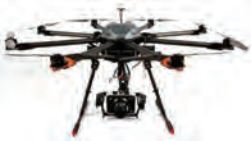
.....

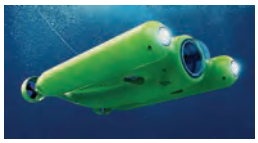
.....

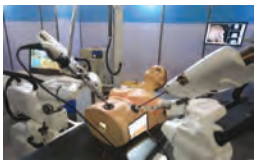
.....

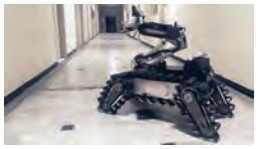
.....

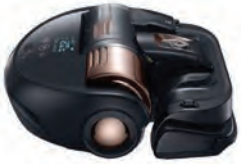
.....

واژه ربات به معنای برده و رعیت است. پدر علم رباتیک دانشمندی به نام الجزری است. او نخستین ربات قابل برنامه‌ریزی انسان‌نما را در اواخر عمرش ساخت. اختراع او، یک قایق آبی بود که در آن چهار آدمک موسیقی می‌نواختند و سازها به‌صورت هیدرولیک و با کمک آب برنامه‌ریزی می‌شدند (شکل ۱).

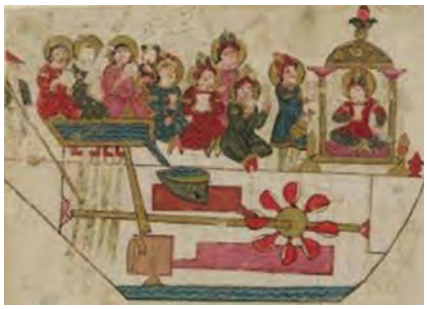

شکل ۱ــ ربات اختراع الجزری

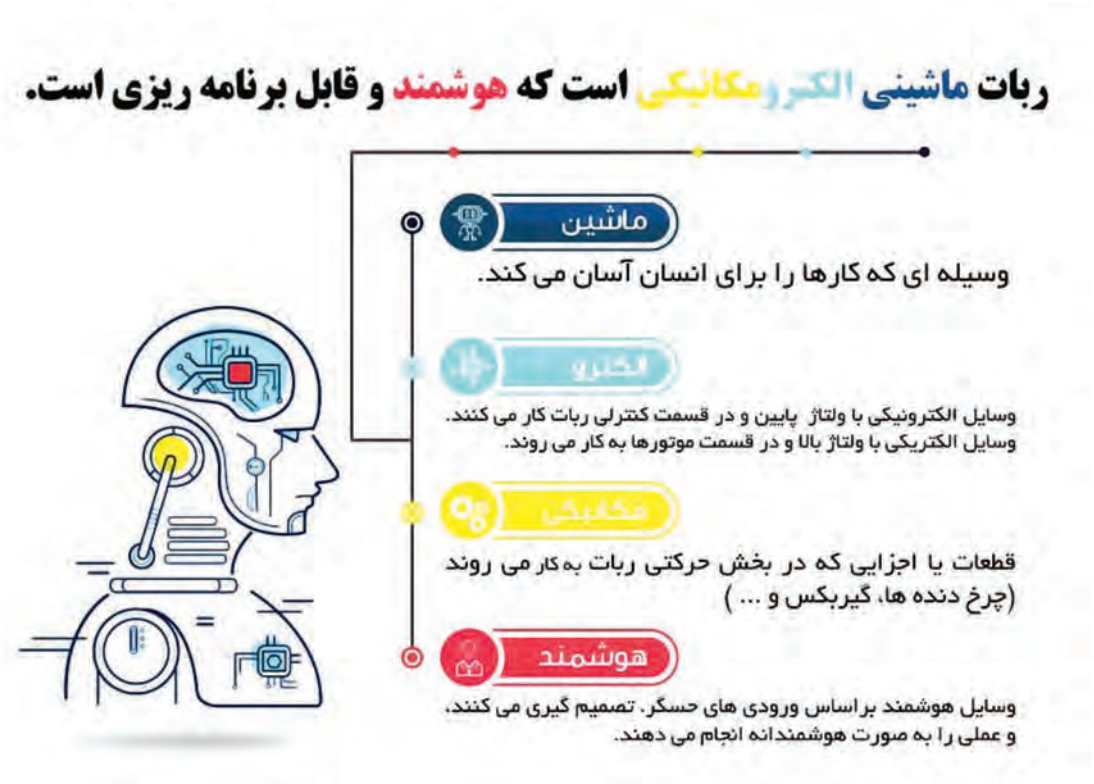

برای ورود داده‌ها به ربات‌ها از حسگر (Sensor) استفاده می‌شود. حسگرها ابزارهایی هستند که برای اندازه‌گیری نور، صدا، دود، دما و ... تولید می‌شوند.

فیلم

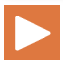

فیلم « الهام از آناتومی بدن کانگورو»

فعالیت کلاسی

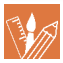

برای هر یک از حسگرهای جدول زیر، یک کاربرد بنویسید.

حسگرصوتی	حسگرلمسی	حسگرنوری	حسگردود	حسگرگرمایی
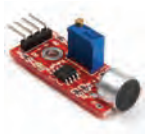	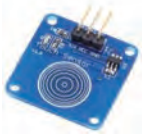	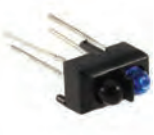	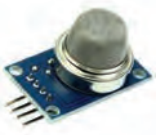	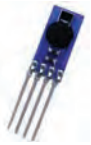

ربات از سه واحد اصلی تشکیل‌شده است:

۱ـ واحد ورودی: حسگرها هستند که داده‌ها را از محیط دریافت کرده و به ربات وارد می‌کنند.
۲ـ واحد پردازش: بخش تصمیم‌گیری ربات است. برنامه‌ای در ربات وجود دارد که براساس مقادیر ورودی که از حسگرها دریافت می‌شود عملکرد ربات را مشخص می‌کند.
۳ـ واحد خروجی: بخشی است که با توجه به برنامه‌ریزی ربات و پردازش‌های صورت گرفته روی ورودی‌ها، موجب واکنش ربات می‌شود.

ربات تعقیب‌کننده خط (حرکت ربات بر روی خط سیاه):
واحد ورودی: حسگر نوری است که خط سیاه را تشخیص می‌دهد.
واحد پردازش: یک برد الکترونیکی که حاوی پردازشگر و حافظه است که داده‌های دریافتی از حسگر را پردازش‌کرده، فرمان‌های لازم را برای واحد خروجی صادر می‌کند.
واحد خروجی: یک برد الکترونیکی است که موجب چرخش موتورها می‌شود.

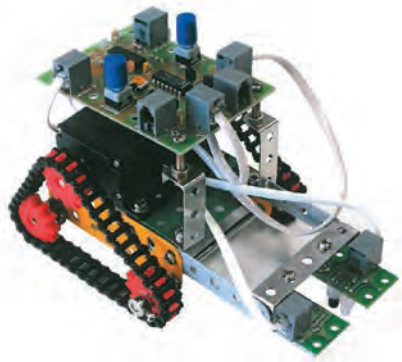

فعالیت کلاسی

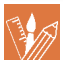

چگونه می‌توان یک پنکه یا کولر را هوشمند کرد؟

امروزه ربات‌های نرم‌افزاری نیز طراحی شده‌اند و احتمالاً تغییراتی در تعریف ربات ایجاد خواهد شد. از کاربردهای ربات نرم‌افزاری می‌توان از کنترل محتوای ارسالی اعضا در شبکه‌های مجازی و یا گزارش‌گیری از عملکرد اعضای گروه مجازی نام برد. مثال دیگر دستیار هوشمند شخصی Cortana در ویندوز ۱۰ است. Siri و Alexa از دیگر ربات‌های مطرح نرم‌افزاری هستند.

کنجکاوی

به نظر شما ربات‌های نرم‌افزاری چگونه طراحی می‌شوند؟

پژوهش

در مورد Siri و Alexa تحقیق کنید.

قوانین رباتیک

حمله ربات خشمگین به یک انسان

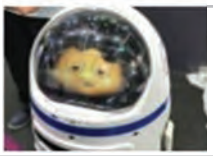

یک ربات در نمایشگاه فناوری ۲۰۱۶ چین کنترل خود را از دست داد و باعث مجروح شدن یک نفر شد. ... ادامه خبر

۱۳۹۵/۰۹/۰۲ ـ ۱۴:۳۱

این خبر یک نمونه از مشکلات کار با ربات‌ها است.

فعالیت کلاسی

آیا در آینده اخبار بیشتری از حمله ربات به انسان‌ها شنیده خواهد شد؟

برای کنترل رفتار ربات‌ها قوانینی وجود دارد که سازندگان ربات و توسعه دهندگان نرم‌افزارهای هوش‌مصنوعی باید آن را مدنظر داشته باشند. این قوانین مشخص می‌کنند ربات‌ها باید چگونه در برابر انسان واکنش نشان دهند:

۰ یک ربات نباید به بشریت آسیب بزند:

۱ یک ربات نباید با ارتکاب یا خودداری از انجام عملی باعث آسیب‌دیدن یک انسان شود مگر قانون شماره صفر نقض شود.

۲ یک ربات باید از دستورات انسان اطاعت کند، جز در مواقعی که مغایر با قانون اول باشد.

۳ یک ربات باید از خودش مراقبت کند تا زمانی که این کار در تعارض با قوانین اول یا دوم نباشد.[1]

کنجکاوی

نظر شما در مورد ساخت ربات‌های دارای احساس چیست؟

۱ـ ایزاک آسیموف نویسنده داستان‌های علمی تخیلی، قوانین رباتیک را به این صورت تعریف کرده است.

مزایا و معایب رباتیک

به‌کارگیری ربات‌ها توسط انسان‌ها برای انجام کارهای خطرناک و تکراری به سرعت در حال افزایش است.

فیلم

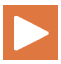

فیلم « ربات امدادگر»

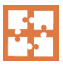

فعالیت گروهی

پس از مشاهده فیلم با کمک هم گروه خود جدول زیر را کامل کنید.

مزایای به‌کارگیری ربات‌ها	معایب به‌کارگیری ربات

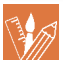

فعالیت کلاسی

دانا در نظر دارد در مسابقات رباتیک دانش‌آموزی در رشته ربات امدادگر شرکت کند. برای این منظور قوانین مسابقه را از تارنمای مسابقات دریافت می‌کند. ربات باید دارای ویژگی‌هایی باشد که بتواند مصدومین زنده (با توجه به باز دم) را از زیر آوار تشخیص دهد، توان حرکت روی سطح شیب‌دار و پله را داشته باشد و اگر دمای محیط از حد مشخصی بالاتر رفت، سیستم خنک‌کنندهٔ خود را فعال کند. در مورد طراحی این ربات، ورودی و خروجی و پردازش به دانا کمک کنید.

رایانش ابری (Cloud Computing)

پدر دانا و تعدادی متخصص مقیم در سراسر کشورمان، بر روی یک پروژهٔ مشترک کار می‌کنند. برای پیشرفت پروژه، این افراد باید اطلاعات را در اختیار یکدیگر قرار دهند.

فعالیت کلاسی

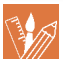

با توجه به تجربیات شخصی‌تان، آیا می‌توانید روشی برای به اشتراک‌گذاری اطلاعات پیشنهاد دهید؟

اطلاعاتی که باید به اشتراک گذاشته شود	پیشنهاد شما
پرونده‌های office	
صدا	
تصویر	
فیلم	

IRNA
The Islamic Republic News Agency

خبرگزاری جمهوری اسلامی

سامانه حرارت مرکزی مسکو راهی برای صرفه جویی انرژی

مسکو - ایرنا - در جای جای کلانشهر مسکو می توان لوله های سفیدرنگ غول پیکری را دیدکه خیابان ها وکوچه پس‌کوچه‌های شهر را در می نوردندوپس ازگذر از بالای معابر و میادین در میان کوچه های شهر ناپدید می شوند تا گرمابخش منازل‌ساکنان پایتخت روسیه در زمستان های یخ زده و سرمای زیر ۲۰ درجه سانتیگراد باشند.

کد خبر: ۸۱۱۹۲۶۰۷ | تاریخ خبر: ۱۸/۰۳/۱۳۹۳ - ۱۳:۵۵

در سیستم حرارت‌رسانی مرکزی مسکو، خانه‌ها، فروشگاه‌ها و دفاتر به‌جای داشتن سیستم گرمایش انفرادی از تأسیسات گرمایش مرکزی شهر استفاده می‌کنند. این سیستم از طریق یک شبکه لوله، آب جوش را به رادیاتورهای واحدهای مذکور پمپاژ می‌کند. از مزیت‌های به‌کارگیری سیستم حرارت‌رسانی مرکزی می‌توان به صرفه‌جویی در مصرف انرژی، کاهش خطرات آتش‌سوزی منازل و حذف مشکلات تأمین سوخت زمستانی اشاره کرد. علاوه بر آن، هزینه و مشکلات ناشی از خرابی سیستم‌های انفرادی نیز حذف می‌شود. این سیستم گرمایش، زندگی را برای مردم مسکو آسان‌تر کرده است و مردم مسکو چنان به این سیستم عادت کرده‌اند که بدون آن تأمین حرارت منازل خود را غیرممکن می‌دانند.

کنجکاوی

آیا سیستم حرارت‌رسانی مرکزی مسکو، برای به اشتراک‌گذاری اطلاعات ایده‌ای به شما می‌دهد؟

در گذشته اگر به اطلاعات خاصی نیاز داشتید، باید به مکان نگهداری آن مراجعه می‌کردید. با فراگیر شدن رایانه‌ها و دیجیتال شدن اطلاعات، دسترسی به اطلاعات آسان‌تر شد. با ظهور اینترنت و سرویس‌های مبتنی بر وب، تحولی ارزشمندتر رخ داد. با استفاده از اینترنت می‌توان به سرعت و در هر مکان و زمانی به اطلاعات مورد نیاز خود دست یافت و کارهای محاسباتی سنگین را انجام داد.

رایانش ابری مدلی برای دسترسی آسان و مبتنی بر تقاضا به مجموعه‌ای از منابع (فضاهای ذخیره‌سازی، برنامه‌های کاربردی و.....) است.

در رایانش ابری هر رایانه از طریق شبکه، به مراکز اطلاعات متصل شده و اطلاعات مورد نظر را دریافت می‌کند. در اینجا نیازی به نصب نرم‌افزارهای مختلف برروی رایانه‌های شخصی هم نیست. پردازش اطلاعات برروی رایانه‌های قدرتمند محیط شبکه صورت گرفته و خروجی آن در اختیار کاربران قرار می‌گیرد. بنابراین اطلاعات و نرم‌افزارها در رایانه‌های شخصی قرار ندارند و نیاز به داشتن رایانه با سخت‌افزار قوی نیست.

در رایانش ابری سه قسمت اصلی مورد توجه است:

۱ وسیله‌ای که کاربر از طریق آن به شبکه متصل شود مانند رایانه خانگی، رایانه همراه، تلفن همراه یا تبلت.

۲ سرویس‌دهنده‌ها یا رایانه‌های اصلی که توان سخت‌افزاری بالایی دارند.

۳ نرم‌افزار رابط که امکان برقراری ارتباط را فراهم می‌کند.

ارتباط بین دو رایانه نیز از طریق شبکه برقرار می‌شود. این شبکه می‌تواند به وسعت اینترنت باشد.
استفاده از رایانش ابری سال‌هاست که متداول است. منشی تلفنی اپراتورهای تلفن همراه و رایانامه (Email) اثباتی بر این مدعا است. Google Docs یک مثال پرکاربرد از رایانش ابری است که با استفاده از آن می‌توان اسناد را به‌صورت برخط (Online) در محیطی شبیه به محیط Office ایجاد یا ویرایش کرد. با استفاده از Google Drive و Dropbox می‌توان یک فضای ابری برای ذخیره‌سازی اطلاعات داشت.

فیلم

پویانمایی « رایانش ابری»

فعالیت کلاسی

مشخص کنید که در هر مورد، از کدام قابلیت رایانش ابری استفاده می‌شود؟ (برنامه کاربردی یا فضای ذخیره‌سازی)

شرح استفاده	نوع خدمت
حسابداری از برنامه excel مجموعه GoogleDocs استفاده می‌کند و اسناد حسابداری را روی رایانه خود ذخیره می‌کند.	
جهانگردی که در هر شهر به یک کافی نت مراجعه می‌کند و خاطراتش را در وبلاگ شخصی‌اش ثبت می‌کند.	
شخصی که می‌خواهد در هر محلی که باشد نقاشی رایانه‌ای خود را کامل کند. این شخص یک تبلت دارد که از نظر سخت‌افزاری امکان نصب برنامه‌های گرافیکی سنگین مثل CorelDraw را ندارد.	

دانا یک آرشیو بسیار بزرگ از موسیقی کلاسیک دارد. در طوفان هفته پیش، به دلیل به هم خوردن دو کابل برق، رایانه شخصی‌اش آسیب دید. اما استفاده از رایانش ابری آرشیو او را تا حد زیادی از آسیب دور کرد.

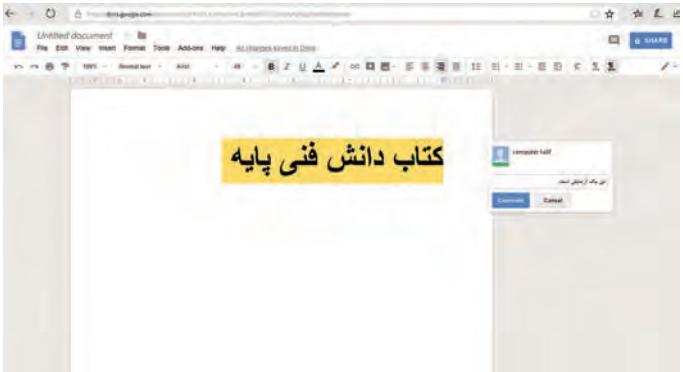

شکل ۲ـ یک پرونده doc در Google Docs

نقاط قوت رایانش ابری

برخی از مزایای استفاده از رایانش ابری عبارت‌اند از:

۱ـ هزینه‌های سخت‌افزاری کمتر و ظرفیت بالای ذخیره‌سازی: شما برای اجرای برنامه‌های کاربردی مبتنی بر وب، نیازی به استفاده از یک رایانه قدرتمند و گران‌قیمت ندارید و می‌توانید از رایانه ارزان‌تر، با پردازنده ساده‌تر، دیسک سخت کوچک‌تر و حافظه کمتر استفاده کنید. دیسک سخت ۲۰۰ گیگابایتی رایانه شخصی شما در مقابل فضای صدها پتابایتی (یک میلیون گیگابایت) ابر بسیار ناچیز است.

۲ـ هزینه‌های نرم‌افزاری کمتر: به جای خرید برنامه‌های نرم‌افزاری گران قیمت برای هر رایانه، می‌توان نیازهای نرم‌افزاری را به‌صورت رایگان برطرف کرد. اغلب برنامه‌ها در رایانش ابری رایگان هستند.

۳ـ دسترسی آسان: کاربر می‌تواند در هر نقطه از جهان و از طریق اینترنت به پرونده‌های خود دسترسی داشته و یا آنها را به اشتراک گذارد. خطر گم‌شدن یا آسیب فیزیکی به اسناد در این روش بسیار کمتر است.

۴ـ استفاده از آخرین نسخه نرم‌افزارهای کاربردی و امنیتی: ارائه‌دهندگان سرویس‌های رایانش ابری، عموماً از آخرین نسخه‌های نرم‌افزاری استفاده می‌کنند تا ضمن حفظ امنیت داده‌ها، بهترین سرویس را به کاربران ارائه دهند.

نقاط ضعف رایانش ابری

استفاده از رایانش ابری اشکالاتی هم دارد:

۱ـ اتصال به‌اینترنت یا بستر ابر: در صورت عدم اتصال به‌اینترنت یا بستر ابر، رایانش ابری و استفاده از اطلاعات غیرممکن خواهد بود. در ضمن سرعت اتصال نیز بر کیفیت کار مؤثر است. شلوغی سرویس‌دهنده هم در بعضی موارد دردسرساز است.

۲ـ محدودیت در امکانات برنامه‌های تحت وب: در برخی موارد امکانات برنامه‌های کاربردی مبتنی بر وب به اندازهٔ همتای دسک‌تاپ خود نیست. به‌عنوان مثال، در نرم‌افزار PowerPoint دسک‌تاپ امکاناتی وجود دارد که در برنامه Google Docs وجود ندارد.

۳ـ امنیت داده: با وجود تلاش سرویس‌دهنده‌ها، همیشه امکان دسترسی افراد فاقد صلاحیت به اطلاعات وجود دارد. در عین حال با آنکه داده‌ها به‌صورت توزیع شده در فضای ابر قرار می‌گیرند ولی خطر از دست رفتن اطلاعات به صفر نرسیده است.

فعالیت کلاسی

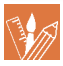

۱ حسابداران یک شرکت بزرگ با حجم زیادی از اطلاعات محرمانه شرکت سر و کار دارند. حفاظت از این اطلاعات اولویت اول شرکت است. آیا استفاده از رایانش ابری برای این شرکت مناسب است؟

۲ آیا نگهداری اطلاعات امنیتی کشور برروی ابر منطقی است؟ چرا؟

ضرورت و اهمیت رشتهٔ شبکه و نرم‌افزار رایانه

امروز عید است. دانا برای گفتن تبریک عید به بستگان و دوستان خود از تلفن همراه استفاده می‌کند. اعتبار خرید اینترنتی، عیدی عمویش به اوست. او از طریق تماس تصویری از عموی خود تشکر می‌کند. دانا سفری در پیش دارد. او چند کتاب الکترونیکی خریداری کرده است تا در طول سفر مطالعه کند.

اینها مثال‌هایی از زندگی انسان قرن حاضر است. **فناوری اطلاعات و ارتباطات (فاوا[1])**، از عوامل مهم تحول و توسعه جهان امروز است. دستاوردهای ناشی از فاوا به‌گونه‌ای با زندگی مردم عجین شده که غفلت از آن شکاف‌های گوناگونی را در جامعه به‌وجود می‌آورد. فاوا عبارت‌است از گردآوری، سازماندهی، ذخیره و نشر اطلاعات اعم از صوت، تصویر، متن و... که با استفاده از ابزار رایانه‌ای و مخابراتی صورت پذیرد. دسترسی سریع به اطلاعات، فارغ از فواصل جغرافیایی و زمان، اصلی‌ترین دستاورد این فناوری است. فاوا منجر به بهبود بهره‌وری و کاهش قابل ملاحظه اتلاف منابع می‌شود. این فناوری گرچه به‌طور مستقیم بر مشکلات جهانی مانند گرسنگی، فقر و مرگ ومیر کودکان مؤثر نیست ولی با افزایش رشد اقتصادی و عدالت اجتماعی، به‌صورت غیر مستقیم تأثیرگذار است. استفاده از آموزش‌های مجازی و از راه دور در دورافتاده‌ترین نقاط، از جمله فواید ملموس فاوا است.

کنجکاوی

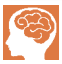

چند مورد از اثرات مثبت فاوا بر زندگی انسان را بنویسید.

هر کشوری برای پیشبرد اهداف خود نیاز به برنامه‌ریزی و تعیین نقشهٔ مسیر حرکت دارد. این نقشه، مسیر حرکت آینده کشور را برای چند سال بعد تعیین و جایگاه مطلوب کشور را مشخص می‌کند. به‌این نقشه و برنامه، **سند چشم‌انداز** می‌گویند که تمام فعالیت‌های کشور باید براساس آن برنامه‌ریزی شوند. سند چشم‌انداز کشور عزیزمان ایران، توجه ویژه‌ای به فاوا دارد. در این سند ضمن توجه بر افزایش آگاهی عمومی و سواد دیجیتالی جامعه، بر نیاز سنجی و برنامه‌ریزی توسعه منابع انسانی در حوزه فاوا نیز تأکید شده است. بدیهی است که بخشی از تربیت نیروی انسانی مورد نیاز این فناوری بر عهده آموزش و پرورش است.

فعالیت کلاسی

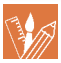

در سند چشم‌انداز میهن‌مان چه افقی برای مدرسه مبتنی برفاوا طراحی شده است؟

حرفه و شغل

حرفهٔ عموی دانا در حوزه شبکه‌های رایانه‌ای است. او تکنسین شبکهٔ یک شرکت فعال در این زمینه است. امسال شغل جدیدی به او پیشنهاد شده است؛ مسئول بخش فنی در یک شرکت وابسته به وزارت نفت. مسئولیت شغل جدید بیشتر اما حقوق آن بالاتر است. همچنین ارتقا در حوزه حرفه‌ای را هم به همراه دارد. به همین دلایل او تصمیم به تغییرشغل خود دارد.

شغل عبارت است از مجموعه‌ای از وظایف و تکالیف‌کاری که فرد برای خود یا کارفرما انجام می‌دهد و در قبال انجام آن منفعت مالی کسب می‌کند. **حرفه** مجموعه‌ای از مشاغل دنیای کار است که از نظر کار، دانش و توانایی مورد نیاز شباهت دارند.

۱ـ ICT -Information & Communication Technology

کنجکاوی

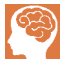

از هنرآموز خود بپرسید که در حوزهٔ حرفه‌ای، چه مشاغل دیگری را می‌تواند انتخاب کند؟

مشاغل رایانه‌ای، اغلب سطح بالای درآمد و رضایت‌مندی را پیش‌رو دارند. هرسال می‌توان مشاغل رایانه‌ای را در فهرست پر در آمدترین مشاغل یافت. افزایش سرعت، دقت، عدم وابستگی به مکان مشخص از مزایای این مشاغل هستند. در طول زندگی حرفه‌ای یک فرد، او قادر است با کسب مهارت‌های مختلف، به فرصت‌های شغلی بالاتری دست پیدا کند.

فعالیت کلاسی

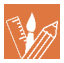

مزایای دیگری از مشاغل رایانه‌ای بیان کنید.

۱ـ .....

۲ـ .....

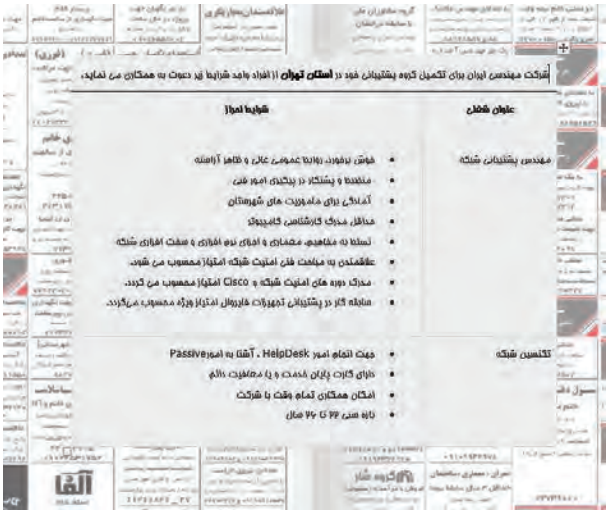

شرکت مهندسی ایران برای تکمیل گروه پشتیبانی خود در استان تهران از افراد واجد شرایط زیر دعوت به همکاری می نماید.

عنوان شغلی	شرایط لازم
مهندس پشتیبانی شبکه	• خوش برخورد، دارای عمومی عالی و ظاهر آراسته • خلاقیت و پشتکار در پیگیری امور فنی • آمادگی برای ماموریت های شهرستان • حداقل مدرک کارشناسی کامپیوتر • تسلط به مفاهیم معماری و اجزای نرم افزاری و سخت افزاری شبکه • علاقمندی به مباحث فنی امنیت شبکه امتیاز محسوب می شود. • مدرک دوره های امنیت شبکه و Cisco امتیاز محسوب می گردد. • سابقه کار در پشتیبانی تجهیزات فایروال امتیاز ویژه محسوب می‌گردد.
تکنسین شبکه	• جهت انجام امور HelpDesk . آشنا به امور Passive • دارای کارت پایان خدمت و یا معافیت دائم • امکان همکاری تمام وقت با شرکت • تازه سنی ۲۴ تا ۲۶ سال

دانا روزنامه را ورق می‌زند و به آگهی‌های استخدام نگاه می‌کند. او می‌خواهد در مورد مشاغلی که می‌تواند در آینده انتخاب کند، بیشتر بداند. اما با بسیاری از کلمات و عبارات به‌کار رفته در این آگهی‌ها آشنا نیست.

دانا اصطلاحات «تکنسین» و «مهندس» را بارها شنیده است. در آگهی هم این اصطلاحات به چشم می‌خورد. از عموی خود در مورد آنها سؤال می‌کند.

در انتهای کتاب همراه هنرجو با ساختار توسعه صلاحیت حرفه‌ای[1] و شغلی آشنا شده‌اید. صلاحیت حرفه‌ای، مجموعه‌ای از شایستگی‌ها شامل دانش، مهارت و نگرش که به‌تناسب هر شغل یا حرفه تعیین و توسط فرد در فرایندهای آموزشی و تجربی و در محیط‌های آموزشی، کاری و جامعه کسب‌شده و تبدیل به رفتار حرفه‌ای می‌شود. سطوح صلاحیت حرفه‌ای ملی[2] عبارت‌اند از:

۱ سطح کارگر ساده
۲ سطح کارگر ماهر
۳ سطح کمک کاردان حرفه‌ای از قبیل کمک تکنسین
۴ سطح کاردان حرفه‌ای از قبیل تکنسین
۵ سطح کاردان ارشد حرفه‌ای از قبیل کمک مهندس
۶ سطح کارشناس حرفه‌ای از قبیل مهندس حرفه‌ای
۷ سطح کارشناس ارشد حرفه‌ای از قبیل مهندس ارشد حرفه‌ای
۸ سطح دکترای حرفه‌ای

۱ـ آیین‌نامه نظام صلاحیت حرفه‌ای ـ هیئت دولت
۲- قانون نظام جامع آموزش و تربیت فنی، حرفه‌ای و مهارتی ـ مصوبه ۹۶/۹/۱۹

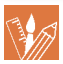

فعالیت کلاسی

با استفاده از کتاب همراه هنرجو، جدول زیر را کامل کنید و هدف نهایی رشته‌ای را که در آن مشغول به تحصیل هستید مشخص کنید.

ساختار توسعه صلاحیت حرفه‌ای و شغلی رشته				
دکترای حرفه‌ای				
کارشناس‌ارشدحرفه‌ای				
کارشناس حرفه‌ای	.....			
کاردان ارشدحرفه‌ای	.....			
کاردان حرفه‌ای	تکنسین پشتیبانی عملیات فناوری اطلاعات و ارتباطات	تکنسین پشتیبانی کاربران فناوری اطلاعات و ارتباطات	تکنسین‌شبکه وسیستم‌های رایانه‌ای	تکنسین وب
کمک کاردان حرفه‌ای	.....			
کارگر ماهر	.....			
کارگر ساده				

گروه شغلی تکنسین شبکه و سیستم‌های رایانه‌ای

امروزه بیشتر شرکت‌ها و مؤسسات برای انجام فعالیت‌های روزانه خود از رایانه استفاده می‌کنند. برای ارتباط کارمندان با بخش‌های مختلف و دسترسی مناسب آنها به منابع، لازم است که سیستم‌های رایانه‌ای به یکدیگر متصل باشند. استفاده از شبکه رایانه‌ای منجر به کاهش هزینه‌ها می‌شود. در این میان ممکن است مشکلاتی نیز ایجاد شود. برای مثال خراب‌شدن یک سیستم رایانه‌ای می‌تواند باعث خرابی کل شبکه شود و در ارتباط اختلال ایجاد کند.

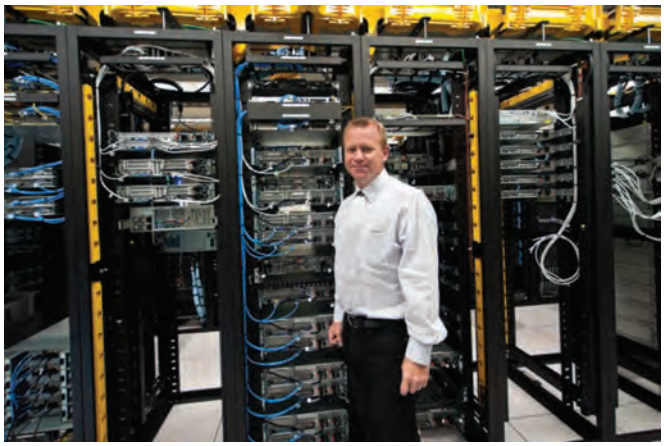

شکل ۳ـ عیب‌یاب و پشتیبان شبکه

تکنسین‌های شبکه و سیستم‌های رایانه‌ای، وظیفه ایجاد و به‌کارگیری شبکه و سایر سیستم‌های ارتباط داده‌ای را برعهده دارند. تعمیر و نگهداری این سیستم‌ها از دیگر وظایف این تکنسین‌ها است.

وظایف گروه شغلی

- نصب، ایجاد، به‌کارگیری و نگهداری سیستم‌های ارتباط داده‌ای
- کمک و مشاوره به کاربران برای رفع مشکلات شبکه و ارتباطات داده‌ای
- نصب، تعمیر و تعویض سخت افزارهای ارتباط داده‌ای و سخت‌افزارهای رایانه و تجهیزات جانبی
- نصب، ارتقا و رفع خطاهای نرم‌افزارهای شبکه، نرم‌افزارهای سیستم عامل، آنتی ویروس‌ها و برنامه‌های کاربردی
- فعال و غیرفعال کردن شبکه‌های رایانه‌ای و تهیه نسخه پشتیبان و بازیابی در شبکه
- آموزش کاربران سیستم
- تهیه آرشیو به روز و کارآمد از اطلاعات اجزای سیستم
- مستندسازی و ثبت فعالیت‌های انجام شده
- ثبت و نگهداری درخواست‌های کاربران در زمینهٔ مشکلات سیستم و تحلیل آنها برای شناخت مشکلات سیستم
- آینده‌نگری و تشخیص نیازهای آتی سیستم‌ها و بسترسازی مناسب برای برآورد آنها

مهارت‌های عمومی مورد نیاز گروه شغلی

- توانایی برقراری ارتباط مؤثر کلامی و نوشتاری با افراد
- روحیه انجام کار تیمی
- توانایی مدیریت زمان مانند دستیابی به هدف مشخص شده در زمان مشخص و زمان‌بندی در انجام امور محوله
- داشتن توانایی کار با ابزارهای فنی مانند پیچ گوشتی و سیم لخت‌کن
- داشتن توانایی بدنی لازم برای انجام وظایف
- داشتن مهارت در درک منطق، ریاضیات و مفاهیم فنی

داشتن برخی مهارت‌های عمومی از الزامات این گروه شغلی است. برای مثال در بسیاری از موارد رفع اشکالات از راه دور انجام می‌شود. در اینجا داشتن توانایی انتقال مفاهیم از طریق کلام نقش مهمی را بازی می‌کند. همچنین با توجه به گستردگی و تنوع حوزه رایانه، اغلب فعالیت‌ها در قالب تیم انجام‌پذیر است. افراد باید توانایی همکاری در گروه‌های کاری را داشته باشند.

فعالیت گروهی

به کمک هم‌گروهی خود، دروس خوشه شایستگی‌های فنی سه ساله رشته را از جدول دروس جدا کنید و دربارهٔ شایستگی‌های فنی آن با هم بحث کرده و نتیجه را به کلاس ارائه کنید.

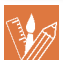

فعالیت کلاسی

با کمک هنرآموز خود در مورد علل نیاز به یادگیری سایر مهارت‌های عمومی بنویسید.

مهارت‌های تخصصی مورد نیاز گروه شغلی

- آشنایی با مفاهیم پایه شبکه
- کاربرد فناوری‌های شبکه مانند LAN،WAN و دستگاه‌های جانبی
- کار با تجهیزات شبکه مانند روترها، هاب‌ها و کابل‌ها
- کار با سخت‌افزار رایانه و تجهیزات جانبی
- کار با نرم‌افزارهای کاربردی و سیستمی و نرم‌افزارهای ضد ویروس
- داشتن مهارت نقشه‌خوانی و تحلیل طرح‌های تهیه شده توسط طراح

نمونه‌هایی از مشاغلی که در این طبقه‌بندی قرار می‌گیرند عبارت‌اند از:

- تکنسین شبکه‌های رایانه‌ای
- تکنسین پشتیبان شبکه
- تکنسین سیستم‌های رایانه‌ای

تکنسین شبکه‌های رایانه‌ای

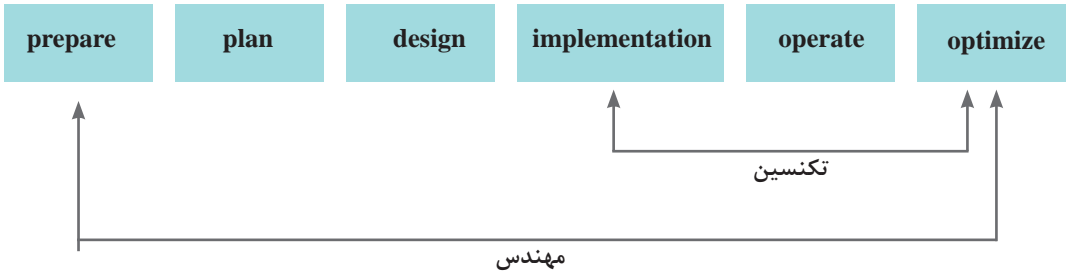

یک تکنسین شبکه عموماً در پیاده‌سازی، اجرا و آزمایش شبکه با مهندسین شبکه همکاری می‌کند. در نمودار زیر مراحل طراحی و استقرار یک شبکه به تفکیک وظایف مهندس و تکنسین شبکه نمایش داده شده است. در دنیای کار دو مرحله اول (prepare و plan) بر عهده طراح (architect) است و مراحل بعد به‌وسیلهٔ مهندس (engineer) انجام می‌شود.

عموی دانا برای او توضیح می‌دهد که در دنیای کار، وظایف مهندس شبکه و تکنسین شبکه با یکدیگر هم‌پوشانی دارند و نمی‌توان خط مشخصی مابین این وظایف رسم کرد. هدف، انجام کار است و مهندسان و تکنسین‌ها باید در کنار هم آن را تحقق بخشند. همکاری و همیاری از مشخصه‌های یک تیم‌کاری خوب است. او می‌گوید که تکنسین‌های زیادی را دیده است که با کسب سال‌ها تجربه و سخت‌کوشی، جایگاه شغلی بسیار بالایی را به‌دست آورده‌اند و از مهندسانی می‌گوید که با داشتن مدارک بالای دانشگاهی، توانایی انجام امور بسیار ساده فنی را ندارند. او به دانا می‌گوید داشتن دانش کافی، مهارت لازم و نگرش صحیح فرد را به شایستگی انجام مناسب و خوب کار می‌رساند.

تکنسین پشتیبان شبکه

یک تکنسین پشتیبان شبکه، وظیفه نگهداری، نظارت (Monitoring) و پشتیبانی شبکه را برعهده دارد. رفع مشکلات شبکه از مهم‌ترین فعالیت‌های او است. بازیابی گذرواژهٔ فراموش شدهٔ کاربر، نصب چاپگر جدید در شبکه و یا رفع مشکل سیستم عامل از وظایف یک تکنسین پشتیبان شبکه است. پیش‌بینی نیازهای آتی شرکت در زمینه شبکه از دیگر فعالیت‌های این تکنسین است.

تکنسین سیستم‌های رایانه‌ای

این فرد وظیفهٔ شناسایی و رفع عیب و حل مشکلات مربوط به رایانه (رومیزی، لپ‌تاپ و سرورها) را برعهده دارد. تکنسین سیستم‌های رایانه‌ای، پشتیبانی نرم‌افزاری و سخت‌افزاری سیستم‌های رایانه‌ای را انجام می‌دهد. این افراد گرچه توانایی مونتاژ و سرهم‌کردن و نصب و نگهداری سیستم‌های رایانه‌ای را دارند، اما مهم‌ترین فعالیت آنها اشکال زدایی سخت‌افزار و سیستم عامل است.

محیط کاری و ساعت کاری گروه شغلی

محل کار این گروه شغلی، اغلب بخش فناوری اطلاعات (IT) شرکت‌ها، مؤسسات و کارخانجات است. بخشی از وظایف این گروه به‌صورت پشت میز نشینی و بخشی از آن به‌صورت حضور در محل کاربر انجام می‌شود. امروزه به لطف فناوری‌های نوین و امکانات تماس از راه دور، بسیاری از وظایف شغلی به‌صورت غیرحضوری انجام می‌شود. ساعت‌کاری تکنسین‌های تمام وقت این گروه شغلی حدود ۴۰ ساعت در هفته است. در شرکت‌های ارائه‌دهنده خدمات میز کمک (Help desk) که به‌صورت ۲۴ ساعته به فعالیت مشغول هستند، زمان‌بندی و شیفت‌کاری در طول شبانه‌روز مطرح می‌شود.

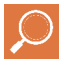

پژوهش

با توجه به متن زیر مثال‌هایی از میز کمک ارائه دهید.

Help desk

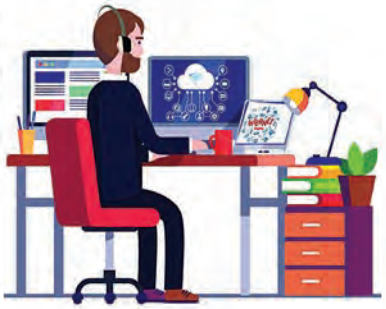

In a business enterprise, a help desk is a place that a user of information technology can call to get help with a problem. In many companies, a help desk is simply one person with a phone number and a more or less organized idea of how to handle the problems that come in. In larger companies, a help desk may consist of a group of experts using software to help track the status of problems and other special software to help analyze problems (for example, the status of a company's telecommunications network).

Typically, the term is used for centralized help to users within an enterprise. A related term is call center, a place that customers call to place orders, track shipments, get help with products, and so forth.

The World Wide Web offers the possibility of a new, relatively inexpensive, and effectively standard user interface to help desks (as well as to call centers) and appears to be encouraging more automation in help desk service.

Some common names for a help desk include: Computer Support Center, IT Response Center, Customer Support Center, IT Solutions Center, Resource Center, Information Center, and Technical Support Center.

فعالیت منزل

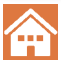

چند مثال از ابزارها و تجهیزات گروه شغلی ارائه دهید. برای این منظور می‌توانید از نسخه الکترونیکی سایر کتاب‌های رشته در تارنمای چاپ و نشر کتاب‌های درسی (www.chap.sch.ir) استفاده کنید.

دانا نگاهی به ابزارهای موجود در تصویر می‌اندازد. او این تجهیزات را در کارگاه شبکه هنرستان دیده است. دانا می‌داند که برای کار با این تجهیزات باید تا سال دوازدهم و زمان ارائه درس «نصب و نگهداری تجهیزات شبکه و سخت‌افزار» صبر کند.

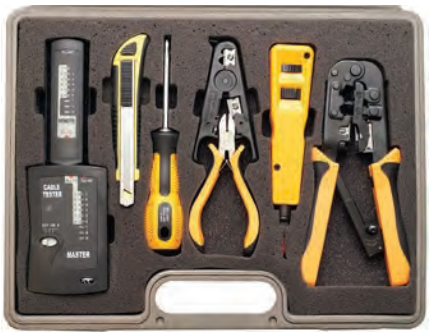

شکل ۴ـ نمونه‌ای از تجهیزات شبکه

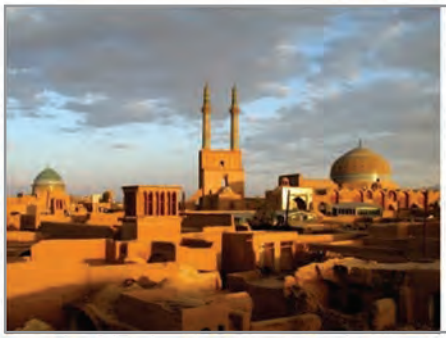

«شهر یزد» ثبت جهانی یونسکو شد

شهر تاریخی یزد، به عنوان نخستین شهر تاریخی ایران و بیست‌ودومین اثر تاریخی کشور در فهرست میراث جهانی یونسکو به ثبت رسید.

به گزارش ایسنا، پس از گذشت ۹ سال از قرار گرفتن پروندهٔ این شهر تاریخی در فهرست میراث موقت جهانی، امروز یکشنبه (۱۸ تیر) «شهر تاریخی یزد» به عنوان یکی از نخستین شهرهای خشتی دنیا در چهل‌ویکمین اجلاس کمیته میراث جهانی یونسکو به ثبت رسید.

دانا این خبر را در روزنامه می‌خواند. او فکر می‌کند که هنرجویان یزدی چگونه می‌توانند از این فرصت استفاده کنند. دانا از عموی خود در این باره سؤال می‌کند. او توضیح می‌دهد که این یک فرصت برای شهر یزد است زیرا جهانگردان و ایرانگردان را به سمت این شهر خواهد کشاند. اولین نیاز این افراد، داشتن اقامتگاه است. یک اقامتگاه گردشگری باید خدمات ویژه‌ای را به مسافران ارائه کند. در این زمینه، یک متخصص شبکه چگونه می‌تواند مفید باشد؟

پژوهش

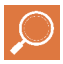

تحقیق کنید که کدام یک از مشاغل بیان شده، مناسب شهر شما است. دلایل خود را بیان کنید.

فعالیت کلاسی

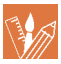

با توجه به ویژگی‌های فردی شما، کدام شغل را برای خود مناسب می‌بینید و به کدام یک علاقه دارید؟

رشته شبکه و نرم‌افزار رایانه

هدف از رشته شبکه و نرم‌افزار رایانه تربیت نیروی انسانی متعهد و کارآمد است به‌طوری که بتواند علاوه بر وظایف شهروندی، با استفاده از آموخته‌های خویش در حرفه‌های مربوط به فاوا درسطح **کارگر ماهرفاوا** و **کمک تکنسین فاوا** و در صورت ادامه تحصیل در مقطع کاردانی در سطح **تکنسین شبکه و سیستم‌های رایانه‌ای** به‌کار اشتغال ورزد. شما به‌عنوان هنرجوی رشته شبکه و نرم‌افزار رایانه، این حرفه را برای خود برگزیده‌اید. پس لازم است مهارت‌های لازم برای انجام وظایف و تکالیف‌کاری محوله مشاغل آن را کسب کنید.

وظایف و شایستگی‌های مورد نیاز رشته شبکه و نرم‌افزار رایانه درایران با توجه به نظر خبرگان صنعت فاوا در جلسات برنامه‌ریزی درسی با عنوان دیکوم مشخص شده‌اند. هر وظیفه مشتمل بر تعدادی کار است. هدف این است که در طول آموزش، شایستگی‌های لازم برای انجام کارهای مشخص شده، به‌دست آید. در نهایت با کسب شایستگی‌های لازم، صلاحیت انجام یک وظیفه به‌دست می‌آید. شایستگی توانایی انجام کار برابر استاندارد است.

در خوشه شایستگی‌های فنی که به‌صورت ۶ کارگاه در طول دوره سه ساله آموزش داده می‌شود، با شایستگی‌های فنی گروه شغلی آشنا می‌شوید. در خوشه شایستگی غیرفنی این رشته[1] با شایستگی‌های غیر فنی یک تکنسین موفق آشنا خواهید شد. براساس جدول توسعه صلاحیت حرفه‌ای و شغلی، هنرجو در پایه‌های ۱۰ و ۱۱ به سطح مهارتی کارگر ماهرفاوا و در پایه ۱۲ به سطح کمک تکنسین فاوا می‌رسد. دستیابی به سطح تکنسین با طی‌کردن دوره کاردانی میسر می‌شود. هنرجو در صورت تمایل قادر است مسیر توسعه حرفه‌ای را طی کرده و در مسیر شغلی خود رشد کند.

فعالیت کلاسی

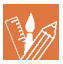

با کمک هنرآموز خود، تعدادی از فعالیت‌های مرتبط با رشته را بنویسید و مشخص کنید در کدام سطح توسعه حرفه‌ای رشته قرار می‌گیرد.

شرکتی که عموی دانا در آن کار می‌کند به مناسبت سالروز تأسیس شرکت که چند ماه قبل بود اقدام به رنگ‌آمیزی اتاق‌های شرکت و تهیه میز و صندلی جدید برای کارکنان شرکت کرد. بعد از گذشت چند ماه از این موضوع دو اتفاق ناخوشایند برای عموی دانا به‌وجود آمد، یکی کاهش بازده‌کاری وی که توسط سرپرست واحدش به مدیریت گزارش شده بود و دیگری احساس خستگی و درد در گردن و مچ دست. این دو عامل سبب نارضایتی و ناراحتی عموی دانا شده است، خصوصاً هنگامی‌که وی وارد اتاق کارش می‌شود این احساس شدیدتر و بدتر می‌شود.

عموی دانا تصمیم می‌گیرد برای درمان به پزشک متخصص طب کار مراجعه کند. در اتاق انتظار پوستری که بر روی دیوار نصب شده بود توجه عموی دانا را جلب کرد.

۱ـ الزامات محیط‌کار در پایه دهم ـ کارگاه نوآوری و کارآفرینی و نیز کاربرد فناوری‌های نوین در پایه یازدهم ـ اخلاق حرفه‌ای در پایه دوازدهم

ارگونومی

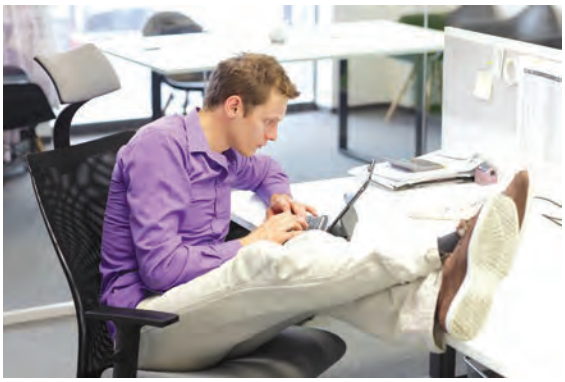

ارگونومی (ergonomics) واژهٔ یونانی است که از ترکیب دو واژه ergon به معنی کار و nomi به معنی قانون و قاعده تشکیل شده است. ارگونومی دارای اهدافی از قبیل افزایش ایمنی، کارایی و راحتی افراد توسط ساماندهی محیط کار، متناسب با قابلیت‌های کاربران است.

در جهان کنونی، علوم، بخش عمده‌ای از مشکلات افراد را در سیستم‌های کاری گوناگون حل‌وفصل کرده‌اند. در این راستا، علوم و فنونی وجود دارند که از زوایای مختلف سلامت و بهداشت انسان‌ها و نیز کارآیی آنها را مورد بررسی و تجزیه و تحلیل قرار می‌دهند. یکی از این علوم، ارگونومی یا همان مهندسی عوامل انسانی است.

ارگونومی دانش مطالعهٔ کارایی و عمل انسان است و با بررسی ویژگی‌ها و توانایی‌های انسان و تطبیق دستگاه‌ها با وضع صحیح بدن موجب کاهش فشارهای کار و خستگی شده، در نتیجه به حفظ سلامت و افزایش بهره‌وری منجر می‌شود. از دیدگاه اقتصادی ارگونومی عبارت است از یافتن راهی برای حداکثر بهره‌وری و ازدیاد بازدهی کار انسان در سیستم‌های کاری و خدماتی با توجه به حفظ سلامتی وی در محیط کار. پس به‌طورکلی هدف بهداشتی ارگونومی تضمین سلامت جسمی و روحی افراد و هدف اقتصادی آن افزایش سوددهی و بهره‌وری است.

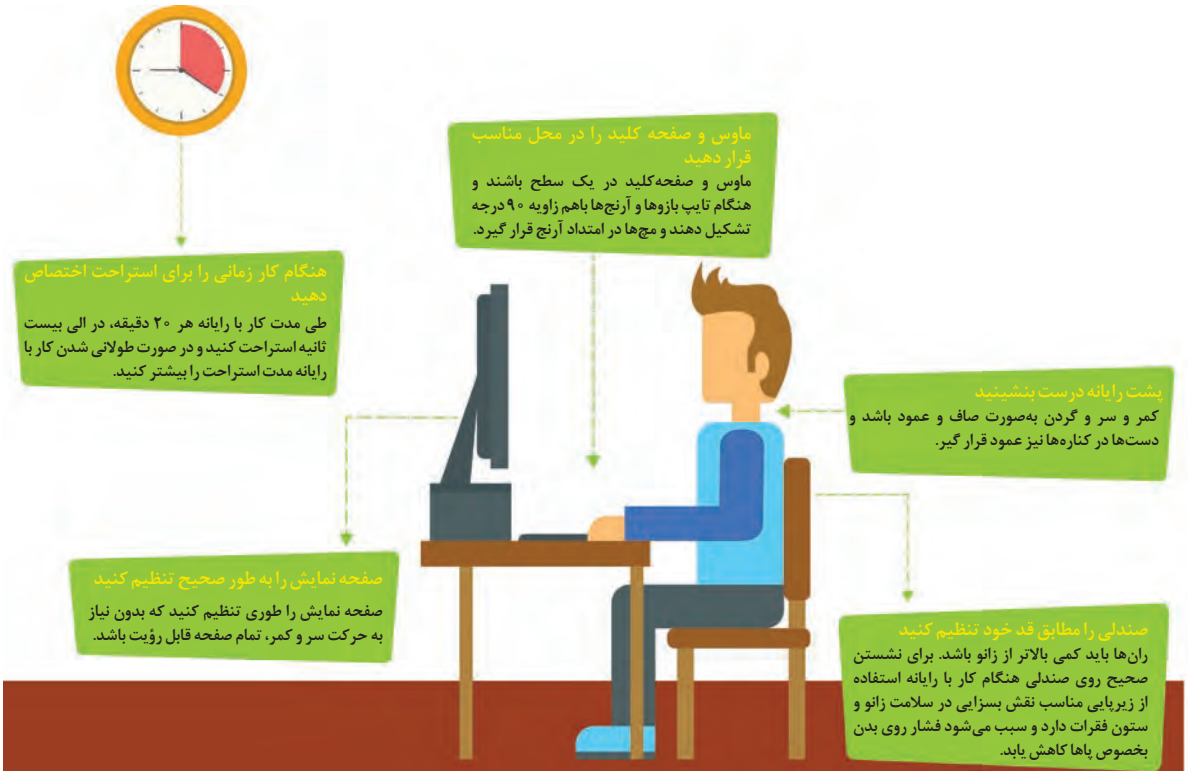

شکل ۵ ــ ارگونومی کار با رایانه

فعالیت کلاسی

جدول زیر را کامل کنید.

اهداف ارگونومی برای کارکنان	اهداف ارگونومی برای کارفرما
افزایش روحیه	افزایش بهره‌وری
کاهش جراحات و صدمات	افزایش کارایی
کاهش حوادث	کاهش خطاها
افزایش آسایش	کاهش مخارجی که صرف غرامت کارگران می‌شود.
افزایش سطح بهداشت کار	کاهش مخارج تولید

فعالیت گروهی

دربارهٔ شکل‌های زیر در گروه بحث کنید.

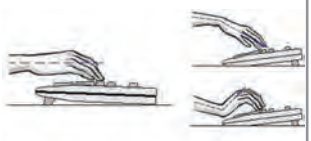	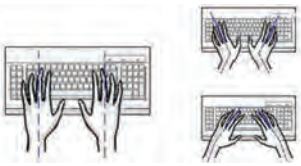	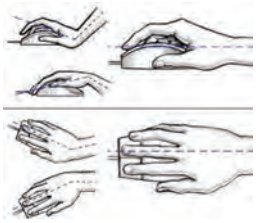

پزشک به عموی دانا توصیه کرد که حتماً میز کار و صندلی خود را تغییر داده و آن را متناسب با ابعاد فیزیکی بدن خود تهیه کند و از مدیریت شرکت بخواهد رنگ اتاق او را عوض کند.

مهم‌ترین مسئله برای پیاده سازی ارگونومی، آموزش و ایجاد آگاهی نسبت به ارگونومی و متقاعدکردن تصمیم‌گیرندگان درخصوص مزایای ارگونومی و نقش آن در ارتقای کیفیت و کارایی و بهره‌وری سیستم، کاهش بیماری‌های ناشی از کار و حفظ سلامت افراد است.

کنجکاوی

فرض کنید عموی دانا نتواند میز و صندلی خود را عوض کند. او چگونه باید عمل کند؟

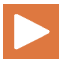

فیلم

پویانمایی «ارگونومی»

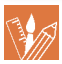

فعالیت کلاسی

با توجه به فیلم، آیا تجهیزات مورد استفاده شما براساس اصول ارگونومی طراحی شده است؟

اگر شما مجبور هستید ساعات زیادی را پشت میز کار و در حال استفاده از رایانه بگذرانید، احتمال اینکه در پایان روز در ناحیه پشت و گردن احساس گرفتگی یا درد داشته باشید زیاد خواهد بود. در واقع نشستن در مقابل رایانه تبدیل به شیوه‌ای از زندگی امروز شده است. با اینکه فناوری رایانه بازدهی و توانایی ادارات را تا حد فراوانی افزایش داده است، اما کار با آن نیز عوارضی در گردن، پشت و شانه‌های کاربران ایجاد می‌کند. در صورت نبودن شرایط و تجهیزات ارگونومیک باید از روش‌های زیر برای رفع مشکل خود استفاده کرد.

چند هشدار

به یاد داشته باشید که بیشتر دردهای ناحیه گردن و پشت که هنگام کار با رایانه عارض می‌شوند، به دلیل قرارگیری نادرست بدن روی صندلی و پشت میز است. هنگام کار، پشت خود را تا حد امکان صاف نگه دارید. مدام صاف نشستن را به خود یادآوری کنید. حتی می‌توانید یک یادداشت روی صفحه نمایشگر رایانه خود نصب و هر بار با دیدن آن طرز نشستن خود را تنظیم کنید. در طی زمان بالاخره به صاف نشستن عادت خواهید کرد.

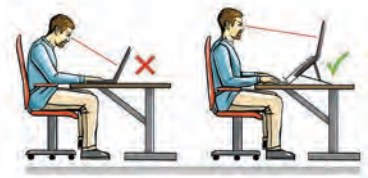

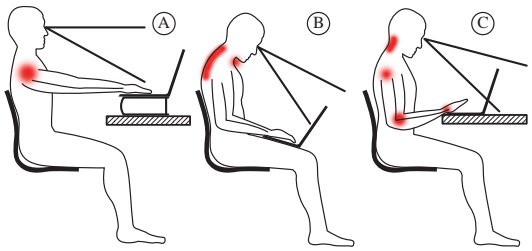

هنگامی که بدن بیش از حد به جلو خم شده باشد، شانه و عضلات گردن قادر به نگه داشتن وزن سر نیستند. بنابراین نباید بیش از اندازه به جلو خم شد. خصوصاً بایداز قراردادن رایانه‌های قابل حمل بر روی پا اجتناب کرد.

خستگی و خشکی چشم، سوزش، ریزش اشک و تاری دید از جمله مشکلات چشمی است که هنگام کار با رایانه ممکن است ایجاد شود. یکی از مهم‌ترین دلایل این مشکلات کاهش میزان پلک زدن است. سعی کنید به‌طور ارادی پلک بزنید. این کار سبب می‌شود سطح چشم شما با اشک آغشته شده و خشک نشود. مرکز صفحه نمایش باید حدود ۱۰ تا ۲۰ سانتی‌متر پایین‌تر از چشمان شما باشد. این وضعیت باعث می‌شود پلک‌ها پایین‌تر قرار گیرند و سطح کمتری از چشم در معرض هوا باشد. صفحه نمایش خود را طوری قرار دهید که نور پنجره یا روشنایی اتاق به آن نتابد. به چشمان خود استراحت دهید. سعی کنید هر ۵ تا ۱۰ دقیقه چشم خود را از صفحه نمایش برداشته و به مدت ۵ تا ۱۰ ثانیه به نقطه‌ای دور نگاه کنید. این کار سبب استراحت عضلات چشم می‌شود. همچنین به شما وقت می‌دهد تا پلک بزنید و سطح چشم شما مرطوب شود.

زنگ حرکت

از حرکات کششی زیر برای تقویت عضلات خود استفاده کنید. در گروه‌های کوچک در کلاس تقسیم شوید و مطابق پوستر فعالیت‌ها را انجام دهید.

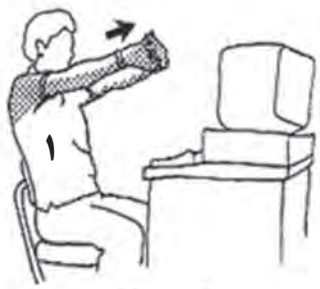

۲۰ـ۱۰ ثانیه (دوبار)

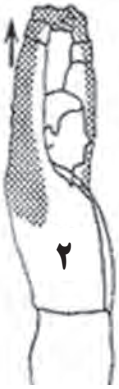

۱۵ـ ۱۰ ثانیه

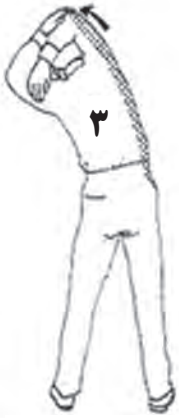

۱۰ـ۸ ثانیه هر طرف

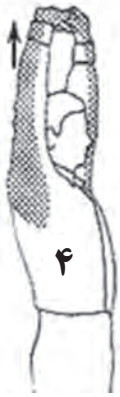

۲۰ـ۱۵ ثانیه

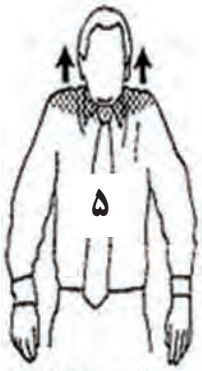

۵ـ۳ ثانیه (سه بار)

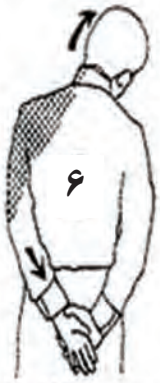

۱۲ـ۱۰ ثانیه هر بازو

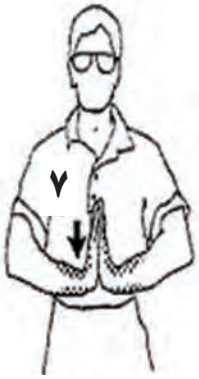

۱۰ ثانیه

۷

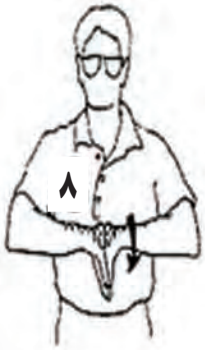

۱۰ ثانیه

فعالیت‌منزل

یک روزنامه دیواری در مورد ارگونومی با توجه به شغل والدین خود تهیه کنید.

جدول ارزشیابی پایانی

عنوان پودمان	تکالیف عملکردی (واحد یادگیری)	استاندارد عملکرد	نتایج مورد انتظار	شاخص تحقیق	نمره
پودمان پنجم (فناوری‌های نوین)	۱ـ تحلیل رشته و فناوری‌های نوین	تحلیل فاوا و مسیر توسعه حرفه‌ای در رشته تحصیلی	بالاتر ازحد انتظار	ـ ارائه طرح جدید در به‌کارگیری یا تغییر شکل فناوری نوین در خدمت رشته برای رفع نیاز فردی و اجتماعی ـ به‌کارگیری رایانش ابری برای حل یکی از نیازهای زندگی ـ مقایسه شغل‌های مرتبط با گروه شغلی براساس ویژگی‌های فردی و منطقه‌ای ـ اعمال تغییرات در محیط کار برای حفظ ارگونومی و سلامت انسان ـ تحلیل ساختار توسعه صلاحیت حرفه‌ای و گروه شغلی براساس وظایف محوله، مهارت‌های عمومی و تخصصی (شایستگی فنی و غیرفنی)، محیط کاری و ساعت کار	۳
	۲ـ تحلیل مسیر شغلی رشته		درحد انتظار	ـ تحلیل نقاط قوت و ضعف فناوری‌های نوین مرتبط با رشته ـ مقایسه حرفه و شغل ـ مقایسه مشاغل گروه شغلی برمبنای وظایف و جغرافیا ـ تحلیل بیماری‌های شغلی ناشی از کار با رایانه و رعایت اصول ارگونومی در هنگام استفاده از رایانه	۲
			پایین‌تر از حد انتظار	ـ کاربرد فناوری‌های نوین مرتبط با رشته ـ ضرورت وجود فاوا و نیاز کشور ـ تحلیل ضرورت وجود گروه شغلی تکنسین شبکه و سیستم‌های رایانه‌ای ـ ضرورت وجود رشته شبکه و نرم‌افزار رایانه در هنرستان ـ بیان تعاریف و مفاهیم ارگونومی ـ استفاده از ارگونومی و ارزیابی دلیل استفاده از آن	۱
نمره مستمر از ۵					
نمره واحد یادگیری از ۳					
نمره واحد یادگیری از ۲۰					

منابع

۱ـ دفتر تألیف کتاب‌های درسی فنی وحرفه‌ای و کاردانش (۱۳۹۶)، برنامه درسی درس دانش‌فنی پایه رشته شبکه و نرم‌افزار رایانه.

۲ـ پاکدل بناب، سهراب و رجب‌زاده قطری، علی و دیگران. (۱۳۹۶). کاربرد فناوری‌های نوین کد ۲۱۱۱۳۶. تهران: چاپ و نشر کتاب‌های درسی ایران.

۳ـ کریمی، محمود و جلیلی، محمد اسماعیل و دیگران. (۱۳۹۶). کارگاه نوآوری و کارآفرینی کد ۲۱۱۱۳۸. تهران: چاپ و نشر کتاب‌های درسی ایران.

۴ـ بردبار، جمشید و داوودی، فرشته و دیگران. (۱۳۹۴). مبانی دیجیتال کد ۴۸۹/۸. تهران: چاپ و نشر کتاب‌های درسی ایران.

۵ـ موحدی صفت،محمدرضا و یمقانی، محمدرضا. (۱۳۹۲). مبانی رایانه کد ۳۵۸/۴۵. تهران: چاپ و نشر کتاب‌های درسی ایران.

۶ـ تولایی، روح‌الله. (۱۳۹۴). فنون تجزیه و تحلیل سیستم‌ها و روش‌ها. تهران: دانشگاه شهید بهشتی.

۷ـ شاپوری، فردین. (۱۳۹۴). مهندسی نرم‌افزار ۱. قزوین: دانشگاه آزاد اسلامی قزوین.

۸ـ حق‌جو، مصطفی. (۱۳۹۲). بانک اطلاعات علمی و کاربردی. چاپ پانزدهم ـ تهران: انتشارات دانشگاه علم و صنعت ایران.

۹ـ اردشیر، محمد. (۱۳۹۱). منطق ریاضی. تهران: هرمس.

۱۰ـ زاهدی، شمس‌السادات. (۱۳۹۰). تجزیه و تحلیل و طراحی سیستم‌ها. تهران: دانشگاه علامه طباطبایی.

۱۱ـ خطیری، بهنوش. (۱۳۸۸). کتاب چندمنظوره و چند کاربردی تجزیه و تحلیل سیستم‌ها و روش‌ها ـ چاپ اول ـ تهران: انتشارات راه.

۱۲ـ موعودی، محمد امین (۱۳۸۴). ارگونومی در عمل. تهران: نشر مرکز.

۱۳ـ نصری، غلامحسین. (۱۳۷۴). مدارهای منطقی و دیجیتالی. تهران: انتشارات دانشگاه خواجه نصیرالدین طوسی.

۱۴ـ مانو، موریس. (۱۹۲۷). طراحی دیجیتال (مدار منطقی). ترجمه: قدرت سپید نام (۱۳۹۶). مشهد: انتشارات خراسان.

۱۵ـ کای، مکس. (۲۰۱۲). برنامه آموزشی دکتر ربات. ترجمه: شرکت هوشمند افزار (۱۳۹۲). تهران: هوشمند افزار.

۱۶ـ پارکر، استیو. (۲۰۱۰). روبات‌ها. ترجمه: عمیق مجید (۱۳۹۰). تهران: دانش پژوه.

۱۷ـ تنن باوم، اندرواس. (۲۰۱۱). شبکه‌های کامپیوتر. ترجمه: حسین پدرام (۱۳۸۹)، تهران: مؤسسه علمی فرهنگی نصر.

۱۸ـ پولیا، جورج. (۱۹۴۴). چگونه مسئله حل کنیم. ترجمه: احمد آرام (۱۳۸۵). تهران: شرکت انتشارات کیهان.

19_ Coulthard, Glen. (2013).Computing Now1st Edition. US: McGraw _ Hill.
20_ Mell, Peter and Grance, Timothy. (2009). The NIST Definition of Cloud Computing. National Institute of Standards and Technology, Information Technology Laboratory. Version 15.
21_ Pressman, Roger S. (2009). Software Engineering: A Practitioner's Approach. 7th edition. McGraw-Hill.
22_ Isaksen, Scott G. (1998). A Review of Brainstorming Research: Six Critical Issues for Inquiry. New York. Creative Problem Solving Group - Buffalo.
23_ Cook, Nigle P. (1997). Introductory Digital Electronics. New Jersey: Prentice Hall.
24_ Knuth, Donald Ervin. (1938). The Art Of Computer Programming. US: Digital Edition.
25_ Cloud Computing.
26_ Sauerwalt, Rob. Benefits of Cloud Computing.

هنر آموزان محترم، هنرجویان عزیز و اولیای آنان می توانند نظرهای اصلاحی خود را دربارهٔ مطالب این کتاب از طریق نامه به نشانی تهران - صندوق پستی ۴۸۷۴ / ۱۵۸۷۵ - گروه درسی مربوط و یا پیام نگار tvoccd@roshd.ir ارسال نمایند.

وب گاه: tvoccd.oerp.ir

دفتر تألیف کتاب های درسی فنی و حرفه ای و کار دانش